oman-edu.com - موقع عُمان التعليمية

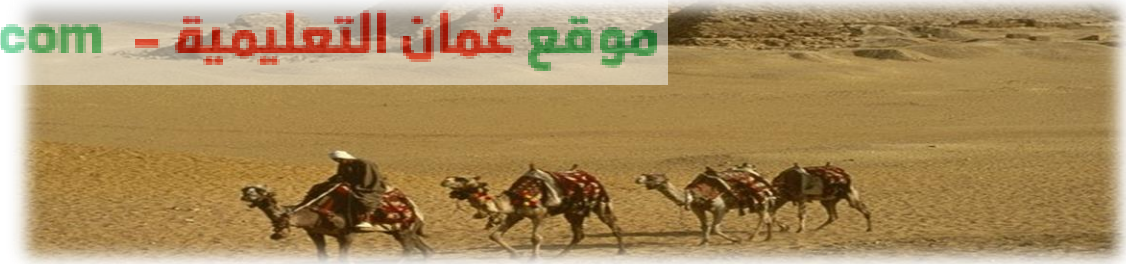

إنجازات الأوائل.. طريق المستقبل

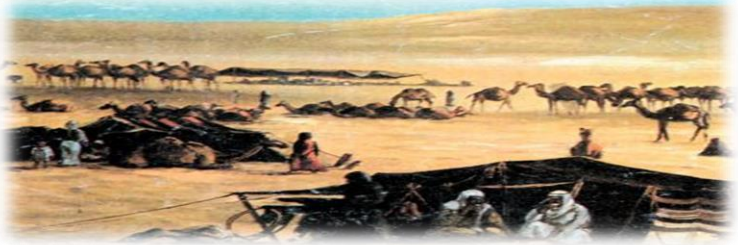

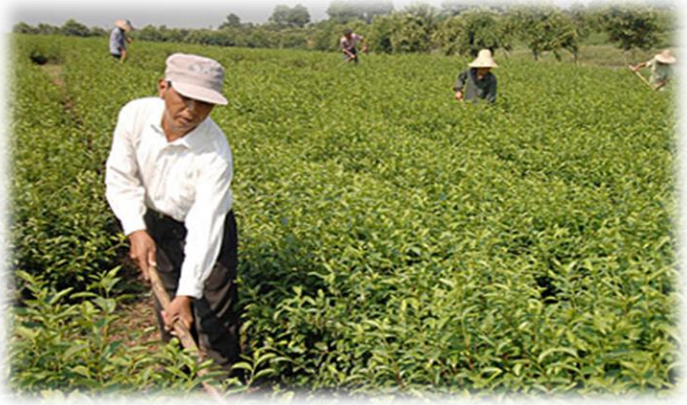

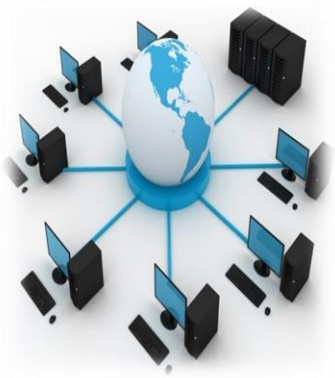

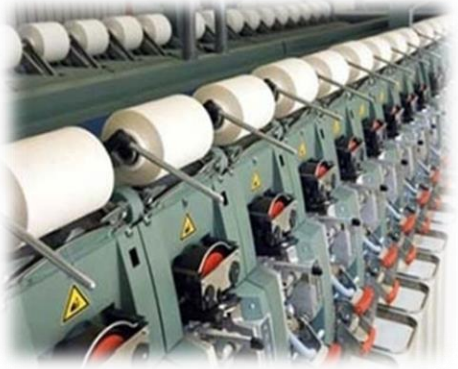

إعداد الأستاذة: سلوى الدهمانية

مدرسة أمامة بنت الحارث(9- 12)

oman-edu.com - موقع عُمان التعليمية

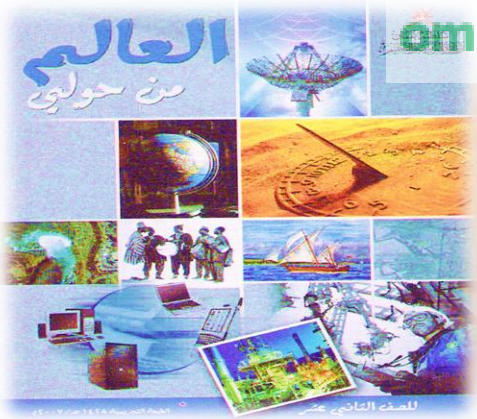

باستخدام الكتاب المدرسي ص 13 قراءة فقرة (اقرأ وفكر)ومناقشة ما تم قراءته

اقرأ .. وفكّر:

« كثيرة هي الأحلام التي تراود البشر .. وكثيرة هي إنجازات الحضارة التي انبثقت عن تلك الأحلام .. إلا أن الغريب والعجيب منها ما زال يقف على أعتاب الممكن ، وقد كان من قبل مستحيلاً ، وكل ما يبحث عنه الإنسان في اختراعاته ومكتشفاته ينتهي عند إجابة واحدة هي : المزيد من التقدم فالمزيد من الرفاهية » .

لينا كيلاني ، نشرة الباحث ، جامعة السلطان قابوس ، ع٢٨ ، مارس٢٠٠٧م ،ص٨

- **ما الفكرة الرئيسة للنص السابق ؟**
- **إلى أي مدى تتفق مع الكاتبة في رأيها حول ربط أحلام البشر وتطلعاتهم بإنجازات الحضارة ؟**

oman-edu.com - موقع عُمان التعليمية

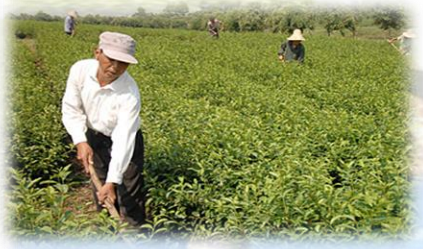

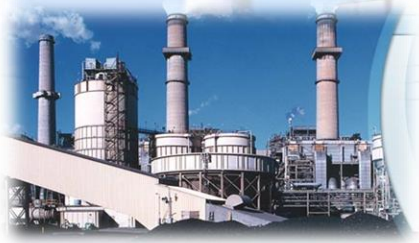

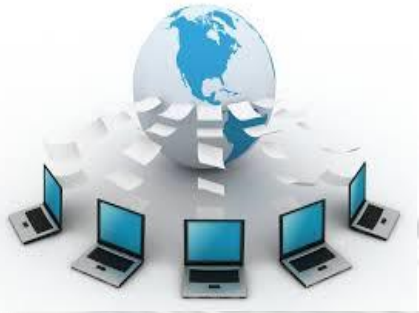

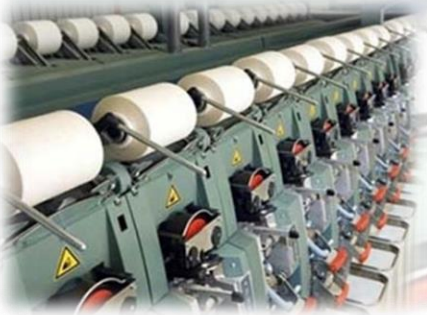

الإنسانية تشهد تقدم في جميع مجالات الحياة

الســــــــــــــبب

تراكم الإنجازات الحضارية

وصل الإنسان لهذه الإنجازات عن طريق

- أفكار عقله
- قوة الجسد

oman-edu.com - موقع عُمان التعليمية

عـــــــرفي الحضـــــارة ؟

ثمرة كل جهد يقوم به الإنسان لتحسين ظروف حياته المادية والمعنوية سواء بقصد أو بغير قصد وتشمل جانبين الجانب المادي أو التقني للحضارة والجانب المعنوي لها .

مثال على اكتشافات الإنسان بدون قصد : قصة اكتشاف الحرير

oman-edu.com - موقع عُمان التعليمية

سمات تختص بها كل حضارة

تنسب إلى مواقع معينة

تهتم كل حضارة بناحية حضارية دون أخرى

سمات تشترك فيها كل الحضارات

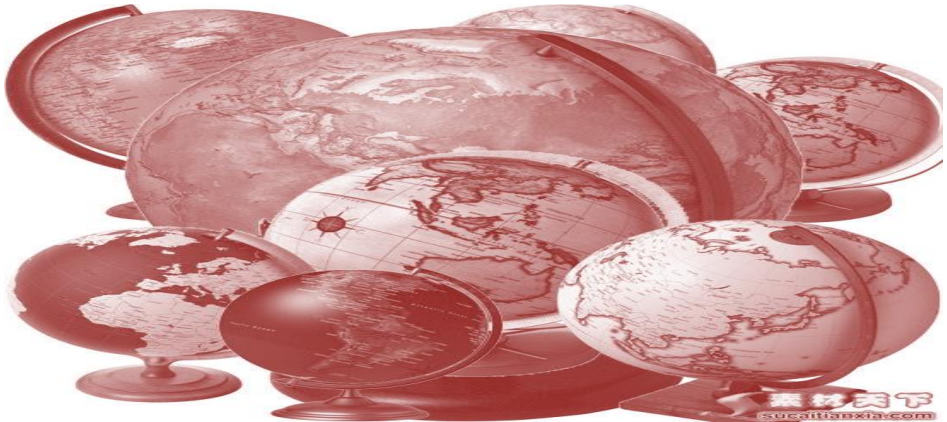

الحضارة جهد إنساني مشترك يتكافل الإنسان في بنائه مع أخيه الإنسان

تظهر الصفة الاجتماعية التعاونية التي تربط الإنسان بأخيه الإنسان مهما اختلف اللون وتميز العرق وبعدت المسافات

oman-edu.com - موقع عُمان التعليمية

الخلاصـــــة

الحضارات العالمية للإنسان نتيجة جهد الإنسان وفي خدمة الإنسان

oman-edu.com - موقع عُمان التعليمية

تتبعي من خلال الصور التي أمامك مراحل تطور حياة الإنسان من حيث نمط الحياة:

التنقل والترحال

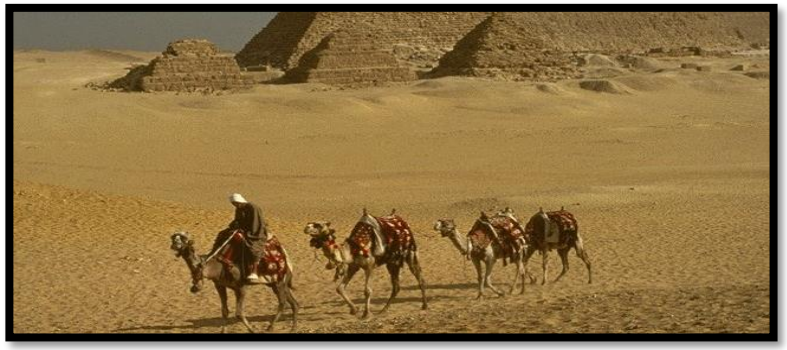

الاستـــقرار

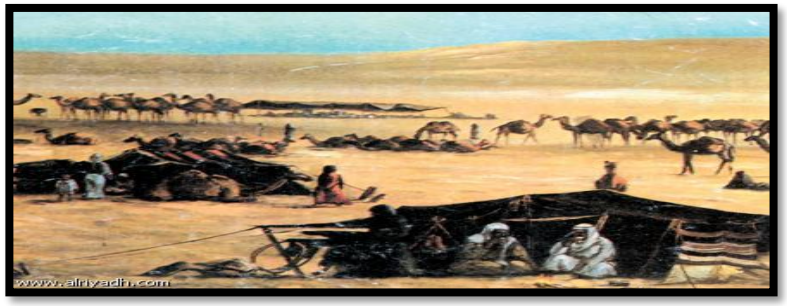

التـــمـدن

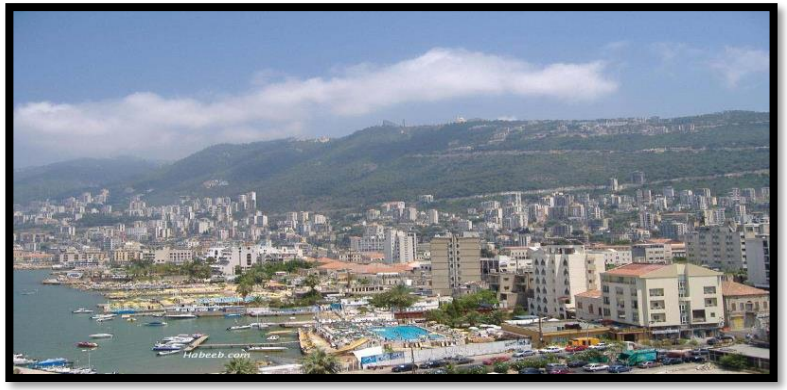

oman-edu.com - موقع عُمان التعليمية

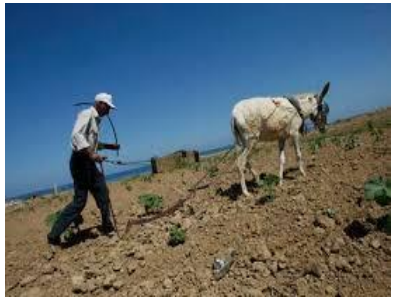

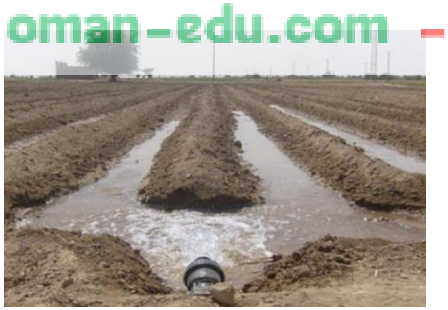

مرحلة الاستقرار

متى بدأ الإنسان بالاستقرار ؟

منذ عصور ما قبل التاريخ

صفي بداية استقرار الإنسان؟

في مستوطنات بسيطة تعبر عن رغبته في إقامة تجمعات سكانية

أعطي رأي المؤرخين في هذه المرحلة؟

نقطة تحول في تاريخ الإنسانية ونقلة نوعية في حياة البشر

وضحي نتائج الاستقرار؟

اكتشاف الزراعة تربية الحيوانات وظهور الحضارات

موقع عُمان التعليمية - oman-edu.com

حددي على الخريطة أقدم مواقع الحضارات التي استقر فيها الإنسان

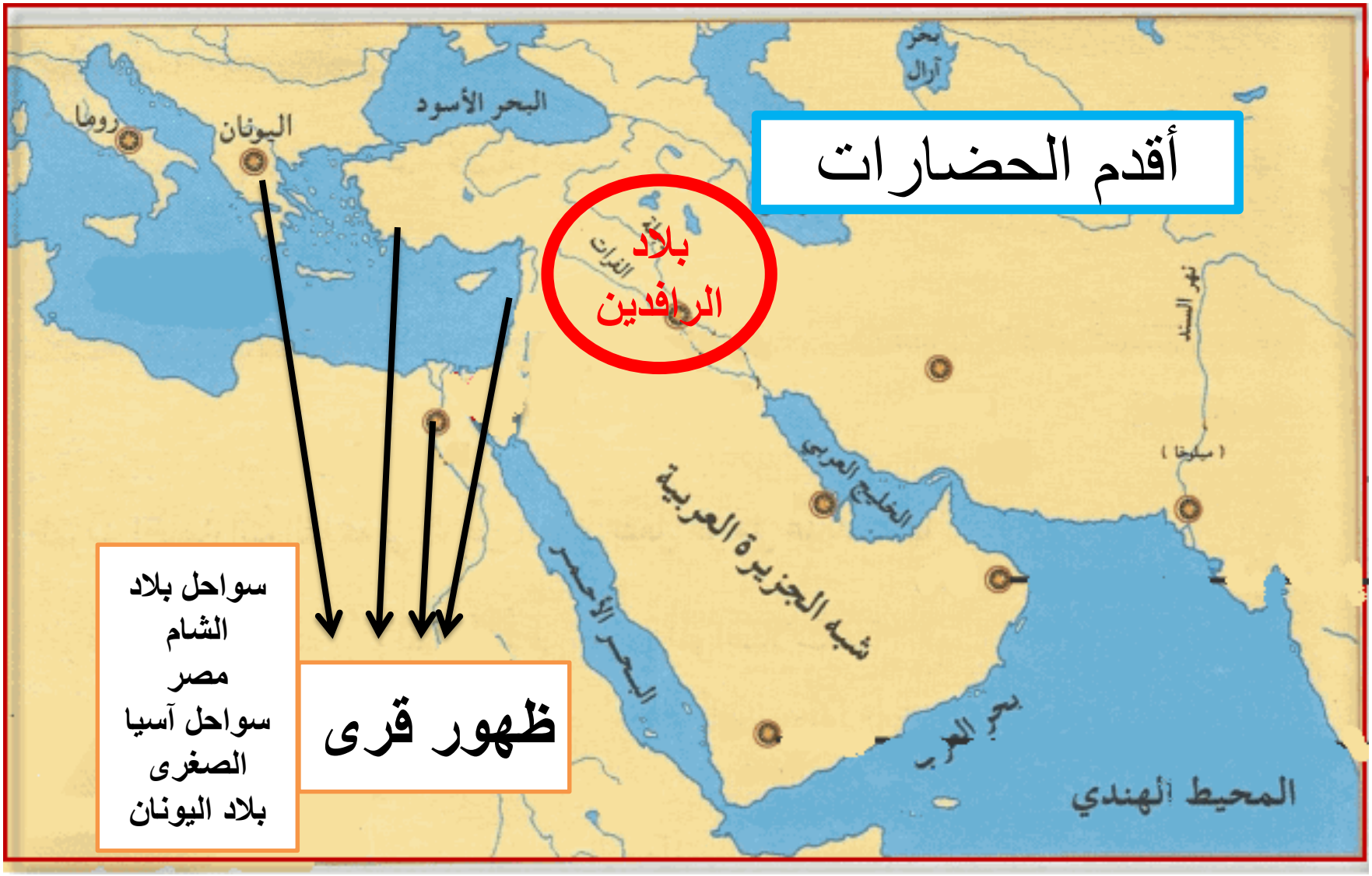

oman-edu.com - موقع عُمان التعليمية

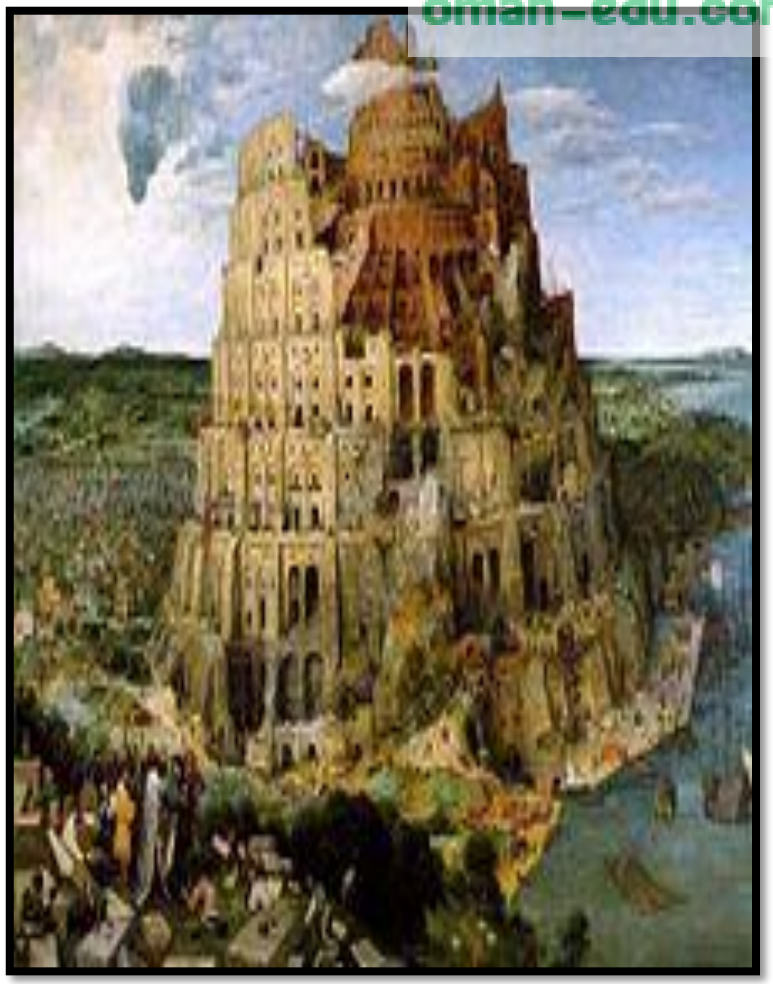

الصورة التي أمامك تمثل رسم تخيلي لأحد معالم حضارة بلاد الرافدين

سمي المعلم الظاهر أمامك؟

بـــــــرج بـــــابـــل

من قام برسمه؟

الفنان بروجـــل

في أي عام رسمها؟

1563 م

موقع عُمان التعليمية - oman-edu.com

أخذت الحضارات المجاورة للشرق الأدنى طريقها إلى حياة الاستقرار فظهرت قرى عديدة، حددي مواقعها ؟

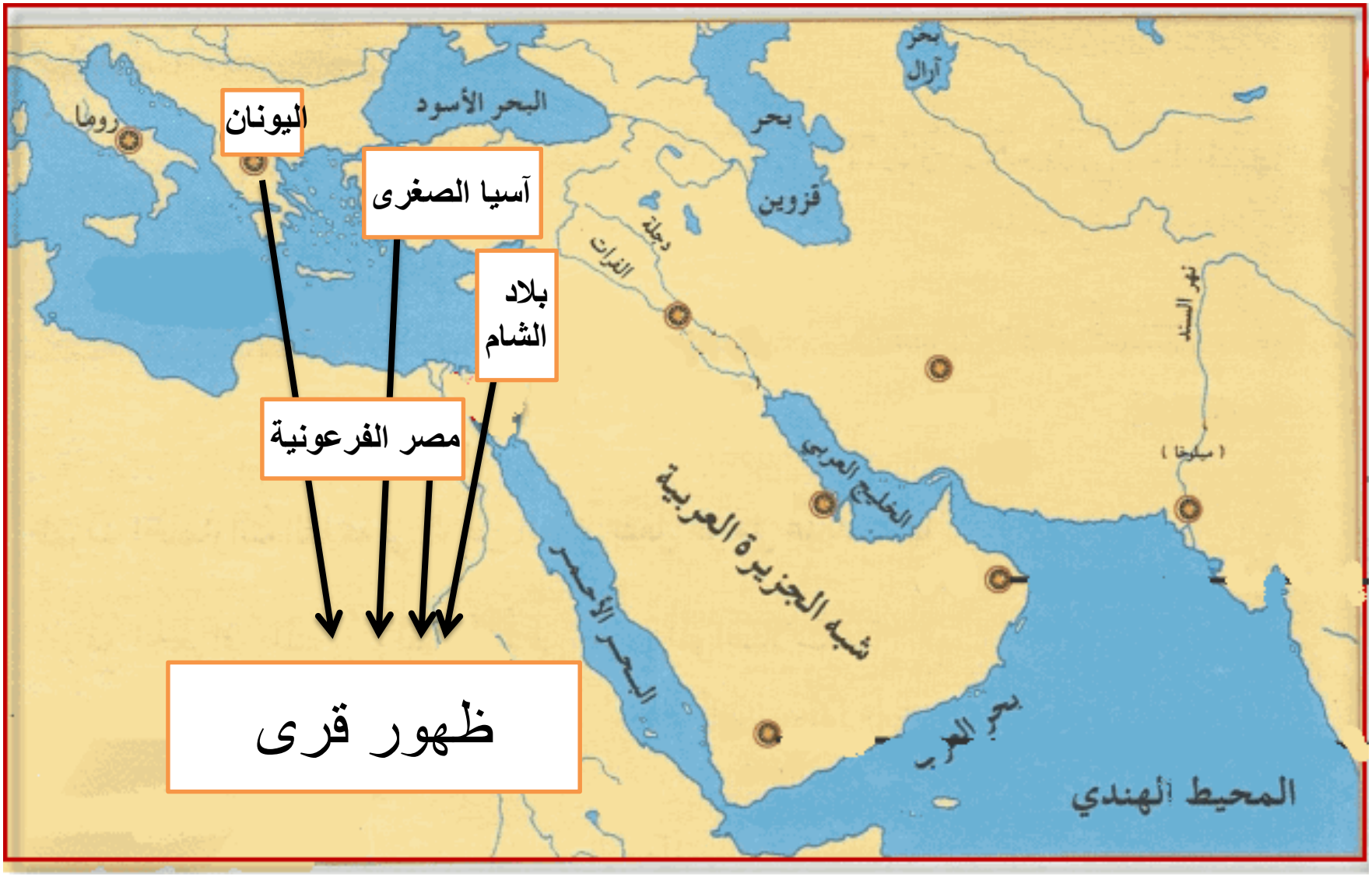

موقع عُمان التعليمية - oman-edu.com

حددي على الخريطة الشرق الأدنى القديم

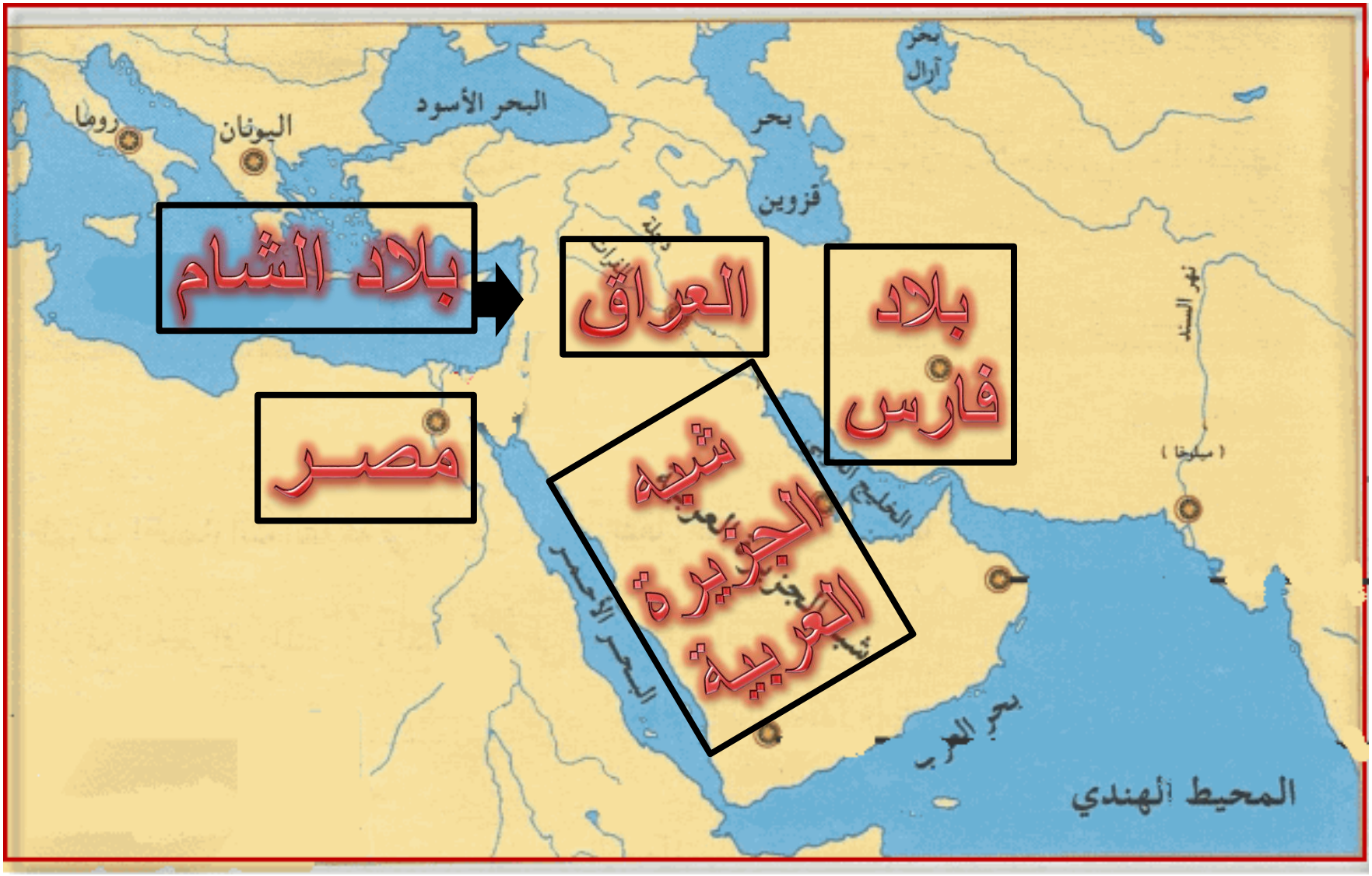

oman-edu.com - موقع عُمان التعليمية

مواقع الاستقرار

منطقة الخليج العربي

استقر الإنسان في أقدم المستوطنات يرجع تاريخها إلى العصور الحجرية (الألف العاشرة قبل الميلاد)

استوطن أهل عمان في مواقع عدة لا تزال آثارها شاهدة على العمران القديم إلى يومنا هذا

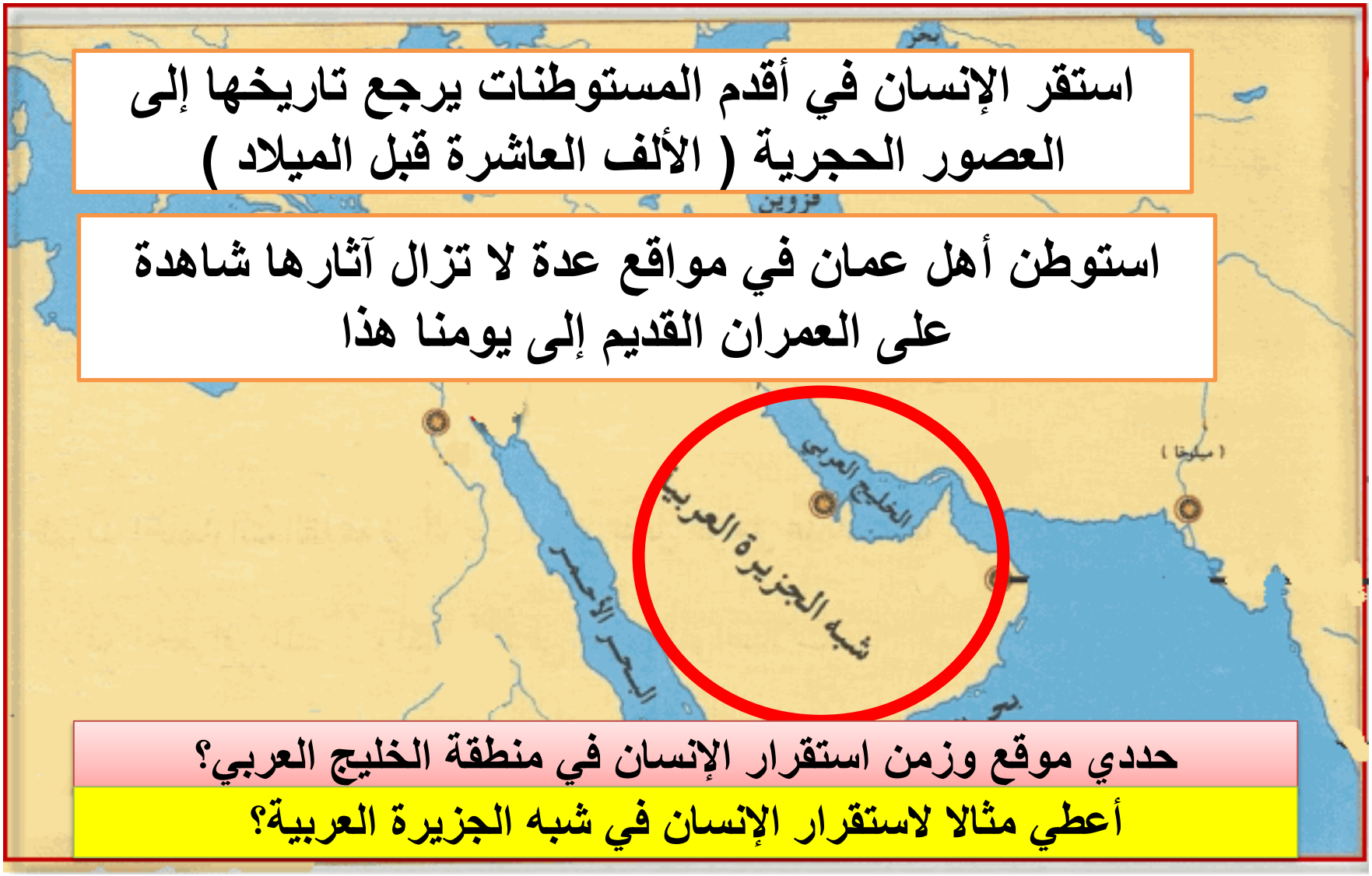

حددي موقع وزمن استقرار الإنسان في منطقة الخليج العربي؟

أعطي مثالا لاستقرار الإنسان في شبه الجزيرة العربية؟

oman-edu.com - موقع عُمان التعليمية

استنتجي دلالات مواقع الاستيطان القديمة في عمان ؟

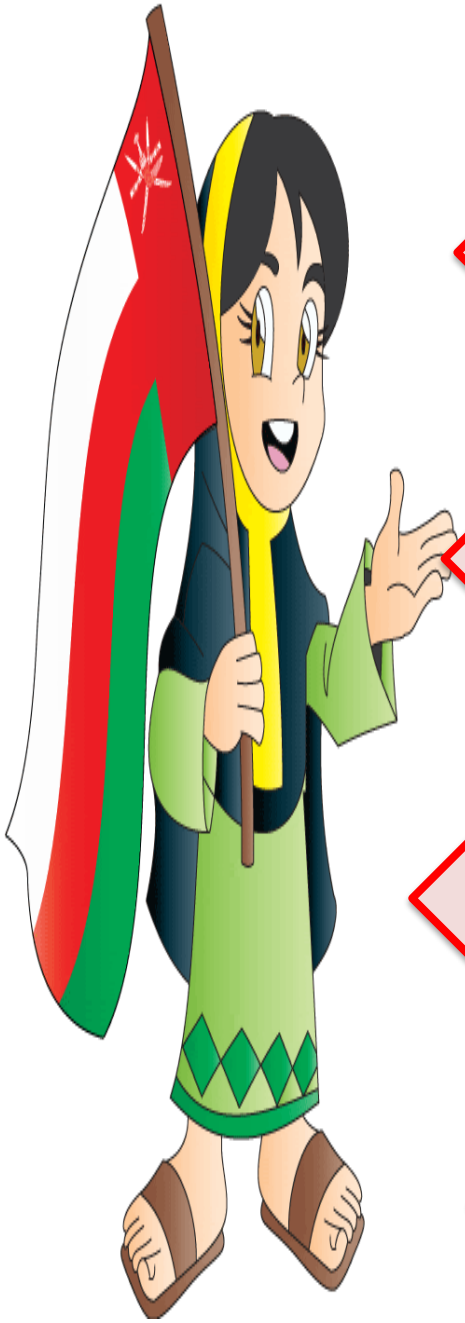

1 – استمرارية الاستقرار في عمان منذ العصور الحجرية .

2- وجود علاقات تجارية وثقافية مع الأقاليم المجاورة (بلاد الرافدين وادي النيل الهند دلمون) كما دلت عليها الآثار المادية

3 –مدى التطور العمراني الذي وصلت إليه المجتمعات الأولى وذلك من خلال تصميم المنازل والأبراج وهيكلة الحياة الاجتماعية

4 – نمو التفكير الديني من خلال بناء المقابر وتهيئة المعابد والاعتناء بتقنية بنائها .

موقع عُمان التعليمية - oman-edu.com

التمدن

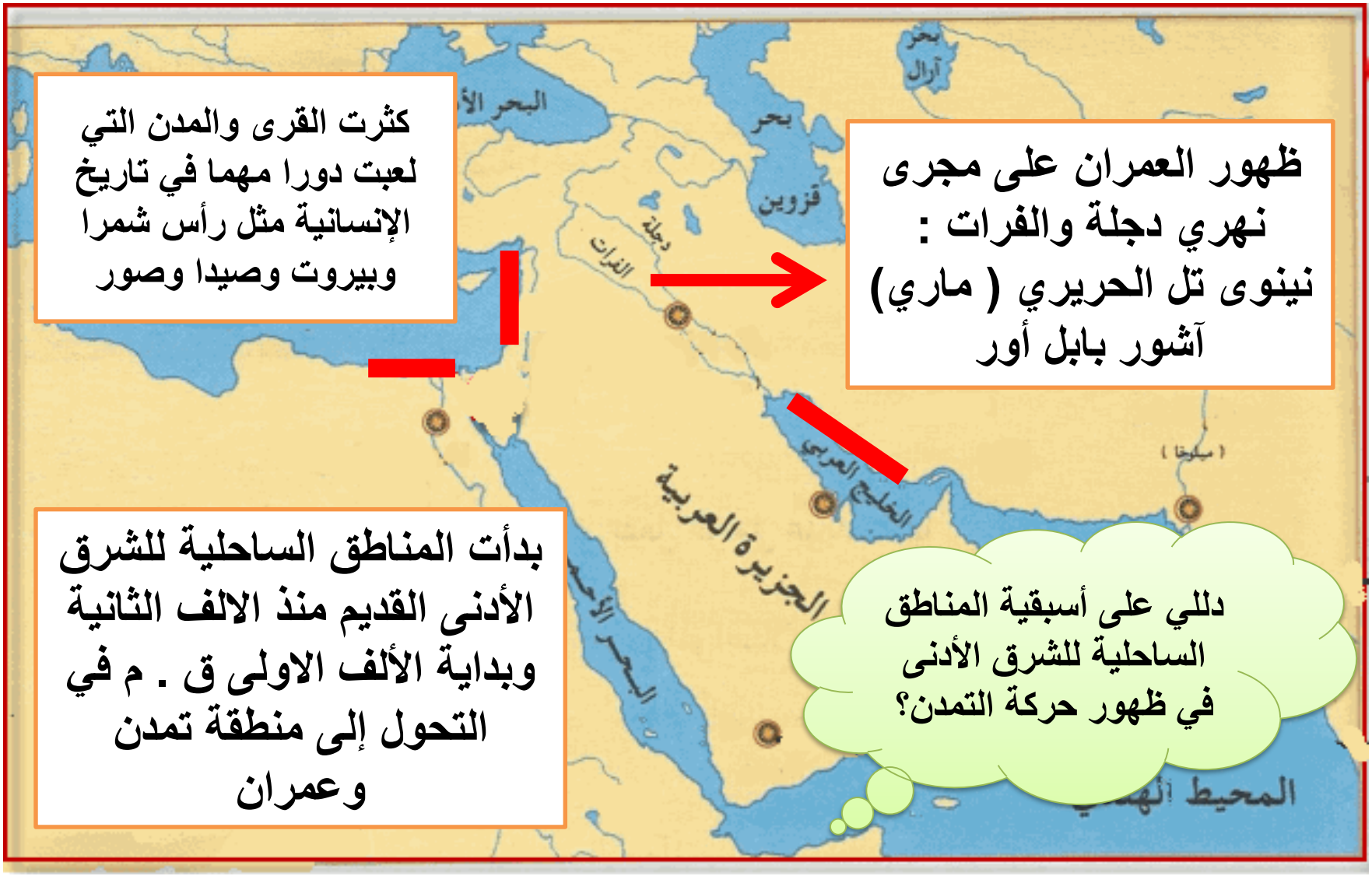

أين بدأ التمدن ؟
ومتى ؟

كثرت القرى والمدن التي لعبت دورا مهما في تاريخ الإنسانية مثل رأس شمرا وبيروت وصيدا وصور

ظهور العمران على مجرى نهري دجلة والفرات : نينوى تل الحريري (ماري) آشور بابل أور

بدأت المناطق الساحلية للشرق الأدنى القديم منذ الالف الثانية وبداية الألف الاولى ق . م في التحول إلى منطقة تمدن وعمران

دللي على أسبقية المناطق الساحلية للشرق الأدنى في ظهور حركة التمدن؟

oman-edu.com - موقع عُمان التعليمية

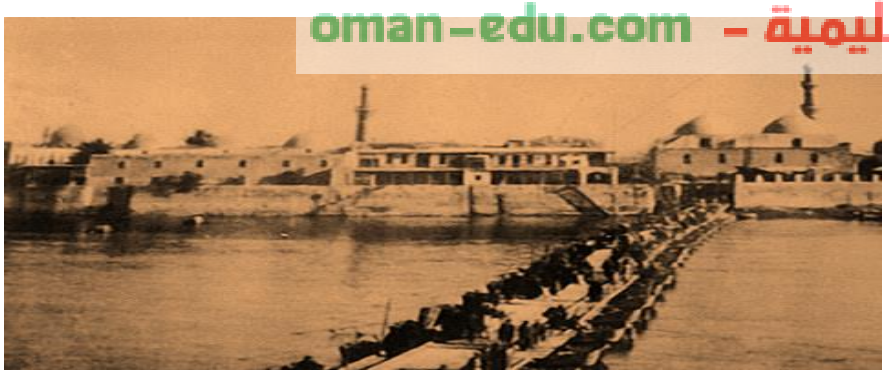

مراحل التمدن

1 – نمو حركة التمدن من حيث ظهور العمران على طول سواحل البحار وعلى ضفاف الأنهار

2 – أخذت حركة الاستيطان طريقها إلى المناطق الداخلية .. فسري ؟؟

بقصد استغلال الأراضي الزراعية

oman-edu.com - موقع عُمان التعليمية

دللي على تمدن الحضارات القديمة ؟

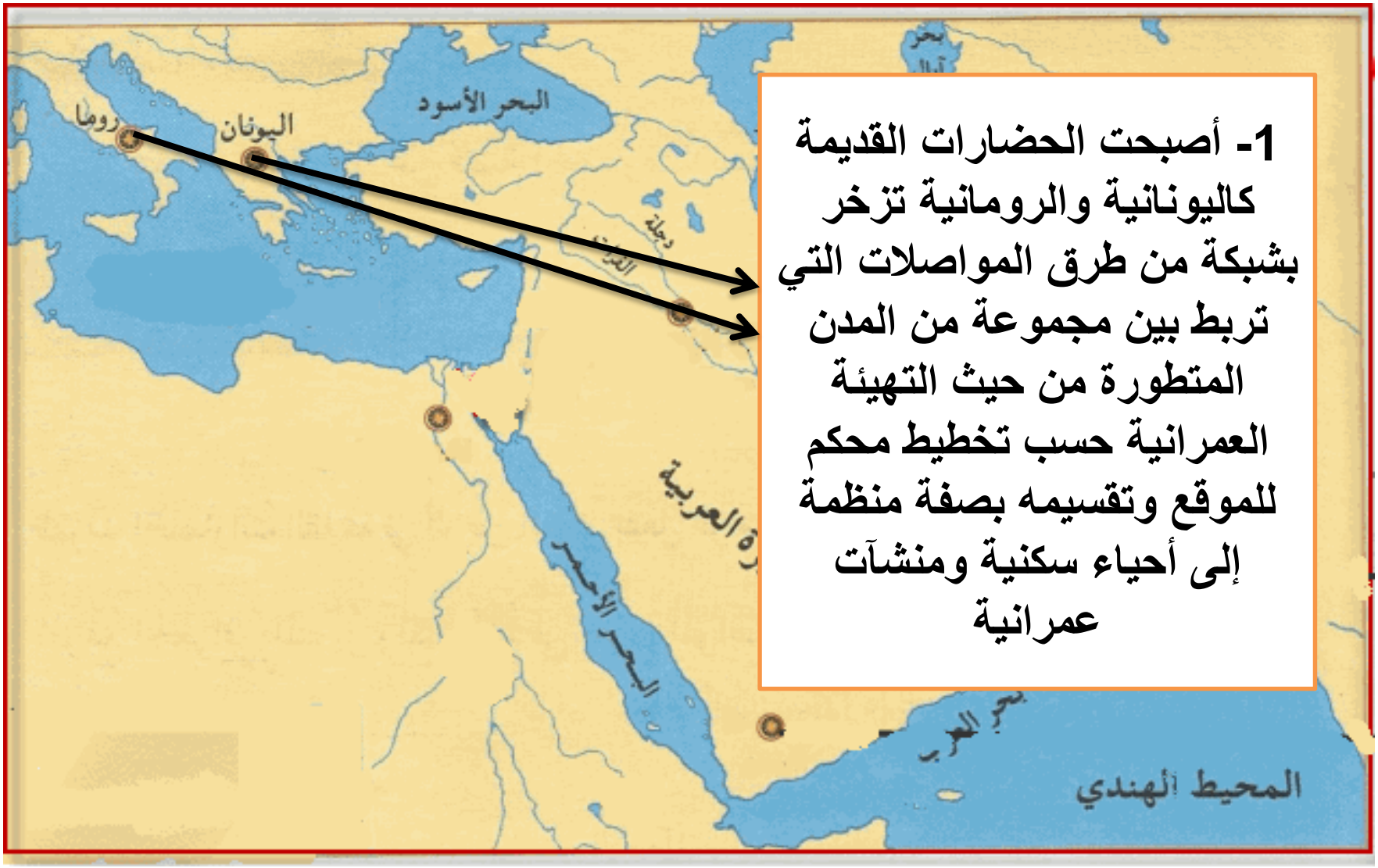

1- أصبحت الحضارات القديمة كاليونانية والرومانية تزخر بشبكة من طرق المواصلات التي تربط بين مجموعة من المدن المتطورة من حيث التهيئة العمرانية حسب تخطيط محكم للموقع وتقسيمه بصفة منظمة إلى أحياء سكنية ومنشآت عمرانية

موقع عُمان التعليمية - oman-edu.com

من خلال الخريطة التي أمامك استخرجي أبرز الحضارات القديمة في العالم ؟

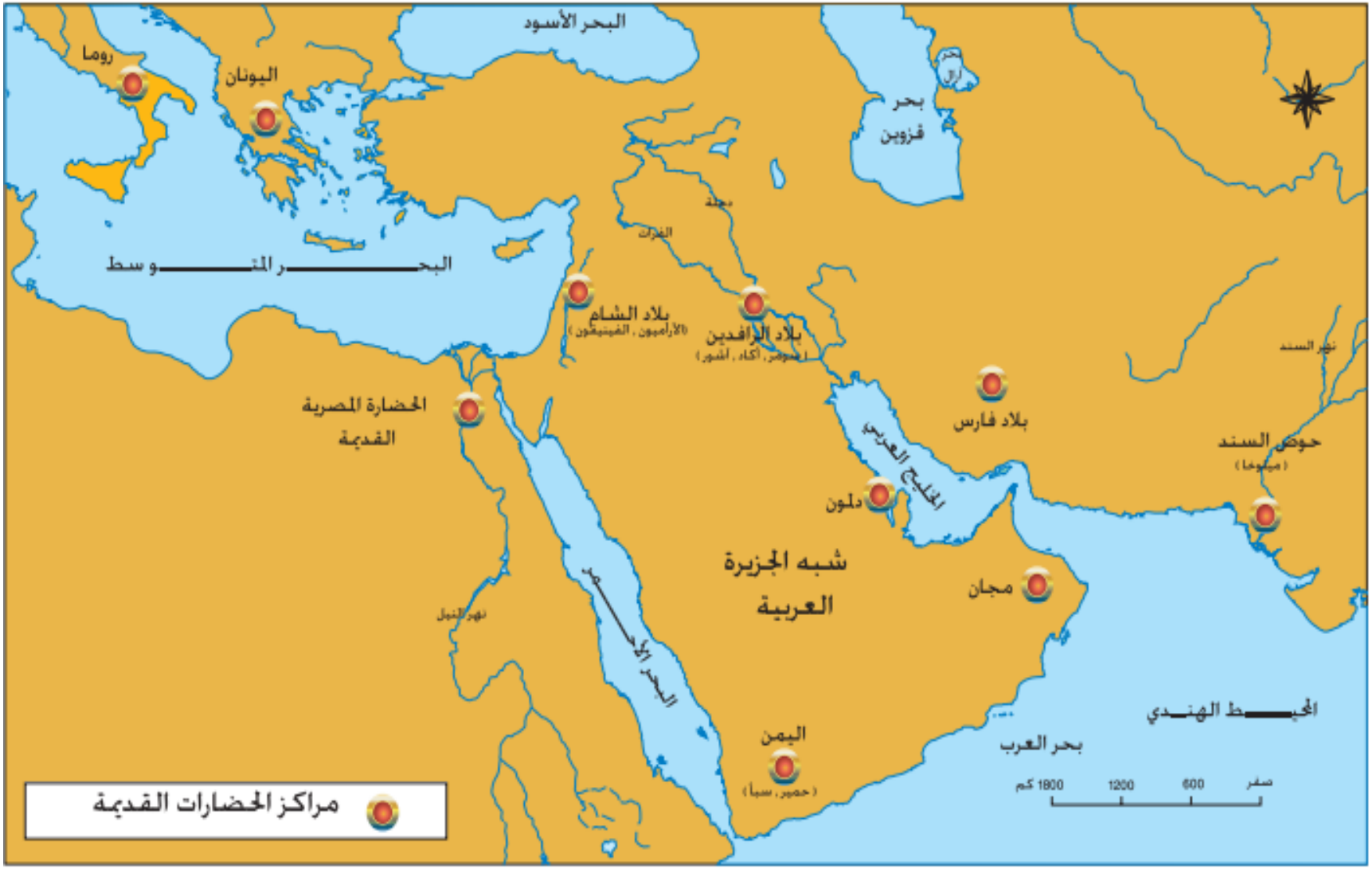

oman-edu.com - موقع عُمان التعليمية

صلي بين اسم الحضارة والموقع الصحيح الذي قامت فيه

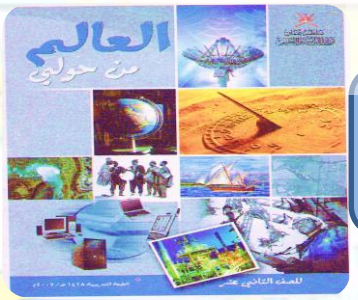

بلاد الشام	حضارة أكاد
	حضارة الأراميون
بلاد الرافدين	
	حضارة ميلوخا
حوض السند	حضارة سومر

oman-edu.com - موقع عُمان التعليمية

حل النشاط (1) ص 15 من الكتاب المدرسي

1 - برأيك لماذا يعد الاستقرار أساسا للحضارة ؟

ساعد الاستقرار على العمل بالزراعة و السيطرة على الفيضان واخترع الكتابة ، مما ساعد على ظهور الحضارات

2 - لم تكن عمان بمعزل عن تطور المظاهر الحضارية في العصور الحجرية .اعط أمثلة دقيقة تبرز استيطان الانسان في عمان في تلك الحقبة ؟

اسم المستوطنة	أبرز المكتشفات الأثرية
الوطيـــــة (محافظة مسقط)	أدوات حجرية وقطع من الفخار، مواقد للنار ، أدوات صوانية حادة ومسننه، نقوش صخرية
خورروري (محافظة ظفـــار)	خمسة ألواح حجرية، معبد، عملات، أواني فخارية.
غـــــنيم (محافظة الوسطى)	أدوات ومكاشط حجرية،
رأس الحمراء (محافظة مسقط)	خواتم وأساور صدفية وعقود، مقابر.

3 - للمياه دور في استقرار الانسان ونشأة القرى والمدن .وضح هذه الفكرة بالاستناد إلى ما تعرفه عن مستوطنات الشرق الأدنى القديم ؟

- بلاد الرافدين (دجلة والفرات).نينوى ، تل الحريري، آشور ، بابل ، أور...
- الحضارة الفرعونية (وادي النيل).
- سواحل بلاد الشام.(رأس شمرا، بيروت، صيدا، صور، ...
- سواحل أسيا الصغرى.
- بلاد اليونان.

النشاط (١) :

١- برأيك لماذا يعد الاستقرار أساساً للحضارة ؟

٢- لم تكن عمان بمعزل عن تطور المظاهر الحضارية في العصور الحجرية. اعط أمثلة دقيقة تبرز استيطان الإنسان في عمان في تلك الحقبة .

٣- للمياه دور في استقرار الإنسان ونشأة القرى والمدن. وضح هذه الفكرة بالاستناد إلى ما تعرفه عن مستوطنات الشرق الأدنى القديم.

موقع عُمان التعليمية - oman-edu.com

يرتبط صنع الحضارة وقيادتها بعوامل عدة تؤدي إلى قيامها ونموها وازدهارها

عددي مقومات الحضارة البشرية؟

موقع عُمان التعليمية - oman-edu.com

مقومات الحضارة البشرية

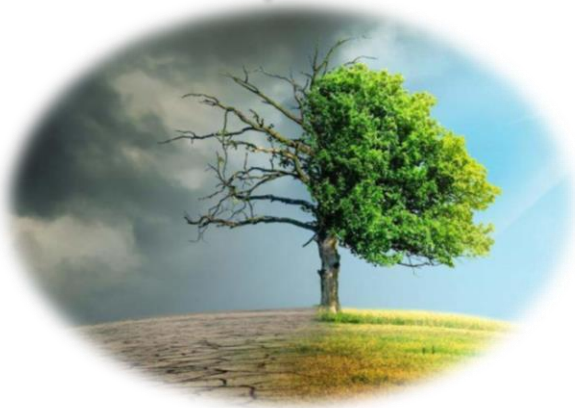

البيـــــئة

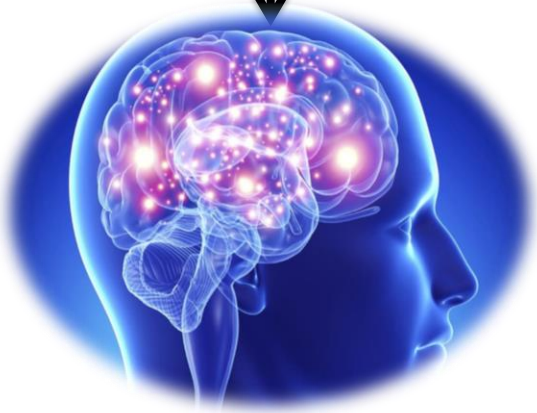

قدرة الإنسان وفكره

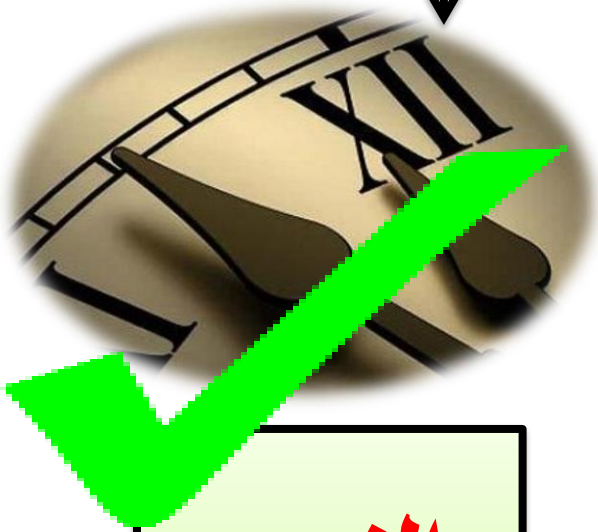

الزمن

أي من هذه العوامل يعد أساسا في قيام الحضارات ؟

oman-edu.com - موقع عُمان التعليمية

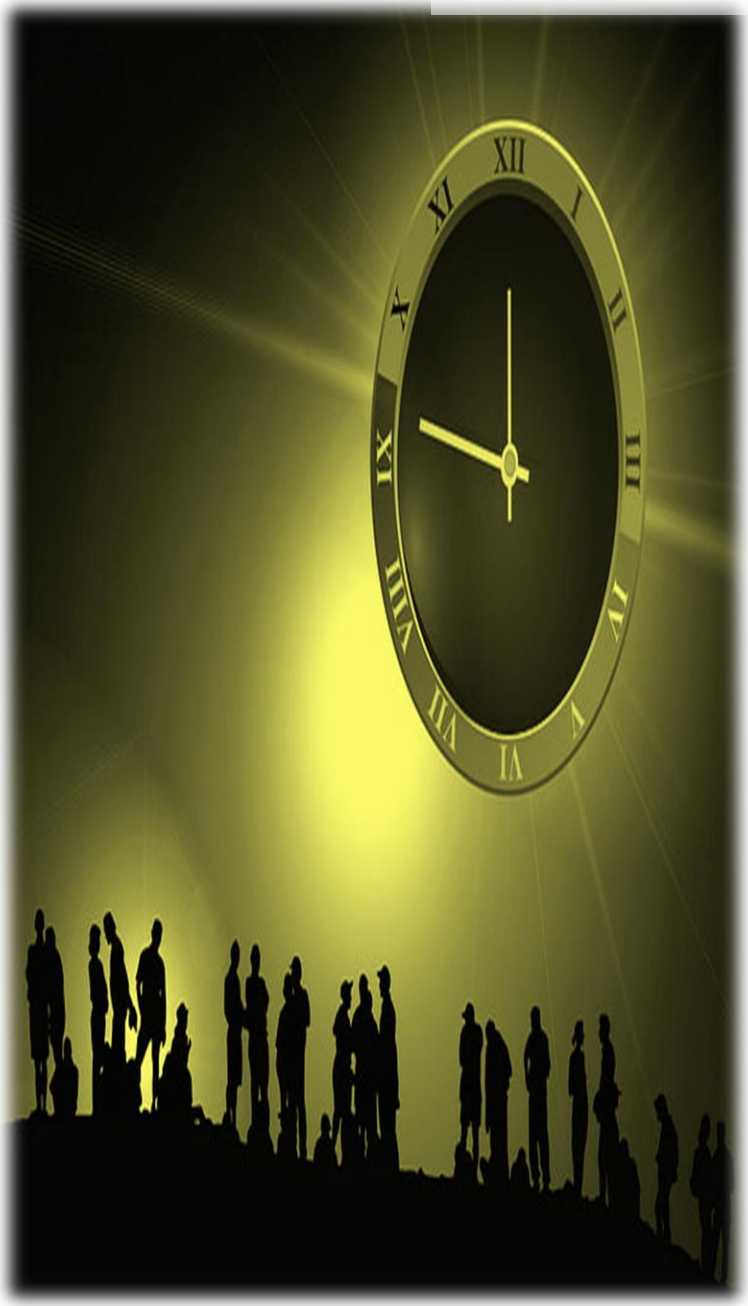

الزمـــــــــن

عللي : يعد عنصر الزمن أساسا في قيام الحضارات ؟

إذ أن ما تتوصل إليه الحضارات من إنجازات واختراعات وإبداعات بمختلف مستوياتها بحاجة إلى فترة من السنين لكي يظهر بشكل واضح على اعتبار تراكمي

oman-edu.com - موقع عُمان التعليمية

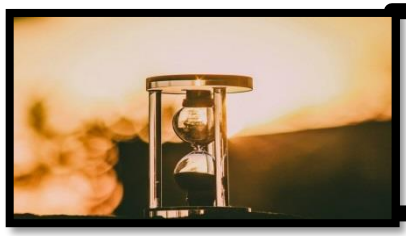

الزمـــــــــن

أعطي مثالا على أن الانجازات تحتاج إلى فترة من الزمن؟

النظام السياسي الروماني مر بثلاث مراحل :

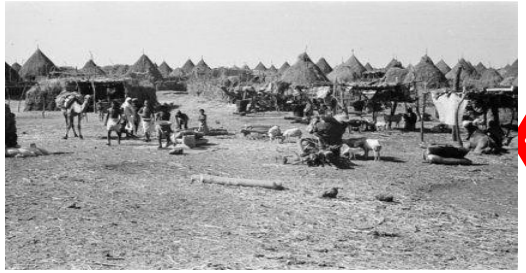

المرحلة الفوضوية حيث الأكواخ المتناثرة

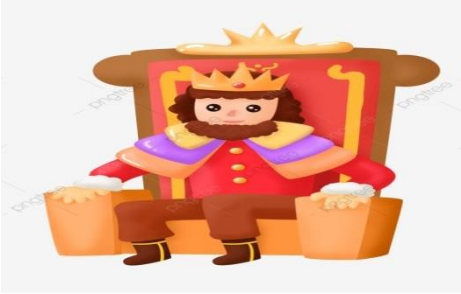

مرحلة النظام الملكي وظهور مؤسساته
(الملك والمجلس الاستشاري ومجلس الشعب)

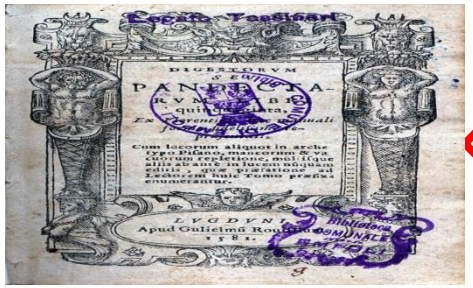

تدوين القانون الروماني في مطلع القرن الخامس ق . م

oman-edu.com - موقع عُمان التعليمية

دللي على ذلك ؟

تعد سلطنة عمان من أوائل الدول العربية التي عرفت في تاريخها الحديث النظام المؤسسي للدولة بمؤسساتها وتنظيماتها الإدارية

ساعدوني في كتابة مراحل النظام المؤسسي في سلطنة عمان

4 إصدار النظام الأساسي للدولة عام 1996 م

3 بلغت النظم والمؤسسات درجة عالية من الرقي والتقدم في عصر النهضة

2 تطورت إلى نظم إدارية وسياسية واجتماعية

1 بدأت بمؤسسات بسيطة

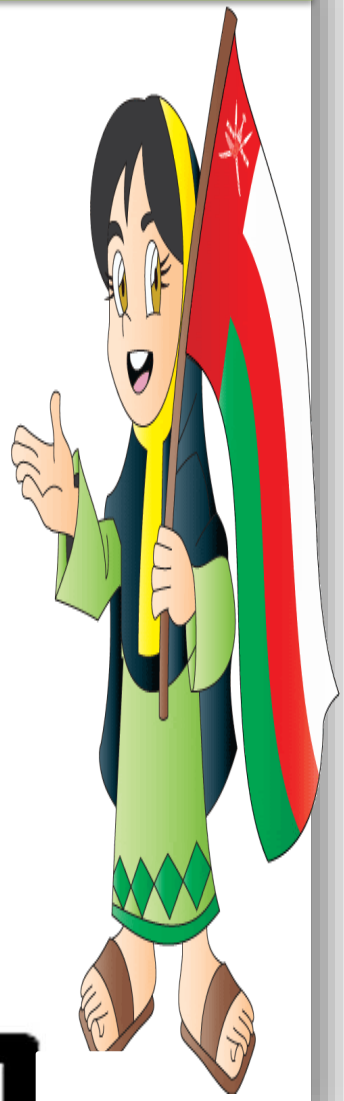

oman-edu.com - موقع عُمان التعليمية

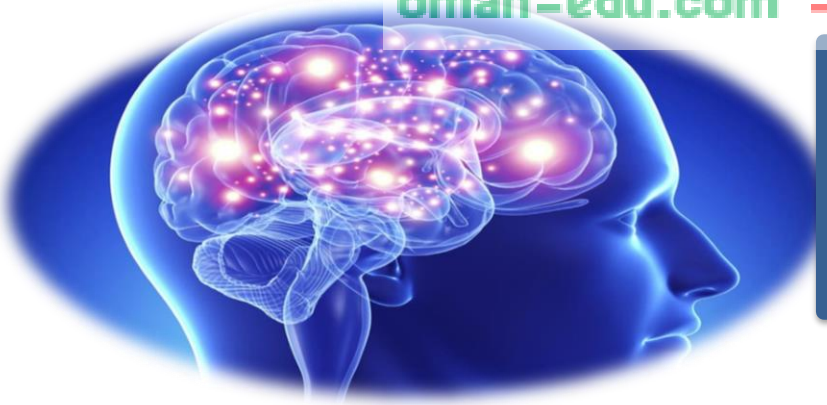

قدرة الإنسان وفكره

من نعم الله على الإنسان والواجب عليه شكرها نعمة العقل ، هل استغل الإنسان هذه النعمة ؟

دللي على ذلك ؟

oman-edu.com – موقع عُمان التعليمية

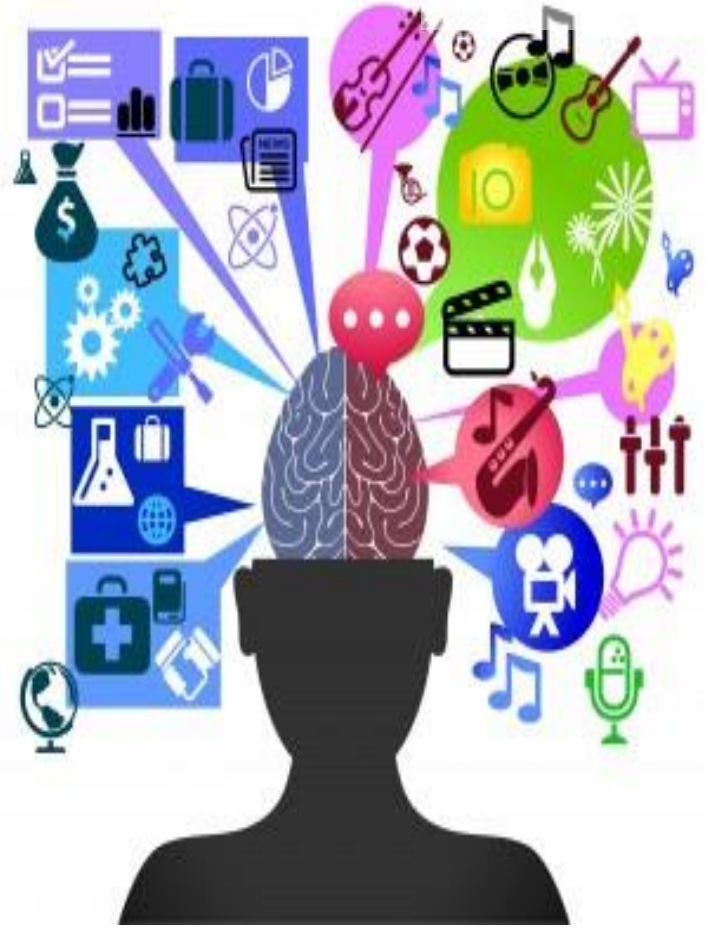

رصد الكثير من الظواهر والأحداث وربطها ببعضها بعضا

قدرته على فهم الأشياء وإدراكها قد بدأت بسيطة ومتواضعة

ازدادت القدرة على فهم الاشياء مع الممارسة والاستعمال ، وضحي النتيجة المترتبة على ذلك ؟

تنشيط الفكر والوصول إلى مرحلة الإبداع

oman-edu.com - موقع عُمان التعليمية

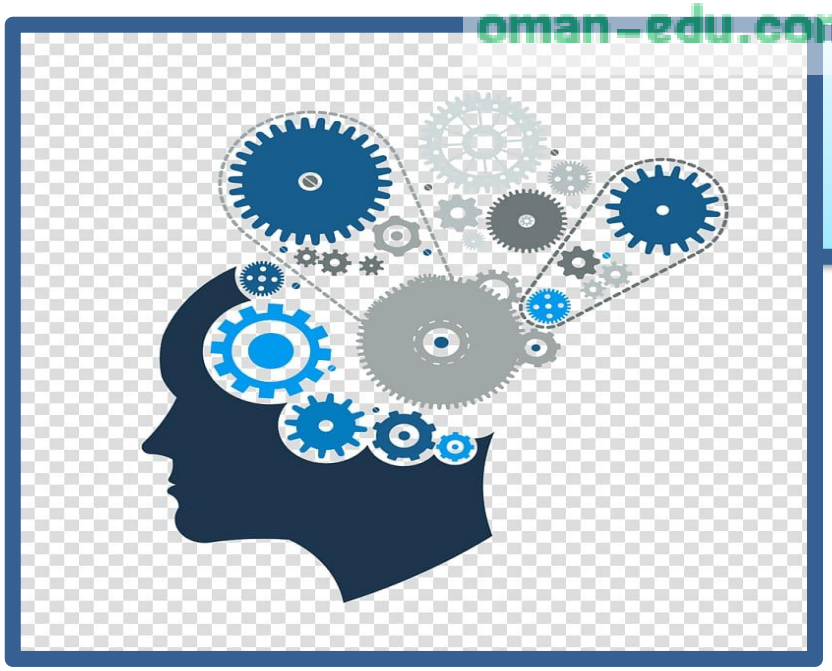

قدرة الإنسان وفكره

دللي على أن التفكير المنطقي المعقول يعد عنصرا فاعلا في الإنجازات الحضارية ؟

فالاختراعات العظيمة والمكتشفات والإبداعات والمنجزات كانت نتاجا لظهور عقول رائدة متميزة وجهت الطاقات البشرية نحو الإبداع

oman-edu.com - موقع عُمان التعليمية

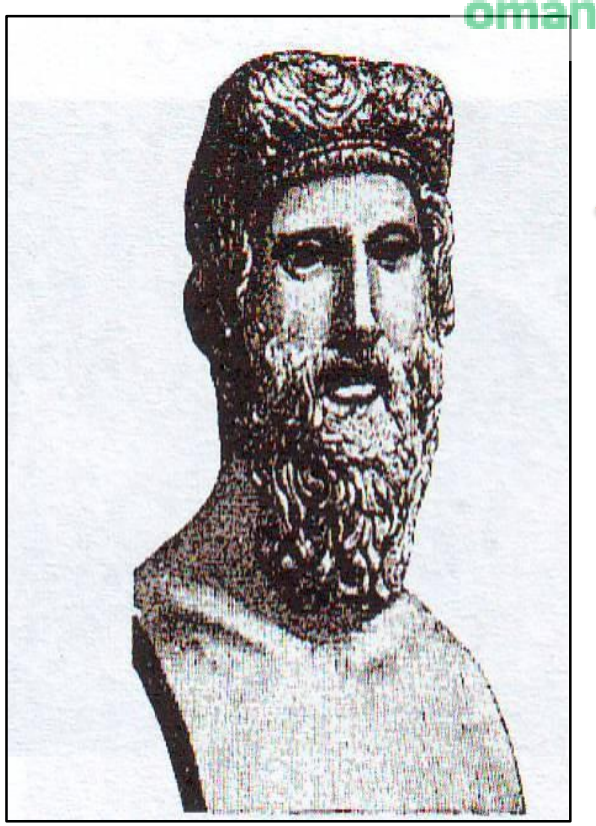

أعطي أمثلة على القادة المستنيرين الذين حملوا على عاتقهم قيادة العمل الحضاري ؟

أفلاطون

oman-edu.com - موقع عُمان التعليمية

الدرس الأول : إنجازات الأمم طريق المستقبل

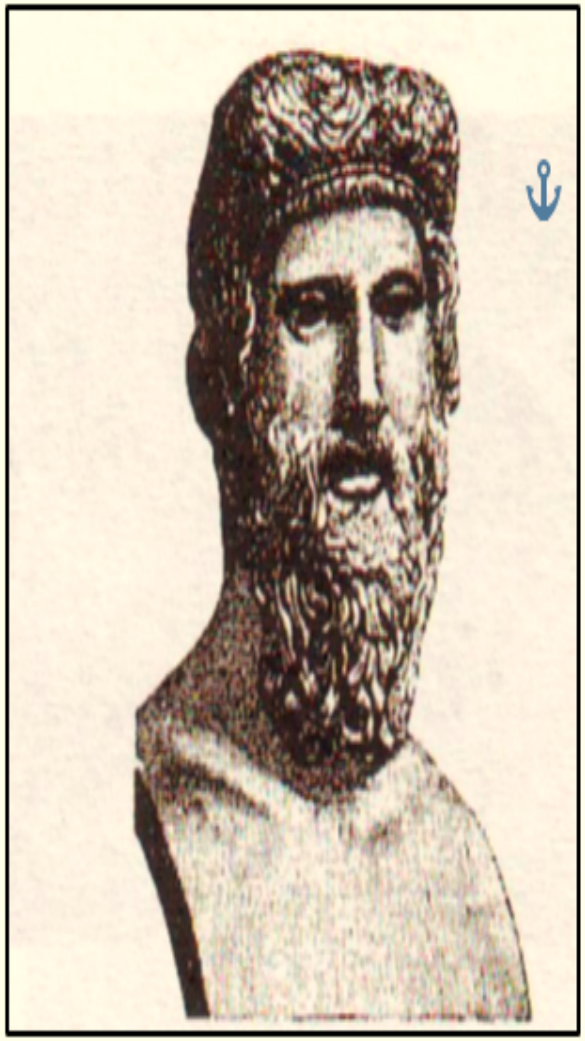

الصورة التي أمامك تمثل أحد رواد الحضارة الإنسانية قديما .. من خلال الصورة أجيبي عن التالي :

1 - سمي الشخصية التي تمثلها الصورة ؟.....

2– ما هي النظرية التي نادى بها من أجل البناء الحضاري ؟

.....

3– استنتجي أهم المبادئ والأفكار التي نادى بها في نظريته؟

.....

4– أعطي مثالا لشخصية عالمية تمثل نظريته في الوقت الحالي ..... مع ذكر الأسباب ؟

.....

موقع عُمان التعليمية - oman-edu.com

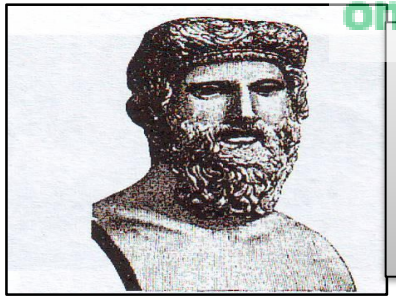

حددي على الخريطة الحضارة التي ينتمي إليها أفلاطون؟

oman-edu.com - موقع عُمان التعليمية

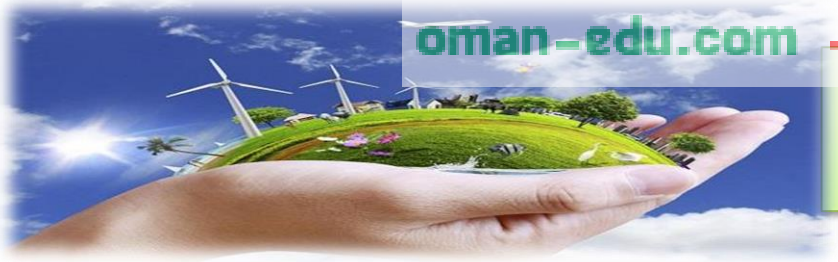

البـــــيـــــئة

وضحي كيف أن البيئة تعد عاملا يؤثر في إنجازات الإنسان ؟

فقد تكون بيئته محفزة له أو مثبطة لهمته على الصنع والإبداع والعمل والابتكار والإنتاج، إلا أنه تغلب عليها في أحيانا كثيرة ..

دللي على ذلك

مهد الارض وزرعها

استخرج الماء للشرب والري

ابتدع ألوانا من النشاط لم تهيئ لها البيئة أسبابها فصنع واخترع مما في البيئة ومما هو خارج البيئة

oman-edu.com - موقع عُمان التعليمية

لخصي النتائج المترتبة على التفاعل بين الإنسان والبيئة ؟

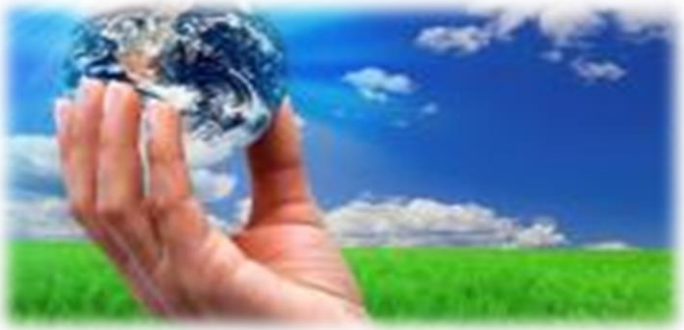

شكل عاملا مهما في نشوء الحضارات

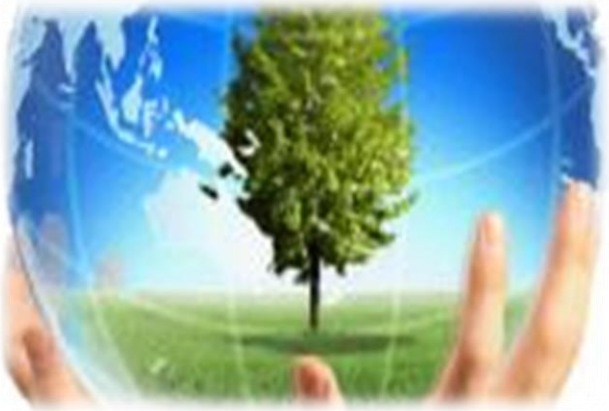

التحدي مثل دافعا نقل الأمم والشعوب من حالة السكون إلى حالة الحركة الدافعة .. دللي على ذلك ؟

oman-edu.com - موقع عُمان التعليمية

الدليل

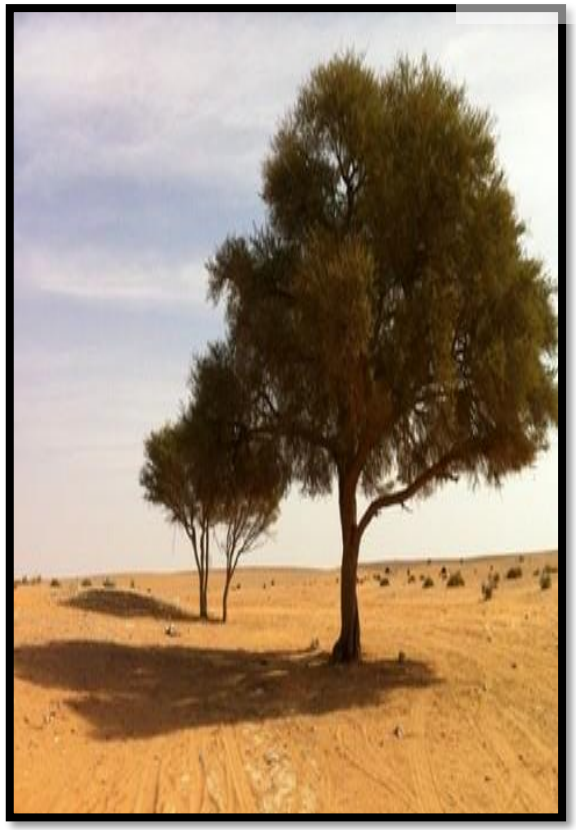

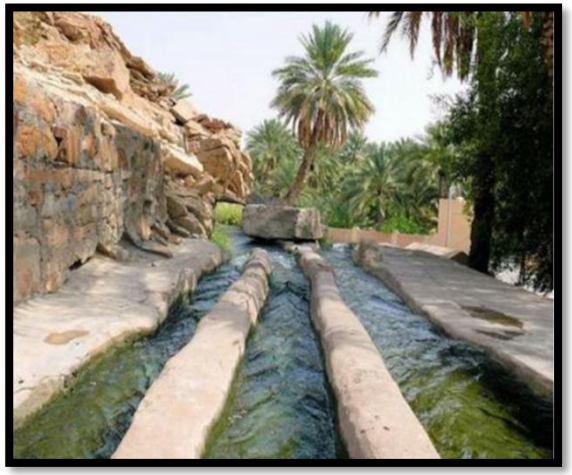

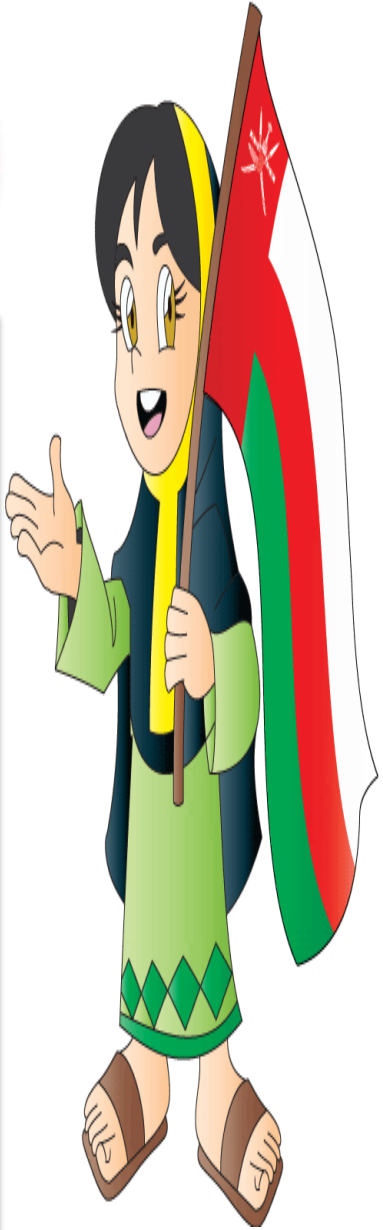

تحدي العمانيين الأوائل لظروف بيئتهم وهو ما جعلهم يستخرجون المياه من أعماق الأرض ويجلبونها من اماكن بعيدة لتصل إلى مزارعهم بواسطة القنوات المائية (الأفلاج)

oman-edu.com - موقع عُمان التعليمية

باستخدام الكتاب المدرسي ص 18
تحليل مقولة توينبي المتعلقة بنظرية التحدي والاستجابة

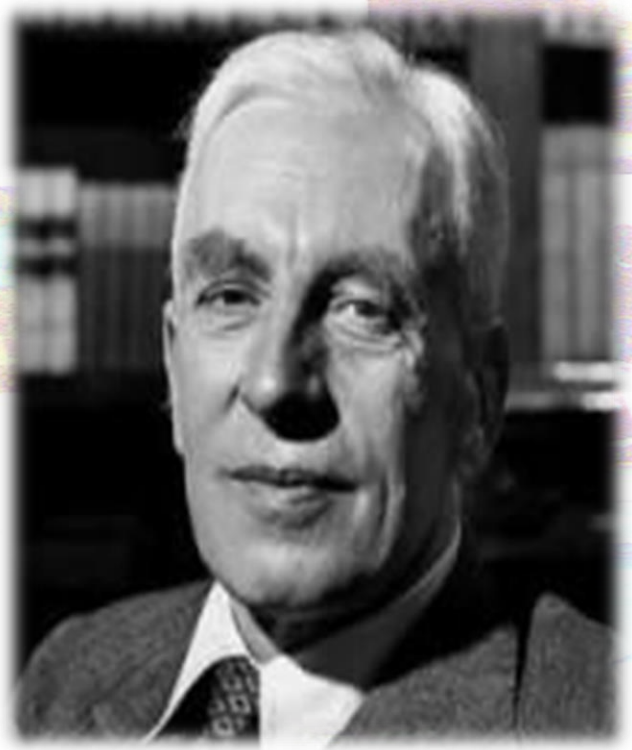

تعلم :

من المفكرين المحدثين في البناء الحضاري توينبي (١٨٨٩-١٩٦١م) الذي اشتهر بنظريته «التحدي والاستجابة»، والتي ضمنها في كتابه (A Study Of History) وفيها يرى أن قدرة المجتمع على مجابهة التحديات التي تواجهه والرد الإيجابي عليها يمثلان المحرك الأساسي في نشوء الحضارة وتطورها .

oman-edu.com – موقع عُمان التعليمية

- عوامل أخرى مؤثرة في الإبداع الإنساني

التجانس بين العناصر السكانية المختلفة

الاستقرار وهو يمثل ميلاد الحضارة

oman-edu.com - موقع عُمان التعليمية

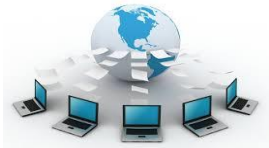
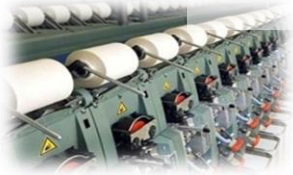
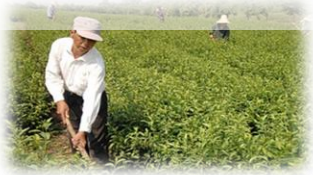

حللي العبارة التالية

الإنجاز الحضاري منارة الحاضر وبناء المستقبل ؟

يعد التطور الحاصل في الإنجازات الحضارية البشرية عاملا مساعد لتحقيق أهداف الحاضر و طريقا آمنا للوصول إلى المستقبل

عددي المجالات التي تحققت فيها الإنجازات الحضارية ؟

- السياسية
- الاقتصادية
- الفكرية

موقع عُمان التعليمية - oman-edu.com

صنفي أبرز إنجازات الإنسان في المجال السياسي ؟

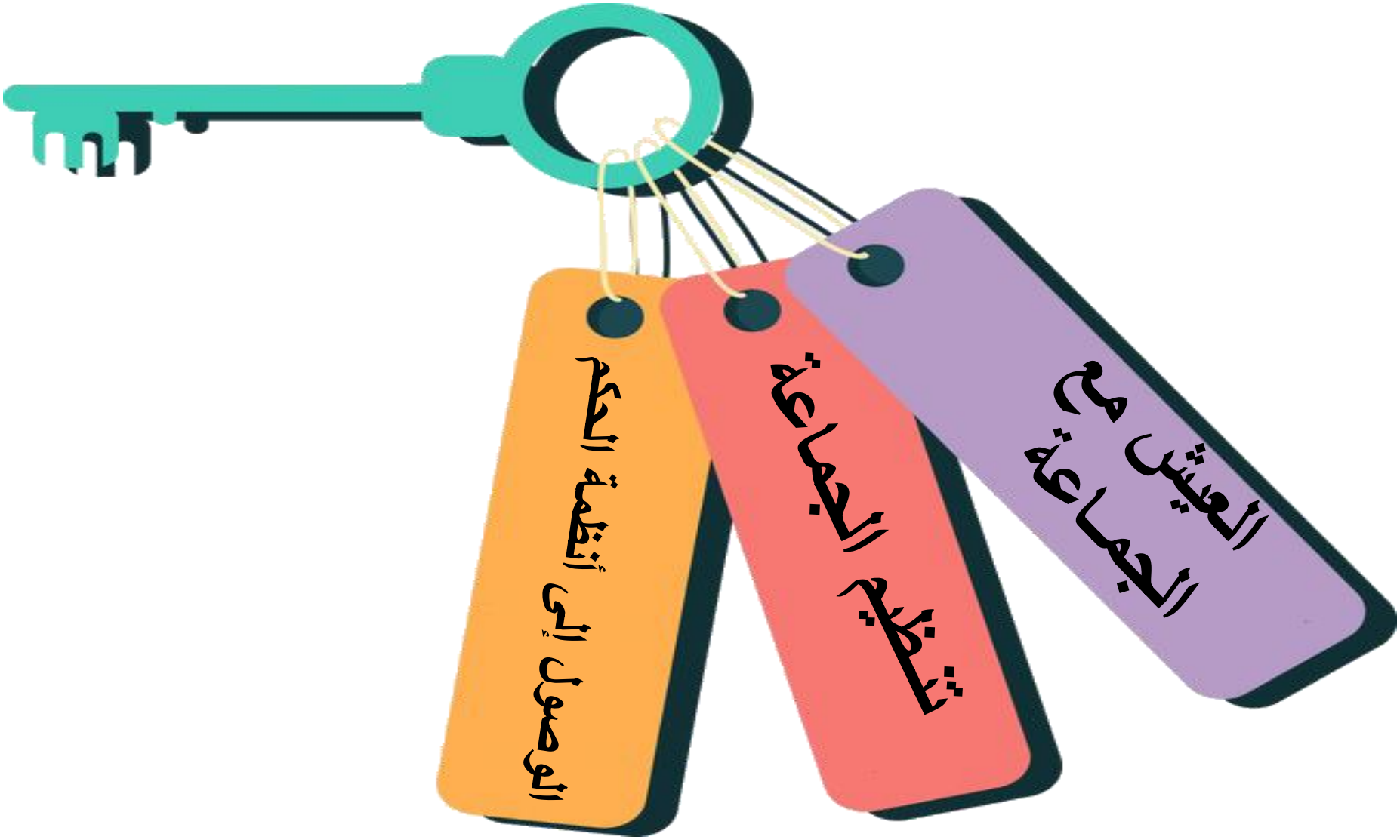

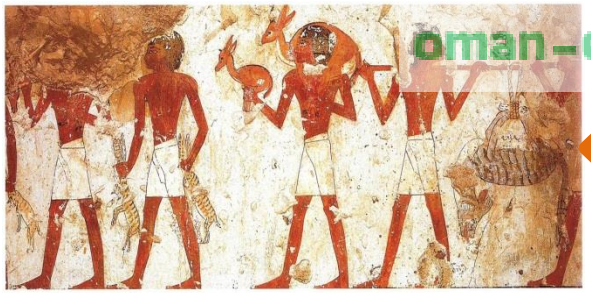

oman-edu.com - موقع عُمان التعليمية

العيش مع الجمـــــاعة

المجال السياسي

كان لابد الإنسان أن يعيش مع الجماعة .
فسري : اتجه الإنسان منذ استقراره على الارض نحو الاجتماع والاتحاد مع غيره من الناس ؟

تنبه أن عزلته تعرضه للأخطار

لا يستطيع القيام بمعظم أعماله منفردا عن غيره

أداءه يتحسن بالتعاون أكثر من العمل الفردي

oman-edu.com - موقع عُمان التعليمية

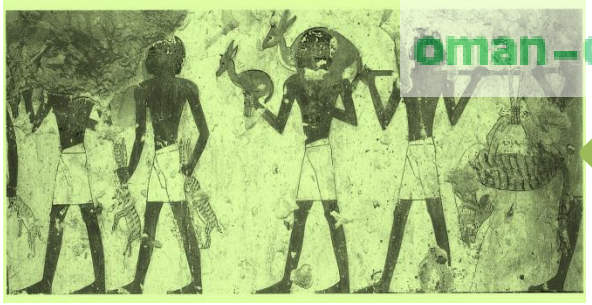

تنظـــــيم الجمــاعة

المجال السياسي

فسري،،

بدأت الجماعات البدائية بالتوجه نحو التنظيم .

بسبب تعرضها للخطر الناجم عن مهاجمة جماعة أخرى

وضحي النتائج المترتبة على تنظيم الجماعة؟

دفعها هذا الأمر إلى تعيين زعيم لرئاستها وتنظيم الدفاع عنها

نمى لديها الشعور بالانتساب إلى القبيلة والأرض

oman-edu.com - موقع عُمان التعليمية

الوصول إلى أنظمة الحكم

وضحي النتائج المترتبة على وصول الجماعات إلى مرحلة أنظمة الحكم ؟

تحديد السلطة المنظمة للمجتمع

تكونت مجموعة العادات والتقاليد والأعراف

ظهرت الشرائع الدينية كمصدر مهم من مصادر القوانين

ظهور القوانين بالتزامن مع ظهور الدول ومؤسساتها

لعب المفكرون والفلاسفة دورا في ترسيخ القوانين القائمة على النظرة العقلانية للدولة والمجتمع والمؤدية إلى الخير والصلاح

بدأت البشرية تتجه نحو النظم السياسية الأكثر تنظيما لمجتمعاتها

أصبح الأفراد يشاركون في تسيير شؤون مجتمعاتهم لماذا؟؟

فنشأت هوية مشتركة صقلتها وحدة التاريخ والأرض والمصالح المشتركة

بدأ مفهوم المواطنة بالظهور بما يستوجبه من حقوق وواجبات

موقع عُمان التعليمية - oman-edu.com

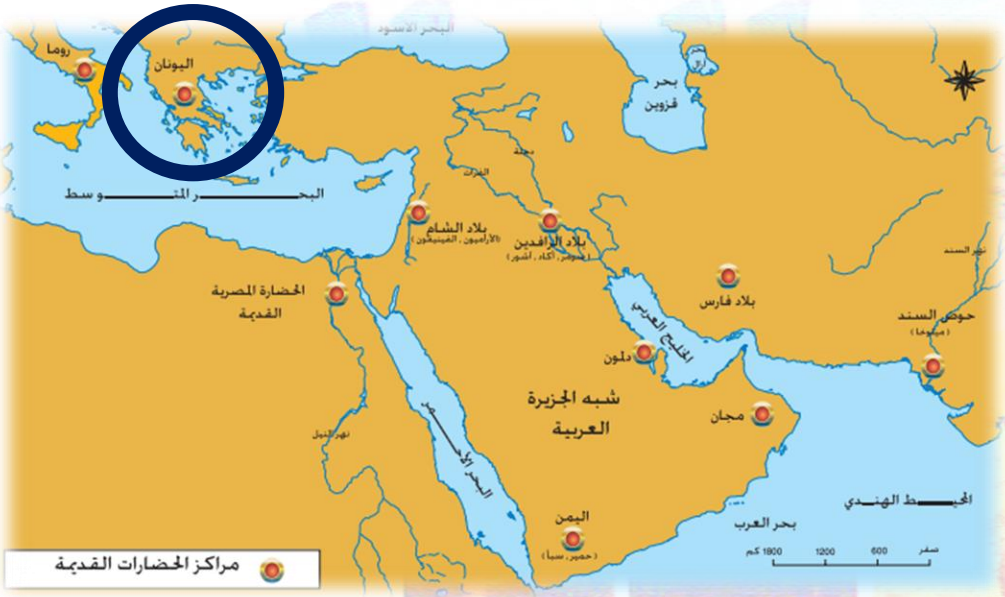

متى ظهر مفهوم المواطنة ؟ وأين ؟

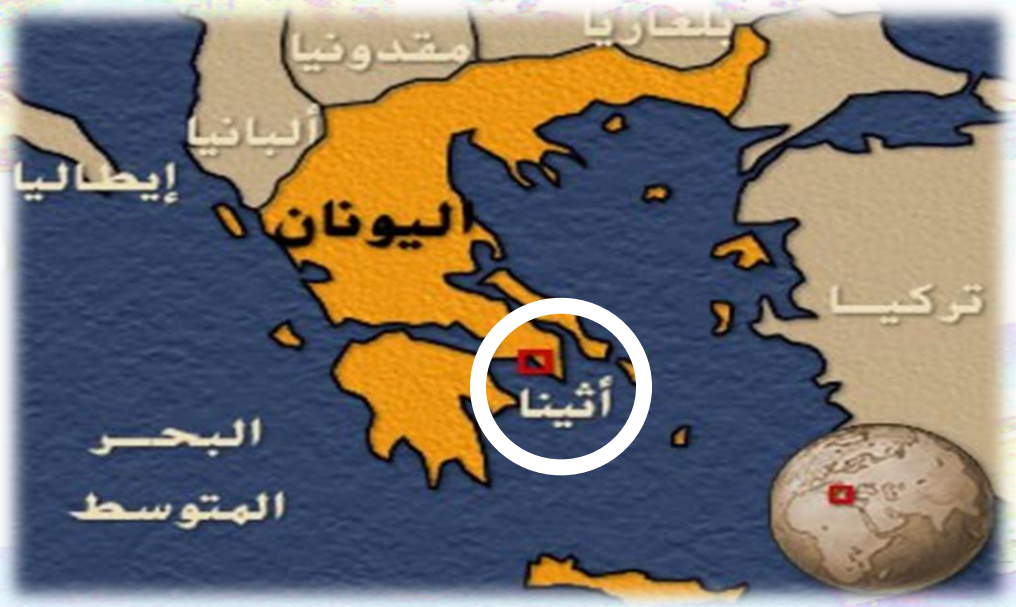

أضف إلى معلوماتك:

ظهر مفهوم المواطنة عندما بدأ المواطنون يشاركون في الحوار داخل المنتديات، وكانت البدايات في أثينا واليونان في القرن الخامس ق.م، وبذلك كان المواطنون نشطين في خدمة مجتمعهم.

سيف المعمري، تربية المواطنة، ص٣٢

oman-edu.com - موقع عُمان التعليمية

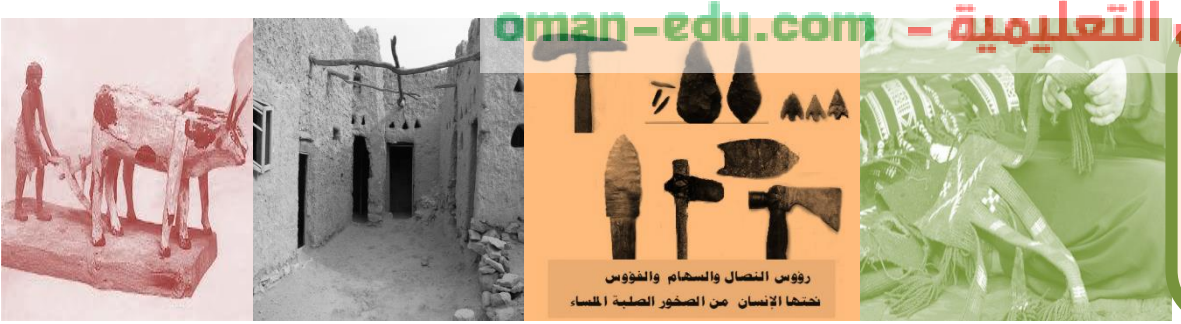

المجـــال الاقتصـادي

الصيـــد

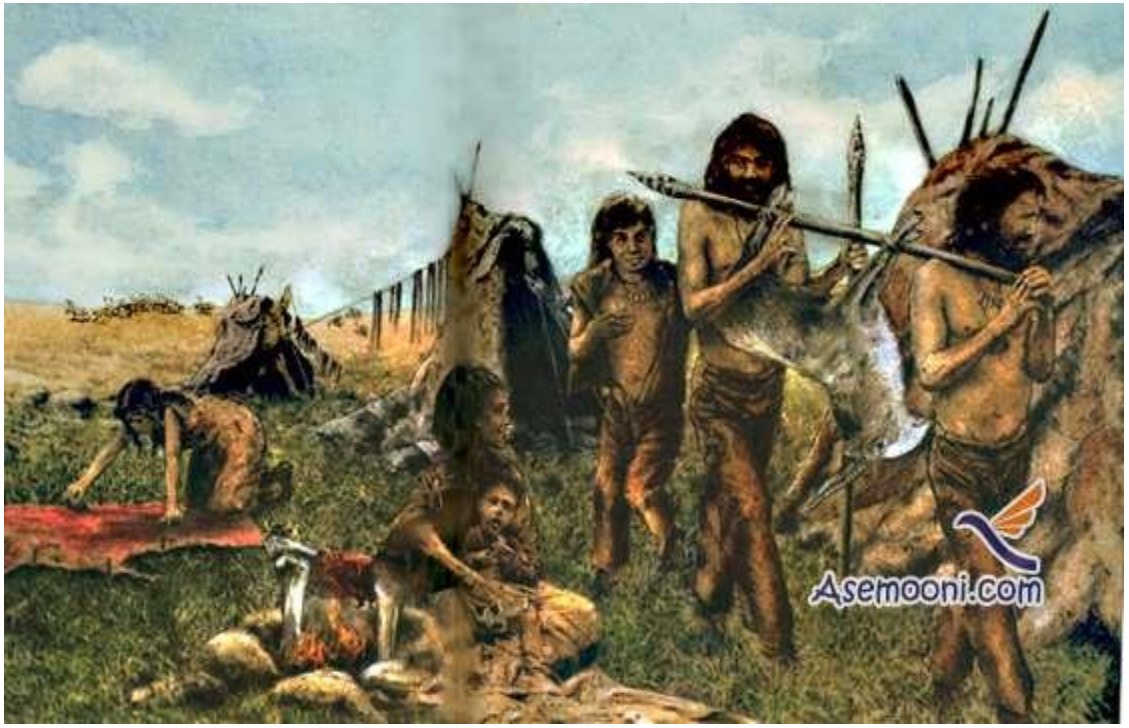

تعلم الصيد
واختراع الأدوات
والآلات كالرماح
والقسي والافخاخ
والمصائد
والمقاليع

oman-edu.com - موقع عُمان التعليمية

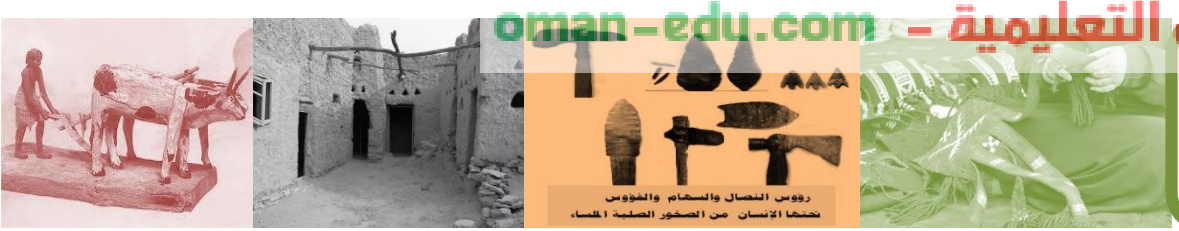

المجـــال الاقتصـادي

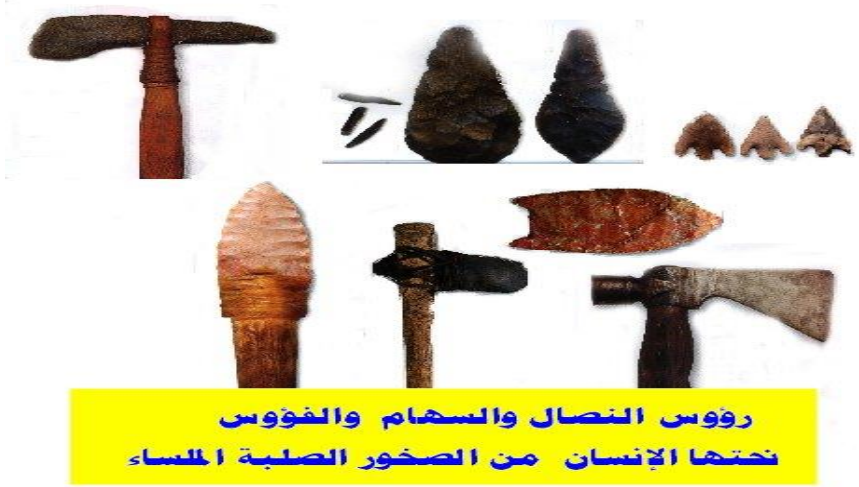

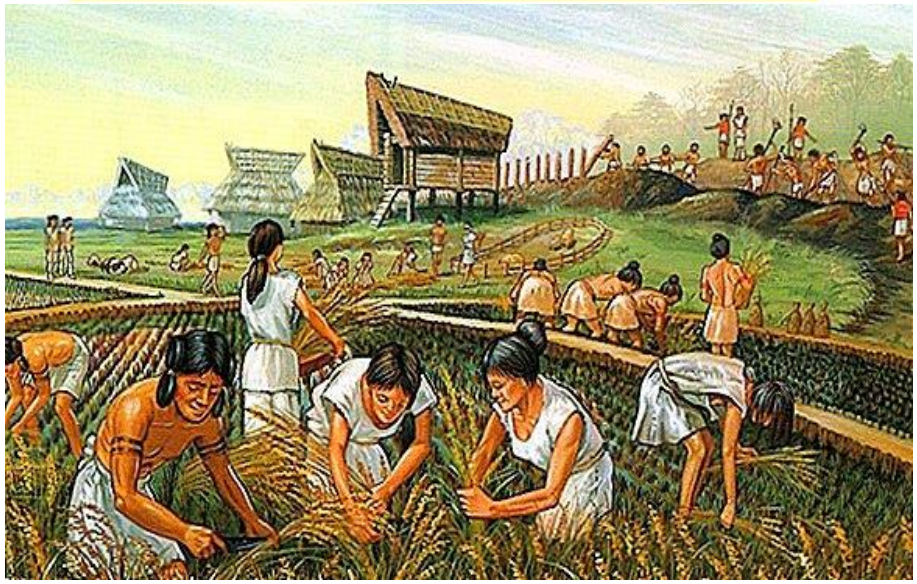

الزراعـــة

استطاعت النساء اكتشاف الزراعة من خلال قيامهن بأعمال البيت وذلك بعد اكتشاف فوائد المحاصيل الزراعية الأمر الذي تطلب اختراع أدوات زراعية مثل الفأس والمحراث فأدى ذلك إلى تغير حياة الناس وتقدمها

oman-edu.com - موقع عُمان التعليمية

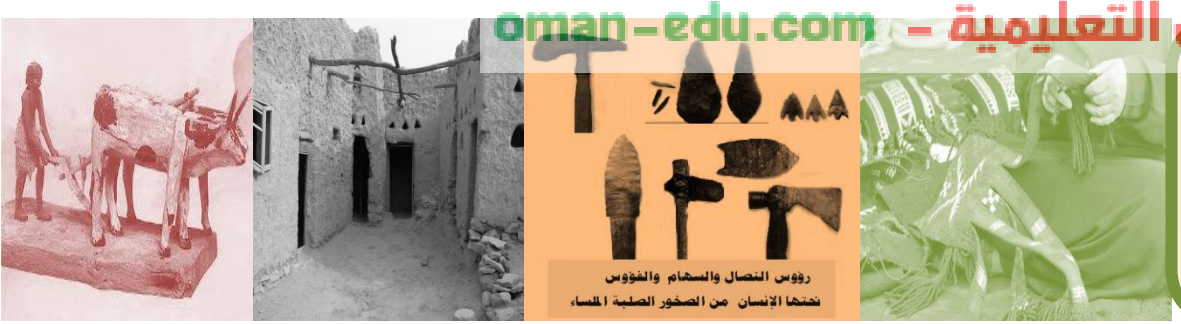

المجــال الاقتصــادي

خياطة الملابس وأدوات الدفاع عن النفس

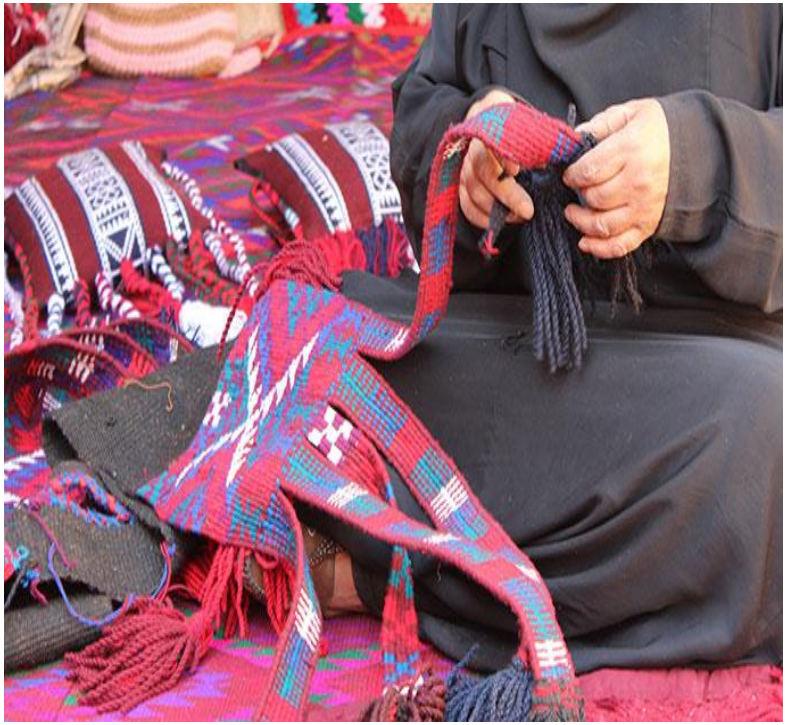

نظرا لحاجة الإنسان للملابس فقد طور أدوات الحياكة كما توصل إلى صنع أدوات يدافع بها عن نفسه من المعادن والصخور

oman-edu.com - موقع عُمان التعليمية

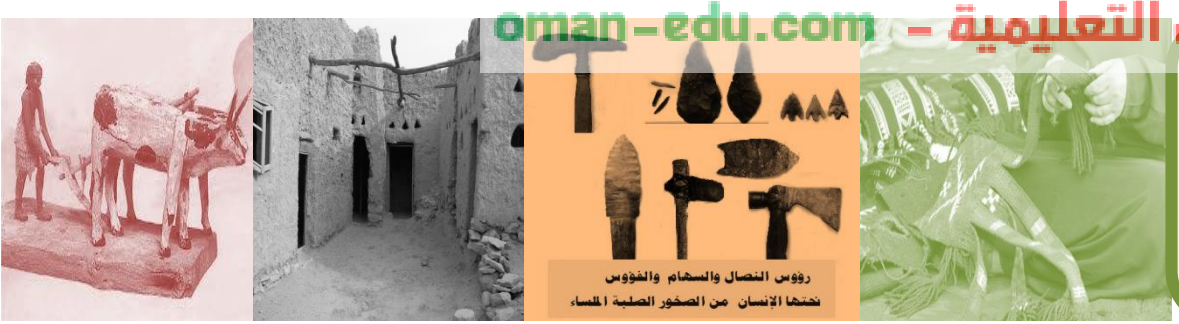

المجـــال الاقتصـادي

البنـــــاء

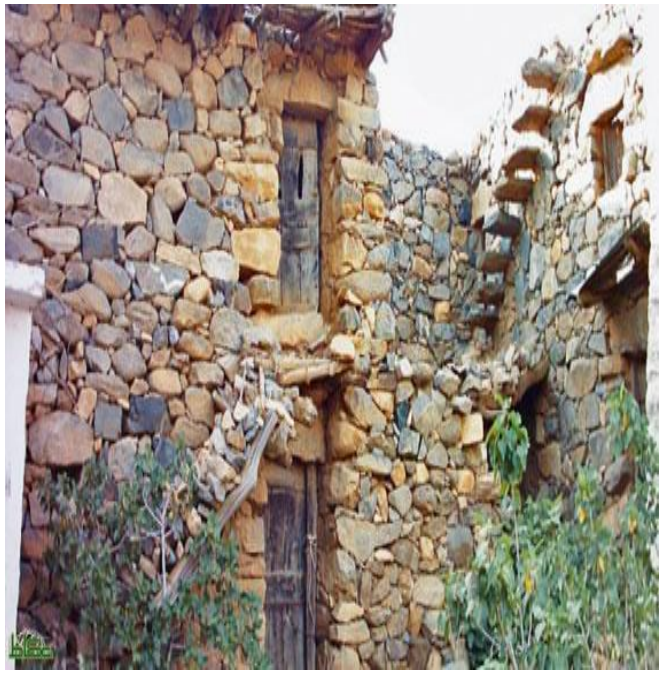

تمكن من بناء بيته من الحجارة والطوب

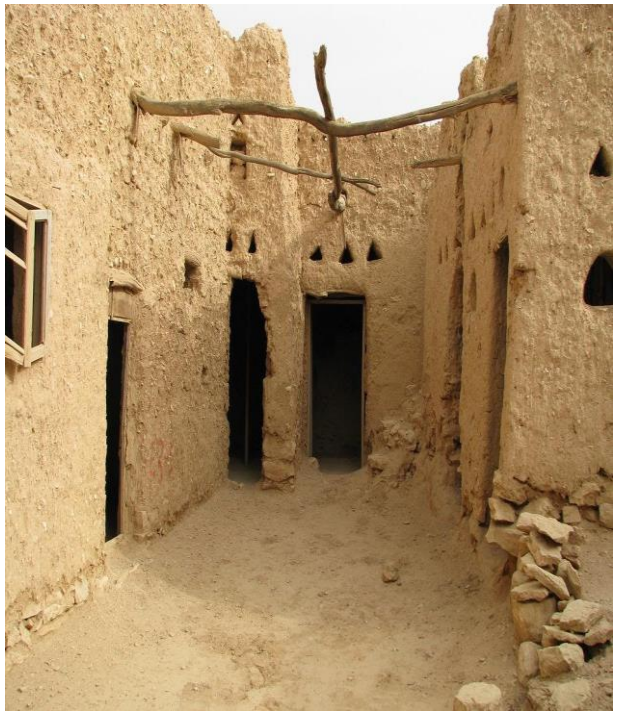

oman-edu.com - موقع عُمان التعليمية

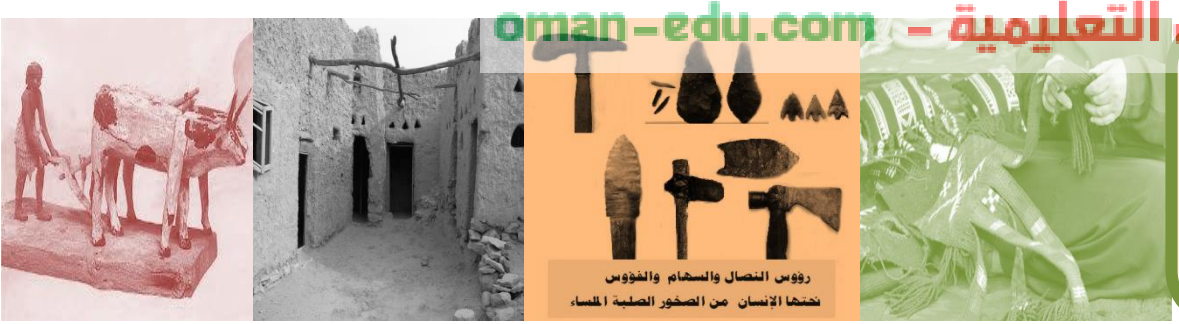

المجــال الاقتصــادي

التجــارة

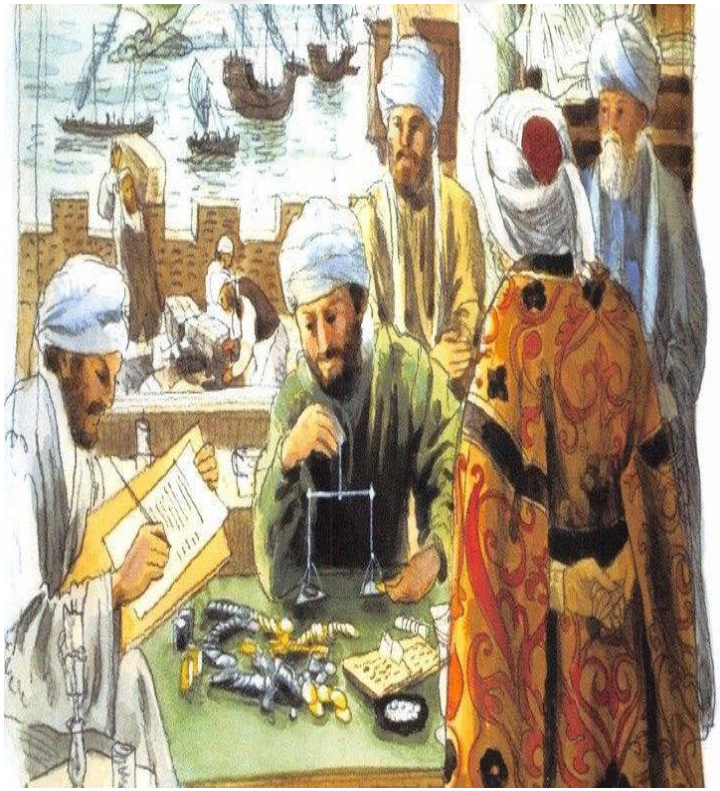

وضحي الأسباب التي أدت إلى ظهور نشاط التجارة؟

بداية الإنسان في الإنتاج والعطاء مستفيدا من محاصيله الزراعية ومستأنسا بعض الحيوانات لاستخدامها وسيلة للنقل

oman-edu.com - موقع عُمان التعليمية

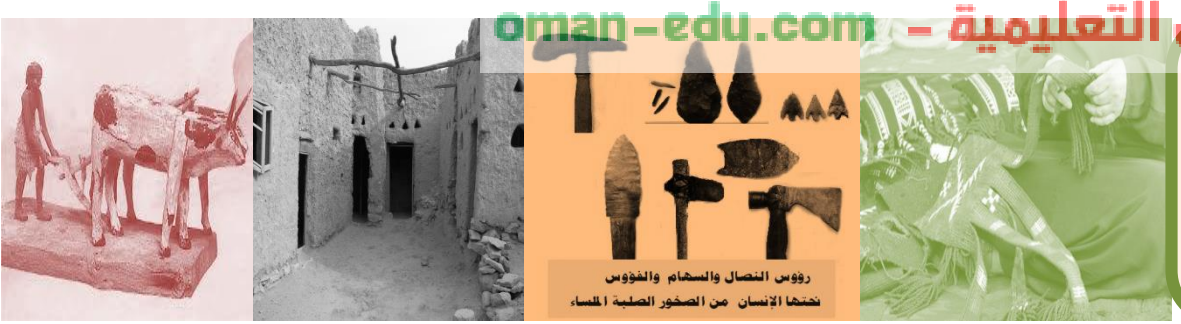

المجـــال الاقتصـادي

تتبعي تطور نظام التجارة ؟

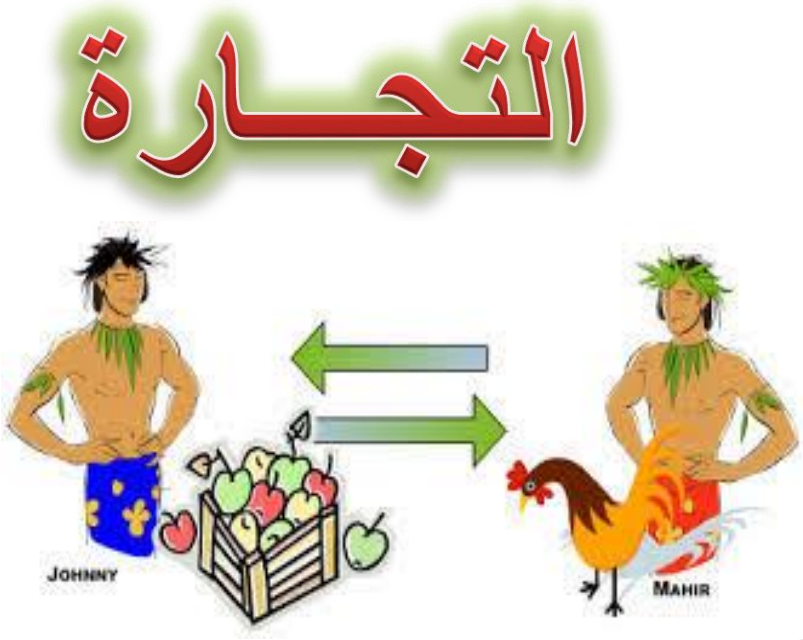

نظام المقايضة

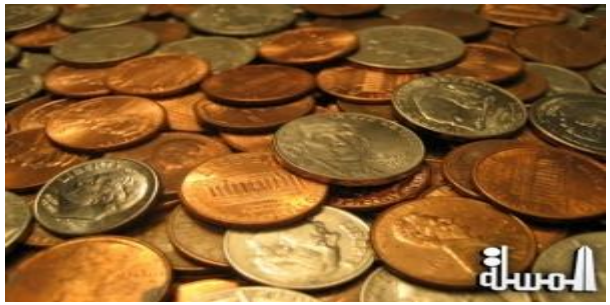

اختراع وسيلة أسرع لعمليات التبادل التجاري فأخذت المعادن تحل محل السلع العينية (عملات)

تطور العملات من الأشكال والأنواع والاحجام والأوزان بما يتناسب مع عملية البيع والشراء

oman-edu.com - موقع عُمان التعليمية

الانجازات الفكرية

عددي أبرز الانجازات في المجال الفكري ؟

الكتابة

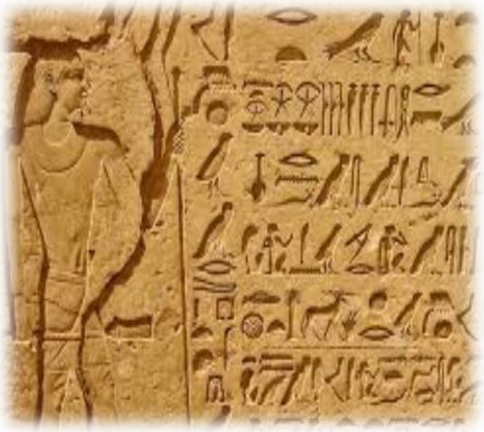

الفنون

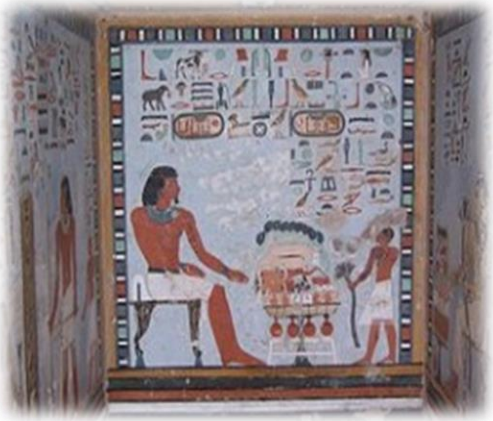

الرحلات الكبرى

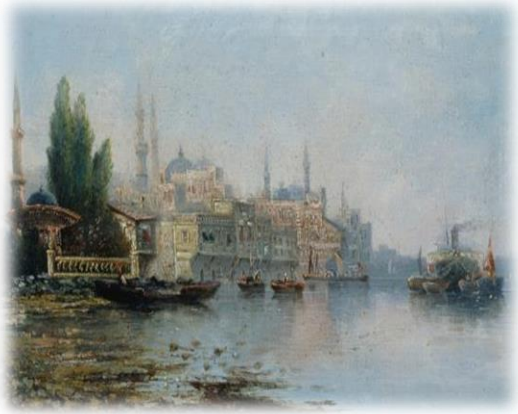

موقع عُمان التعليمية - oman-edu.com

الانجازات الفكرية

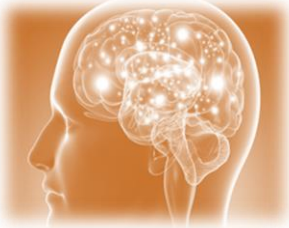

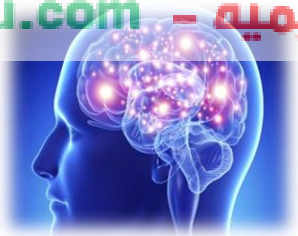

الكتـــابة

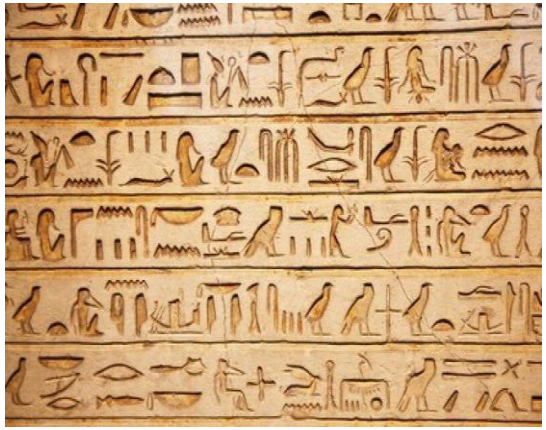

تخيلي العالم بدون اختراع الكتابة .
هل سيكون هناك صعوبات تواجه الانسان

فسري : يعد اختراع الكتابة أبرز الانجازات في المجال الفكري ؟

باعتبارها وسيلة للتقارب والتواصل بين الأفراد والجماعات

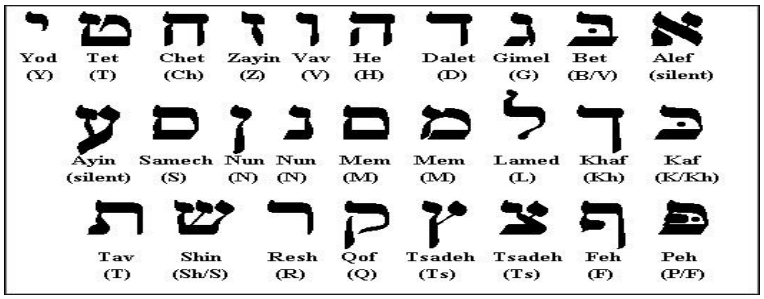

دللي على أهمية مرحلة اختراع الكتابة ؟

اعتبرها المؤرخون تحديدا لنهاية عصور ما قبل التاريخ وبداية العصور التاريخية

oman-edu.com - موقع عُمان التعليمية

تتبعي مراحل تطور الكتابة؟

ساعدوني في كتابة مراحل تطور الكتابة في تاريخ البشرية

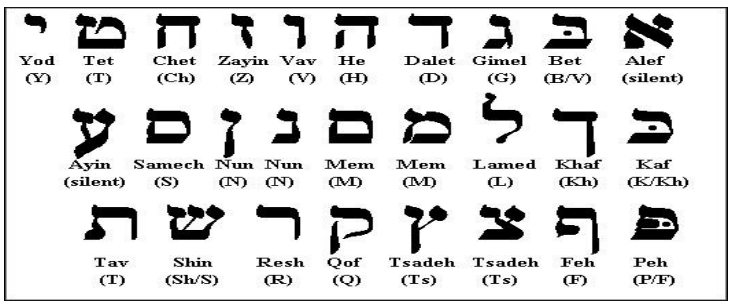

4 الأحرف الأبجـــدية

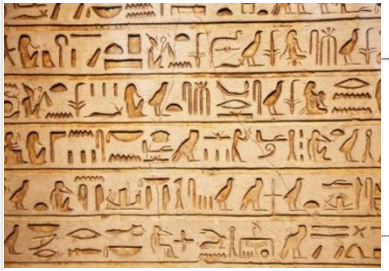

3 الكتـــابة الهيروغليفية

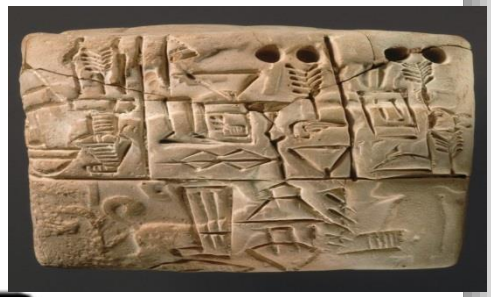

2 الكتابـــة المســـماريـــة

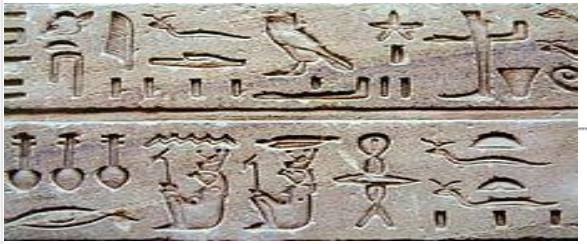

1 الـــــرســـم

موقع عُمان التعليمية - oman-edu.com

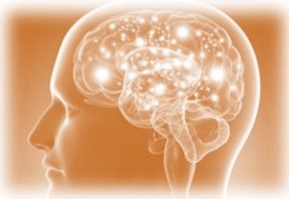

الانجازات الفكرية

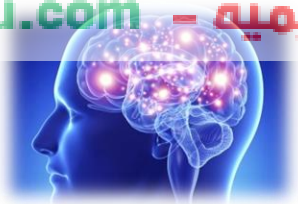

الكتـــابة

تتتبعي مراحل تطور الكتابة؟

1 الرسم

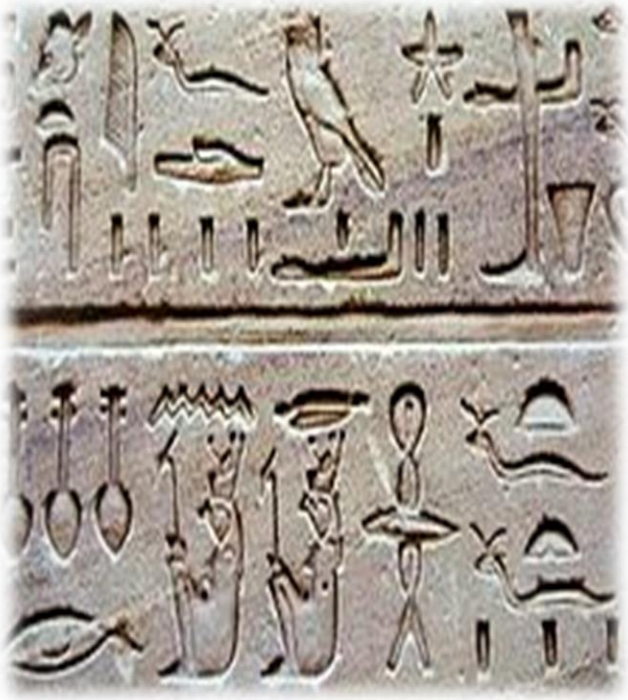

بدأت برسم أشكال الأشياء للدلالة عليها وبذلك بدأ الإنسان في التعبير عما يجول في مخيلته من أفكار يريد التعبير عنها والحفاظ عليها من الاندثار أو إبلاغها للآخرين

موقع عُمان التعليمية - oman-edu.com

الكتـــابة

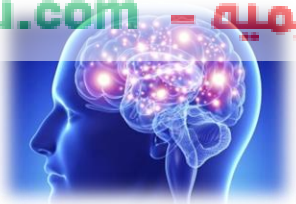

الانجازات الفكرية

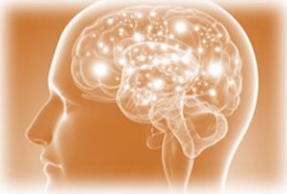

تتتبعي مراحل تطور الكتابة؟

2 الكتابة المسمارية

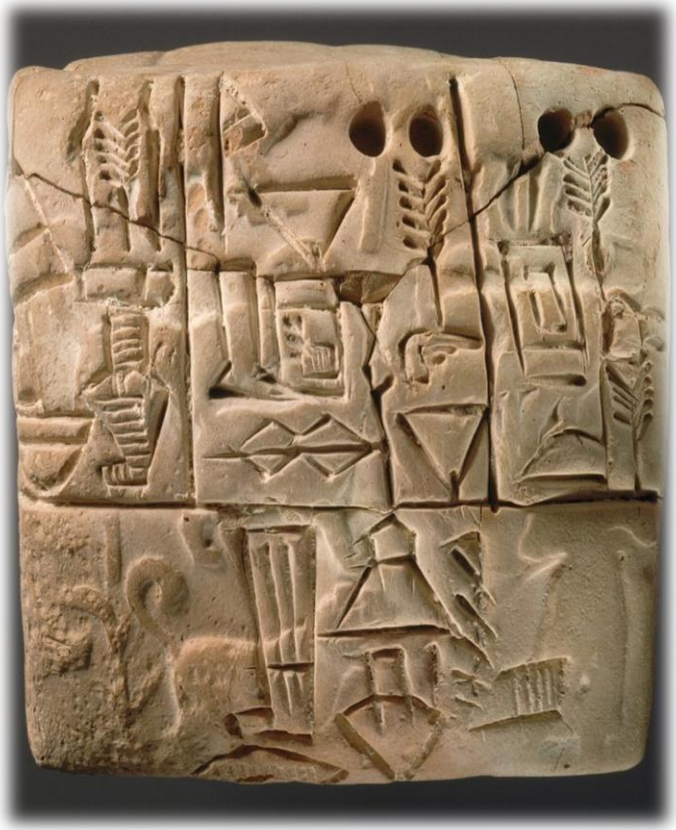

ابتكر السومريون في بلاد الرافدين أقدم كتابة مع منتصف الألف الرابعة (3500 ق. م) على شكل رموز تكتب على ألواح طينية بآلة تشبه المسمار وعرفت بالكتابة المسمارية

موقع عُمان التعليمية - oman-edu.com

الكتـــابة

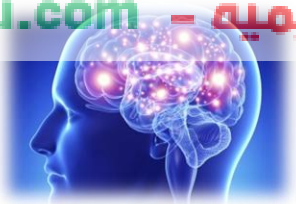

الانجازات الفكرية

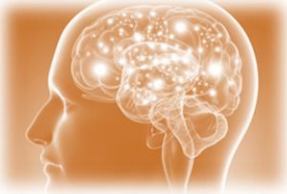

تتتبعي مراحل تطور الكتابة؟

3

الكتابة الهيروغليفية

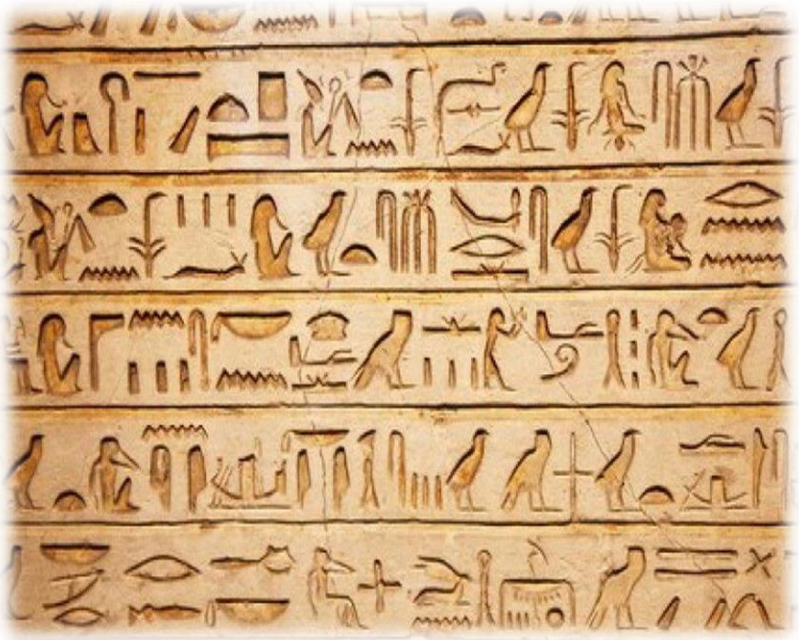

ظهرت الكتابة الهيروغليفية في مصر الفرعونية مع نهاية الألف الرابعة ق . م

موقع عُمان التعليمية - oman-edu.com

الكتـــابة

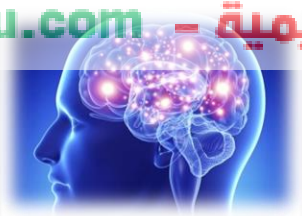

الانجازات الفكرية

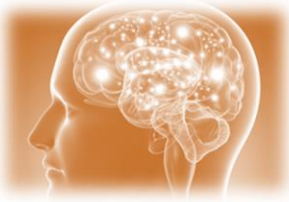

تتتبعي مراحل تطور الكتابة؟

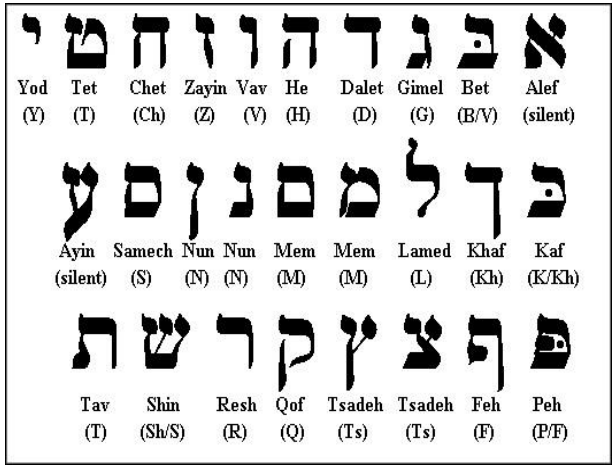

4

ظهور الحروف الأبجدية

متى ظهرت ؟

نهاية الألف الثانية ق . م

وضحي أهمية هذه المرحلة ؟

تدل على رقي الحضارة وتمكنها من الوصول إلى حل جذري يخرج الإنسانية من طور استعمال آلاف الرسوم والرموز والصور إلى طور الحروف

موقع عُمان التعليمية - oman-edu.com

الكتـــابة

الانجازات الفكرية

تتتبعي مراحل تطور الكتابة؟

4 ظهور الحروف الأبجدية

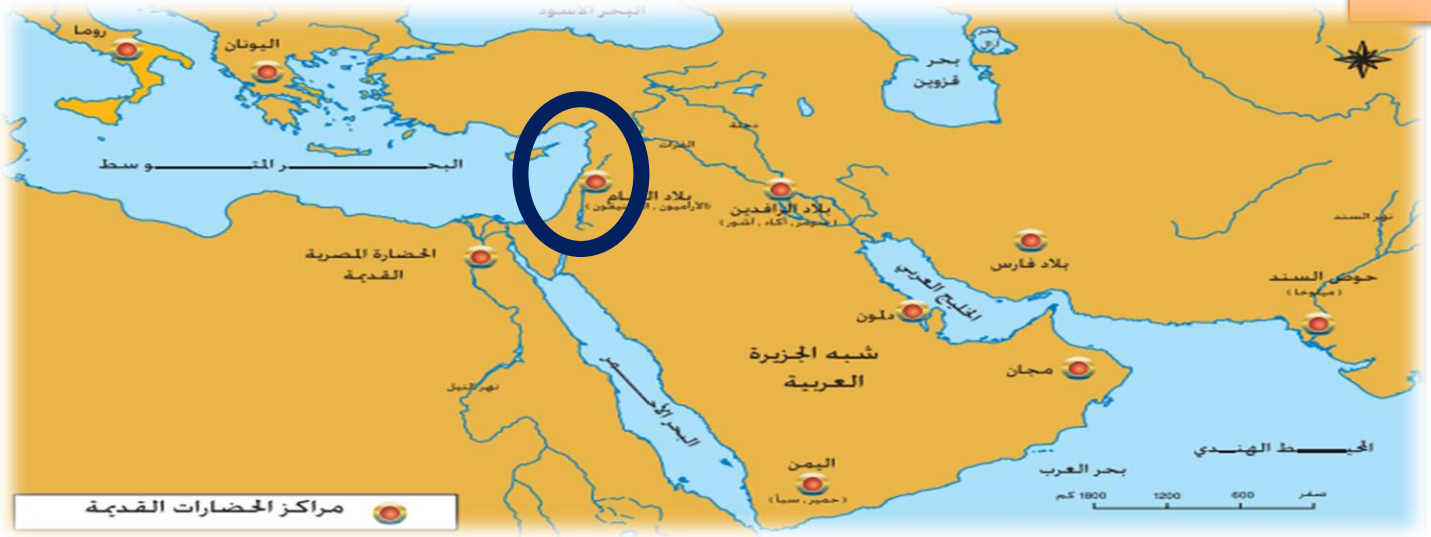

من هم أول من ابتكر الحروف الأبجدية ؟

سكان المدن الفينيقية تمكنوا من ابتكار أول أبجدية مكونة من 22 حرفا سهلت كل ما ينطق به اللسان في لغتهم السامية

موقع عُمان التعليمية - oman-edu.com

تتبعي التطور الذي حدث في الحروف الابجدية ؟

- أخذت هذه الأبجدية طريقها إلى الشعوب الأخرى

- أصبحت كتابة معروفة في حوض البحر الأبيض المتوسط عندما اقتبسها اليونان ثم الرومان مضيفين إليها الأحرف الصوتية بدلا من الحركات التي تلفظ ولا تكتب كما في اللغة الفينيقية واللغات السامية الأخرى

- الفتوحات الإسلامية أسهمت في نشر الأبجدية في صيغتها العربية في آسيا وأفريقيا وكذلك أوروبا عندما دخل المسلمون الأندلس

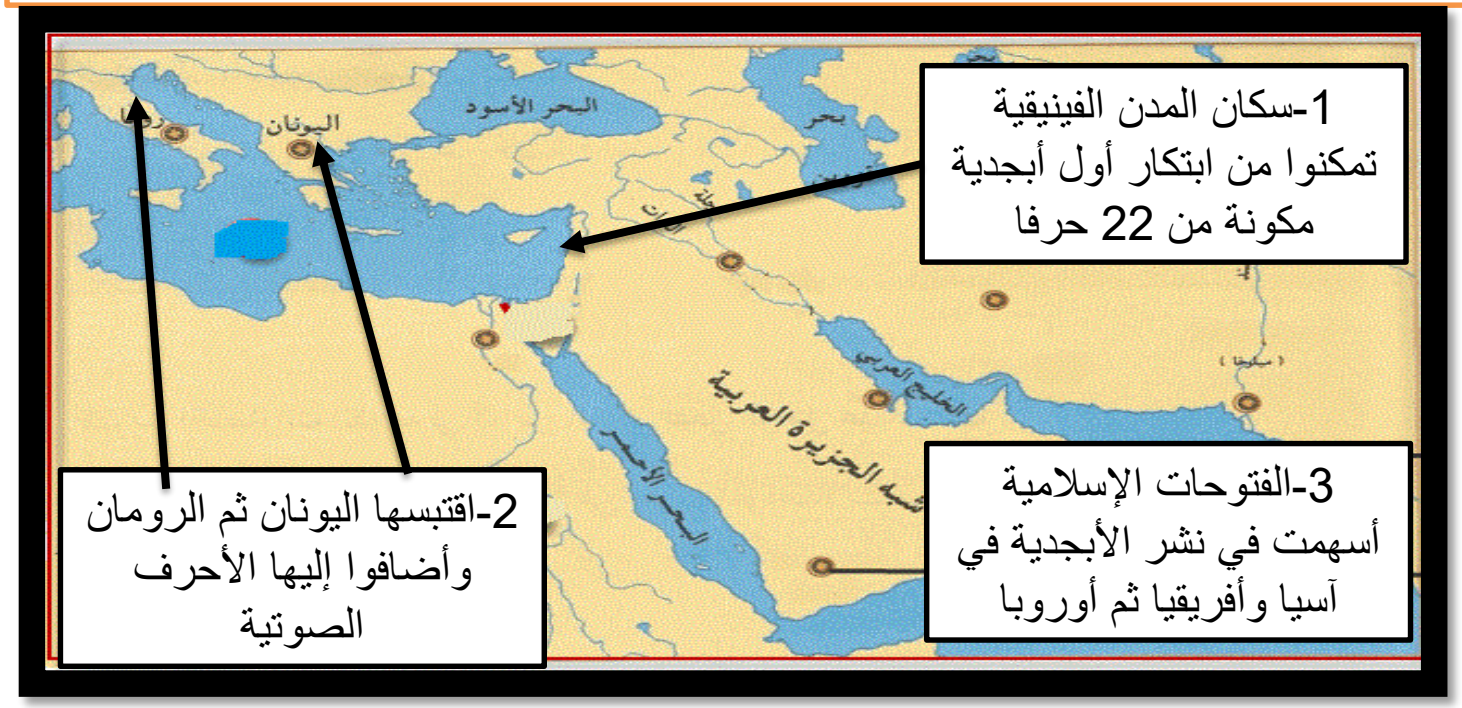

تتبعي ظهور وتطور الحروف الأبجدية في الخريطة التي أمامك

موقع عُمان التعليمية - oman-edu.com

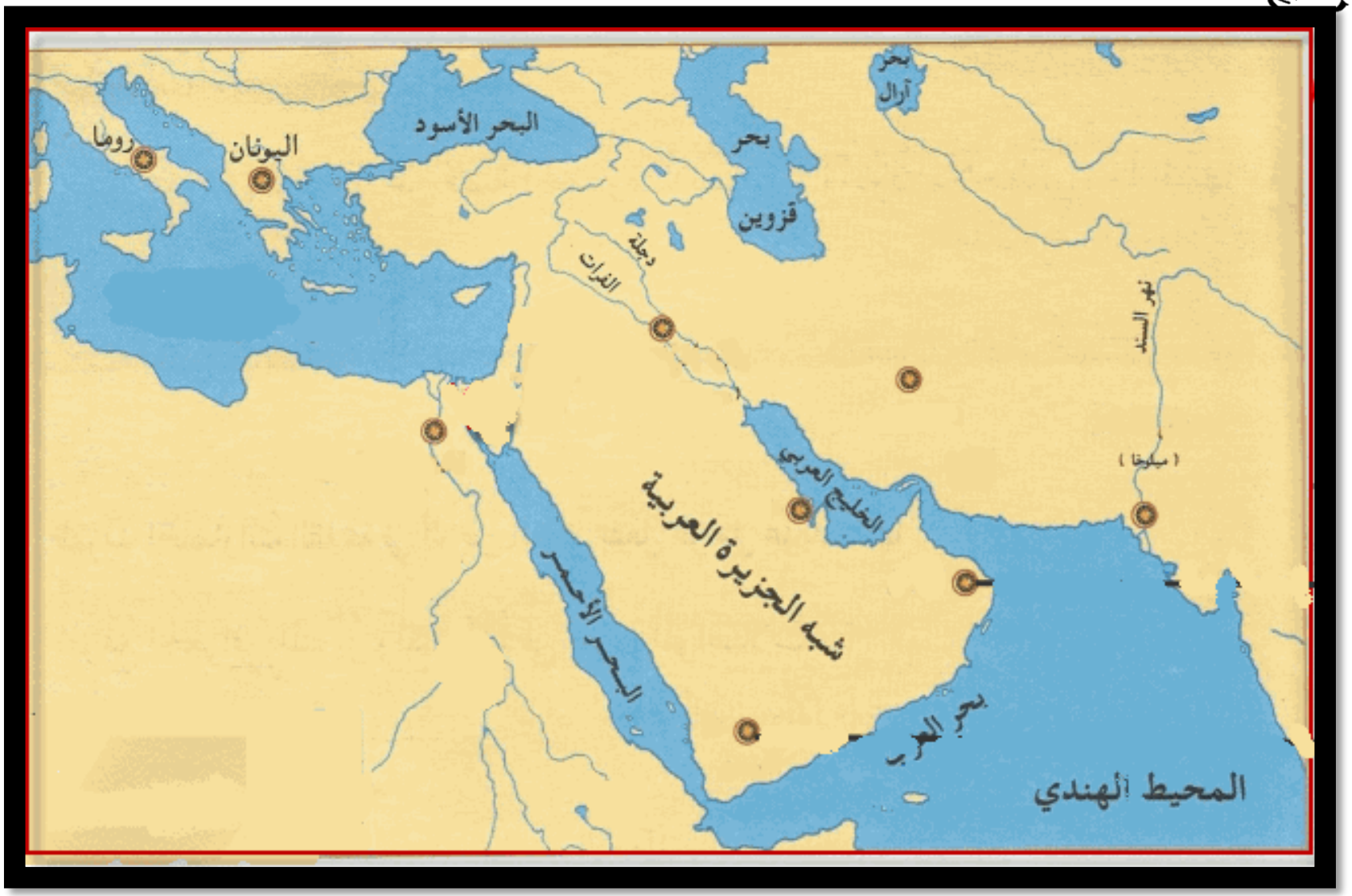

حددي على الخريطة مواقع ظهور الكتابات التالية :

1 – الكتابة الهيروغليفية 3 – الكتابة المسمارية

2 – الأحرف الأبجدية

oman-edu.com - موقع عُمان التعليمية

قارني بين الكتابات التالية من حيث :

الكتابة	الفترة الزمنية	الموقع
الكتابة المسمارية		
الكتابة الهيروغليفية		
الأحرف الأبجدية		

oman-edu.com - موقع عُمان التعليمية

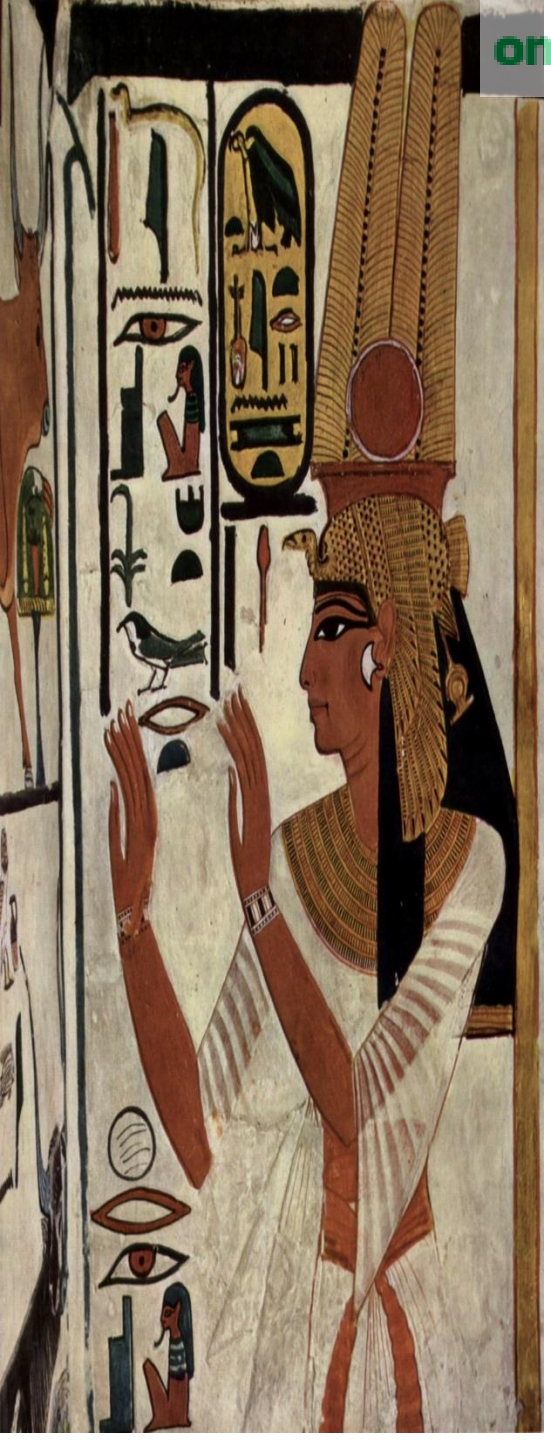

الفنـــــــــون

عددي مظاهر الفنون التي ظهرت قديما؟

استعمال الأصباغ والحلي والوشم والتصوير والنحت والبناء والفنون الشعبية

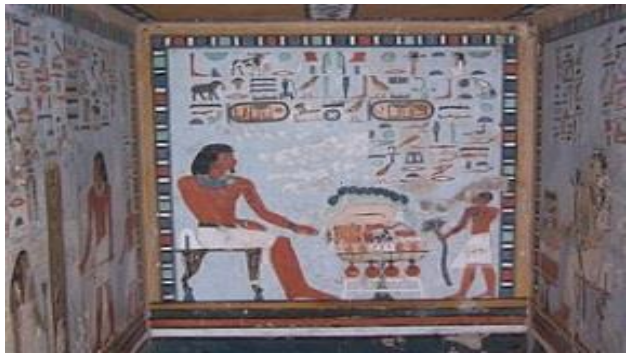

oman-edu.com - موقع عُمان التعليمية

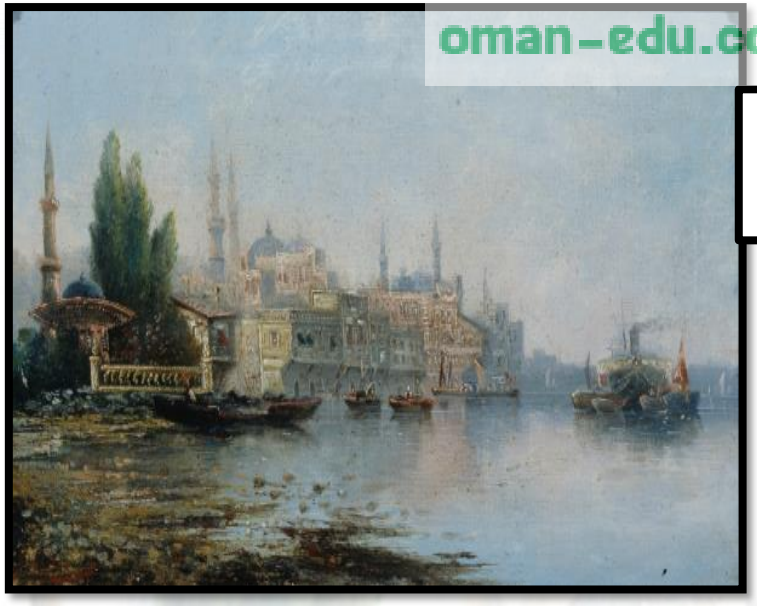

الـرحـلات الكـبـرى

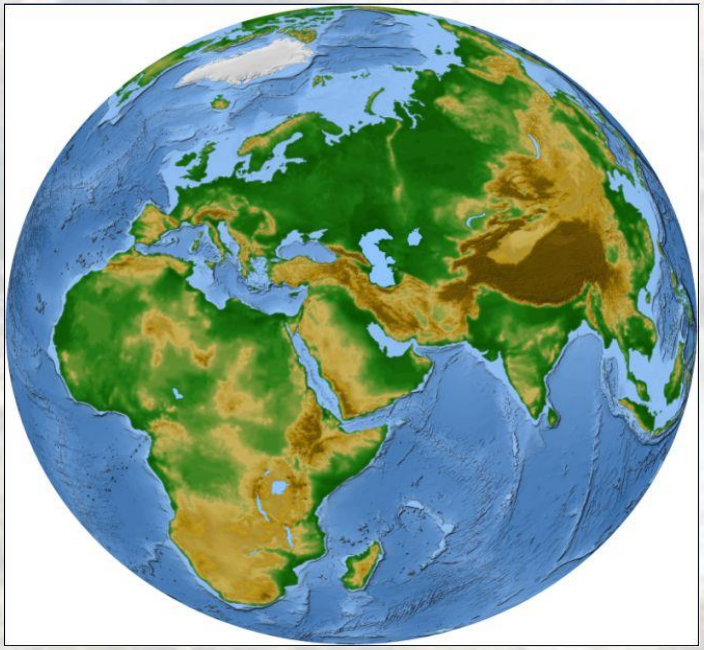

وضحي فوائد الرحلات ؟

- اكتشاف أراض جديدة
- اكتشاف طرق بحرية سهلت التواصل بين الشعوب

oman-edu.com - موقع عُمان التعليمية

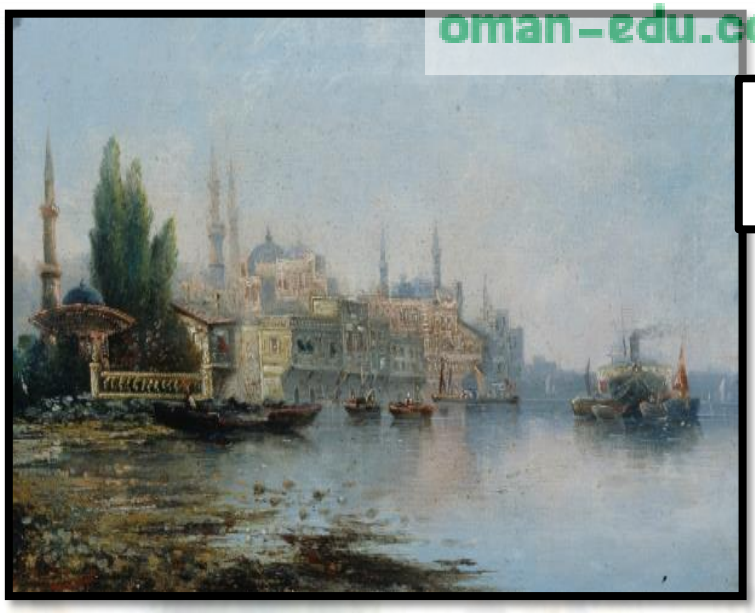

الـرحـلات الكـبـرى

اذكري أول الرحلات ؟

- الرحلات التي قام الفينيقيون في القرن السادس ق . م

oman-edu.com - موقع عُمان التعليمية

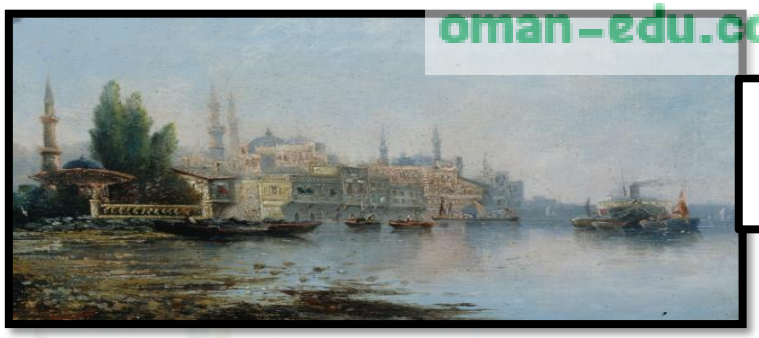

الـرحـلات الكـبـرى

حددي خط سير الرحلة الفينيقية ؟

- حول القارة الأفريقية ابتداء من أحد الموانئ المصرية المطلة على البحر الأحمر ومرورا بسواحل القارة الافريقية وصولا إلى مضيق جبل طارق والدخول إلى البحر الابيض المتوسط حتى وصولهم إلى مصر نقطة الانطلاق

oman-edu.com - موقع عُمان التعليمية

حددي خط سير الرحلة الفينيقية ؟

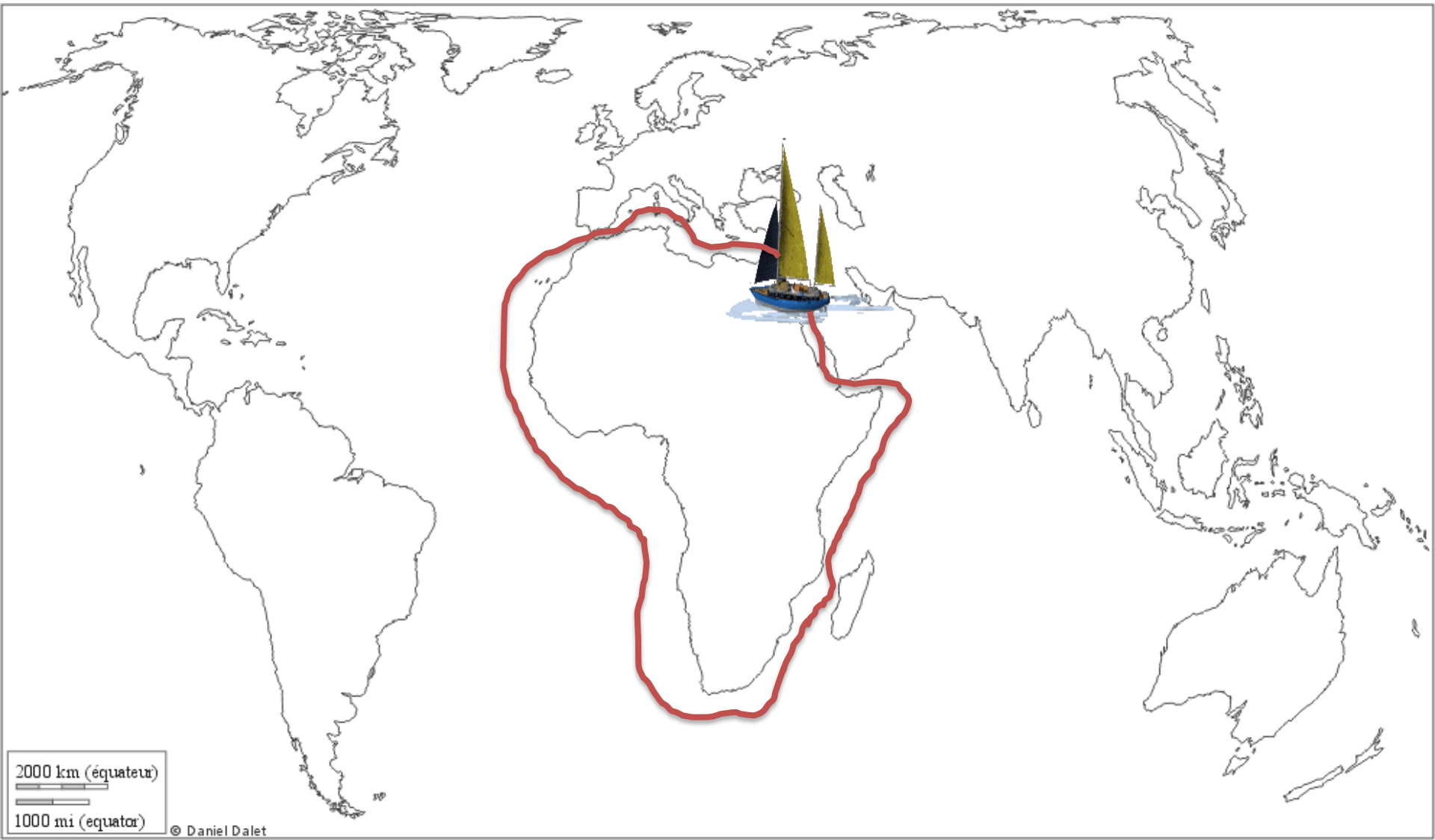

موقع عُمان التعليمية - oman-edu.com

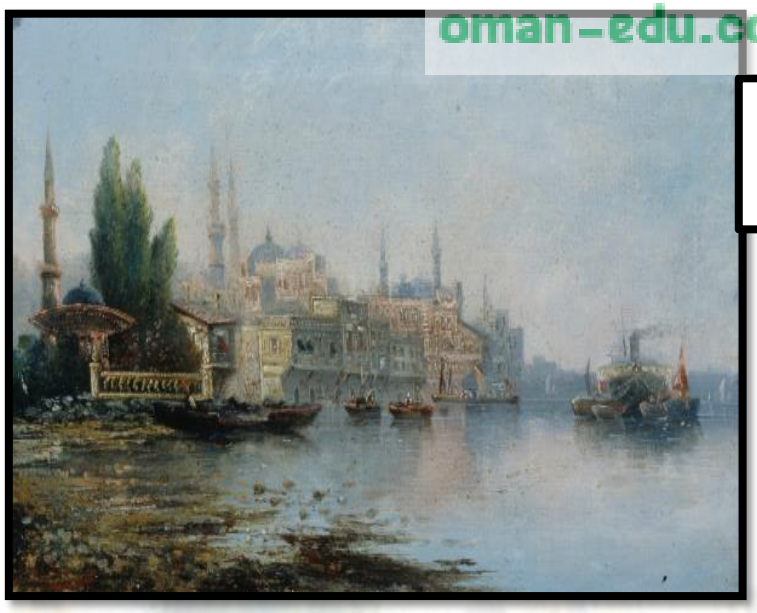

الـرحـلات الكـــبـــرى

بيني دلالات هذه الرحلة؟

- تدل على تطور الملاحة وتوالي الرحلات الاستكشافية

oman-edu.com - موقع عُمان التعليمية

نشاط

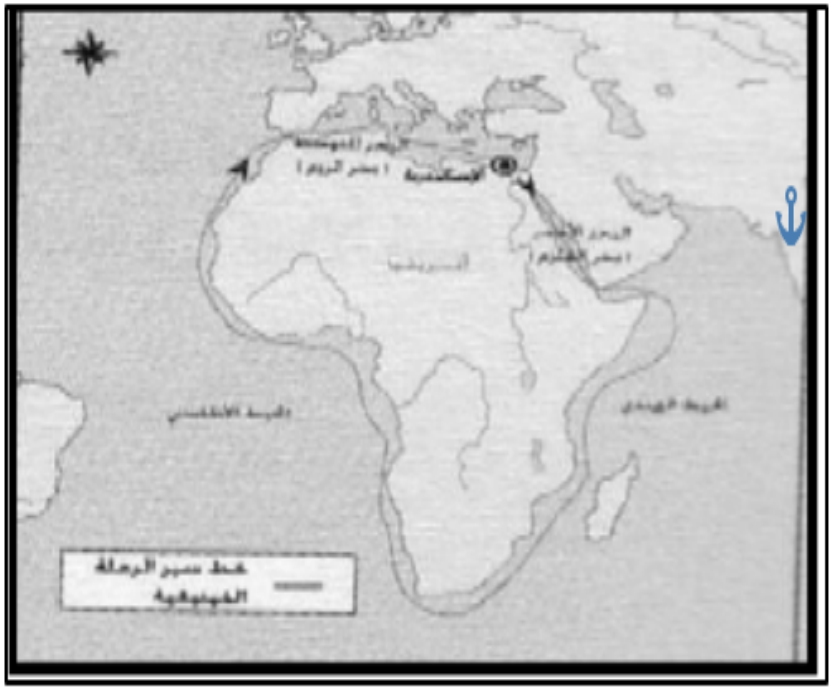

من خلال الخريطة التي أمامك والتي تمثل خط سير الرحلة الفينيقية قديما أجيبي عن التالي :

1 – سمي القارة التي دار حولها الفينيقيون؟ .....

2 – اذكري أهم المسطحات المائية التي مرت بها الرحلة؟

.....

3 – أعطي نتيجة واحة ترتبت حول هذه الرحلة؟

.....

4 – وضحي دلالة تمكن الفينيقيين على القيام بهذه الرحلة؟

موقع عُمان التعليمية - oman-edu.com

حددي على الخريطة الحضارات القديمة؟

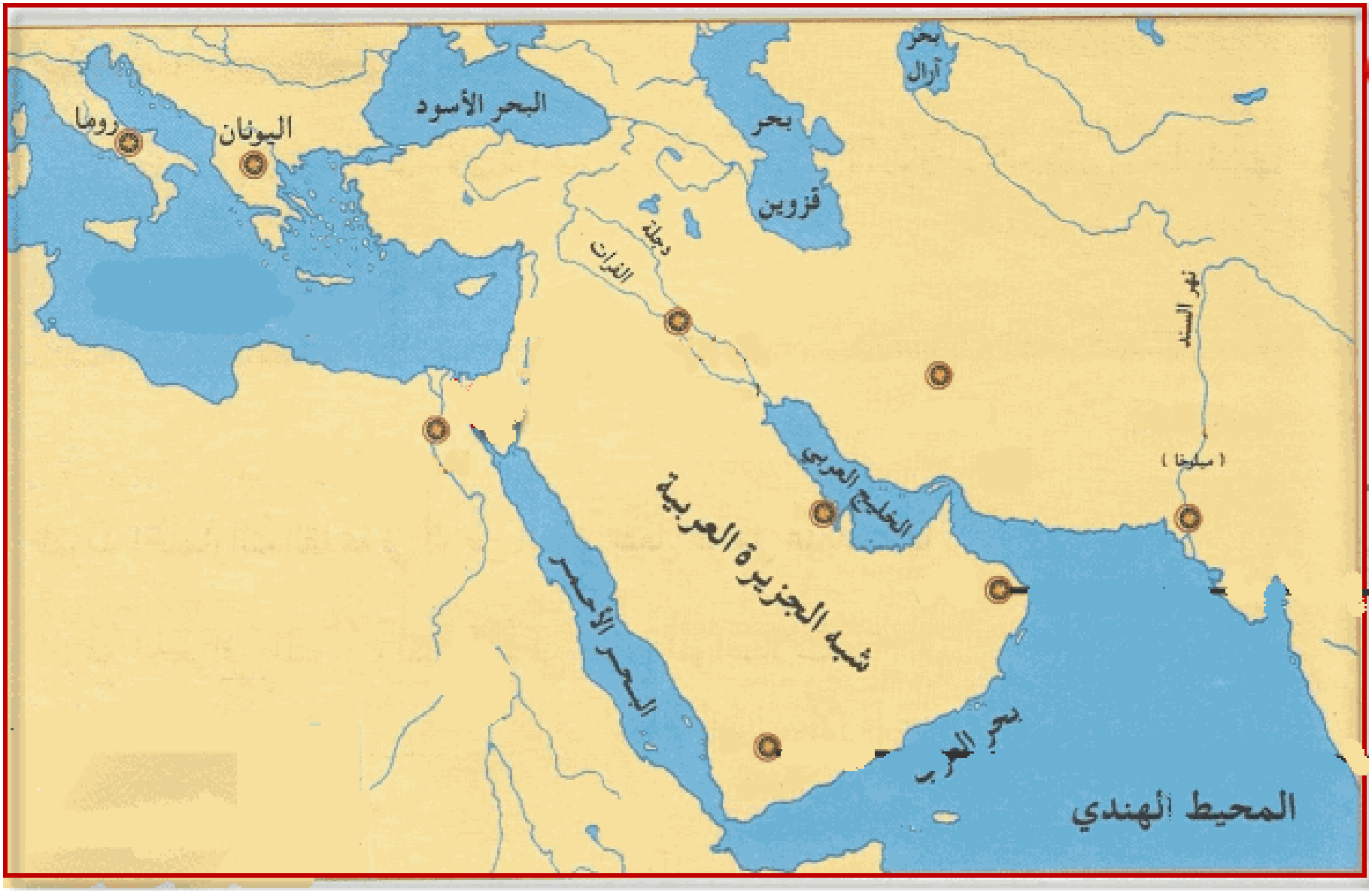

oman-edu.com - موقع عُمان التعليمية

تأثيرات التنافس بين الحضارات

سلبي

تأثيره بصورة سلبية على بعض النواحي السياسية والاجتماعية

إيجابي

التمازج والتواصل والأخذ والعطاء بين تلك الحضارات

مثـــل

الإنجاز الذي حققه الإسكندر المقدوني عندما أسس إمبراطورية شملت حضارات مختلفة عن الحضارة اليونانية كالحضارة الفرعونية في مصر وحضارات بلاد الشام والحضارتين الفارسية والهندية

موقع عُمان التعليمية - oman-edu.com

صاحب العبارة الشهيرة (الإنسان مدني بطبعه) ::

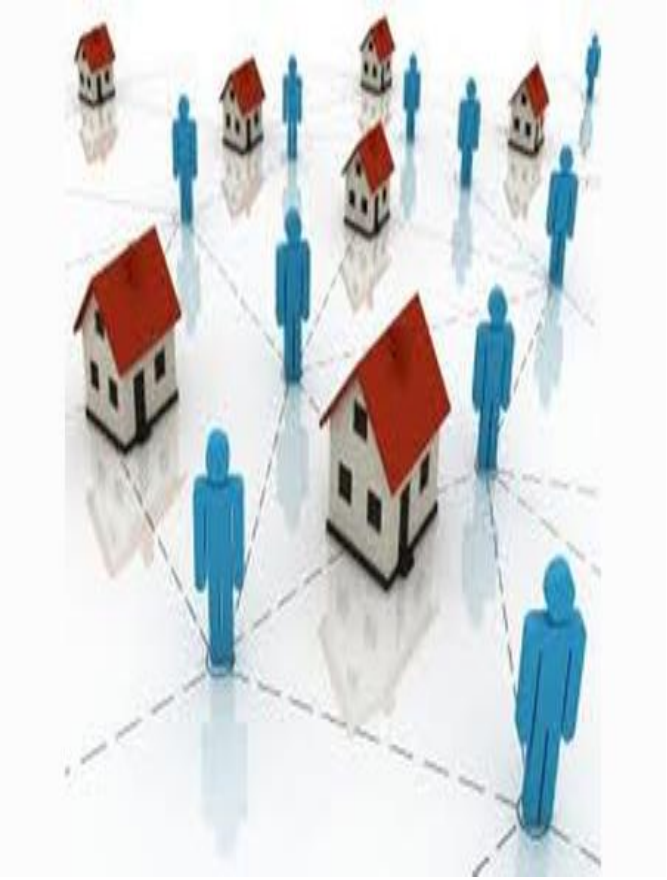

- أفلاطون
- سقراط
- ابن خلدون
- أرسطو

oman-edu.com - موقع عُمان التعليمية

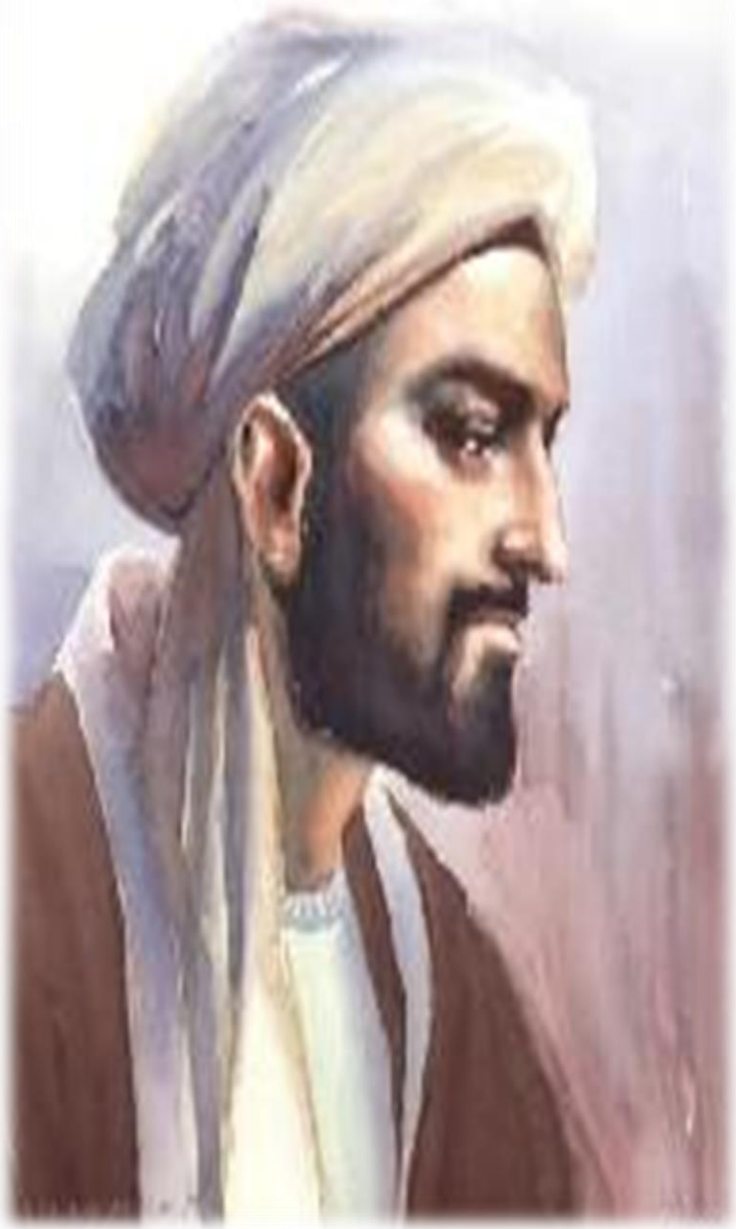

حللي العبارة الشهيرة لابن خلدون

(الإنسان مدني بطبعه) ؟

oman-edu.com – موقع عُمان التعليمية

صنفي الإنجازات الفكرية الآتية بحسب الشعوب التي تنسب إليها وفقا للجدول:

(استعمال الكتابة الهيروغليفية – ابتكار أول أبجدية مكونة من 22 حرفا – إضافة الأحرف الصوتية بدلا من الحركات التي تلفظ ولا تكتب – ابتكار الكتابة المسمارية)

الشعب	الإنجاز الفكري
السومريون	
المصريون	
الفينيقيون	
اليونانيين والرومان	

انجازات الحضارات عبر العصور المختلفة أدت إلى ظهور ما يسمى بـ

المنظومة الحضارية

oman-edu.com - موقع عُمان التعليمية

استنتجي مفهوم المنظومة الحضارية ؟

تراكم الإنجازات الحضارية التي كونتها الشعوب والحضارات عبر العصور المختلفة مثل حضارات بلاد الرافدين وشبه الجزيرة العربية وحضارات وادي النيل وحضارات الهند والصين والتي شهدت تطورا واضحا للفكر البشري وتواصل الإنجاز بقيام الحضارة اليونانية ومن بعدها الحضارة الإسلامية

oman-edu.com - موقع عُمان التعليمية

حددي الحضارات على الخريطة

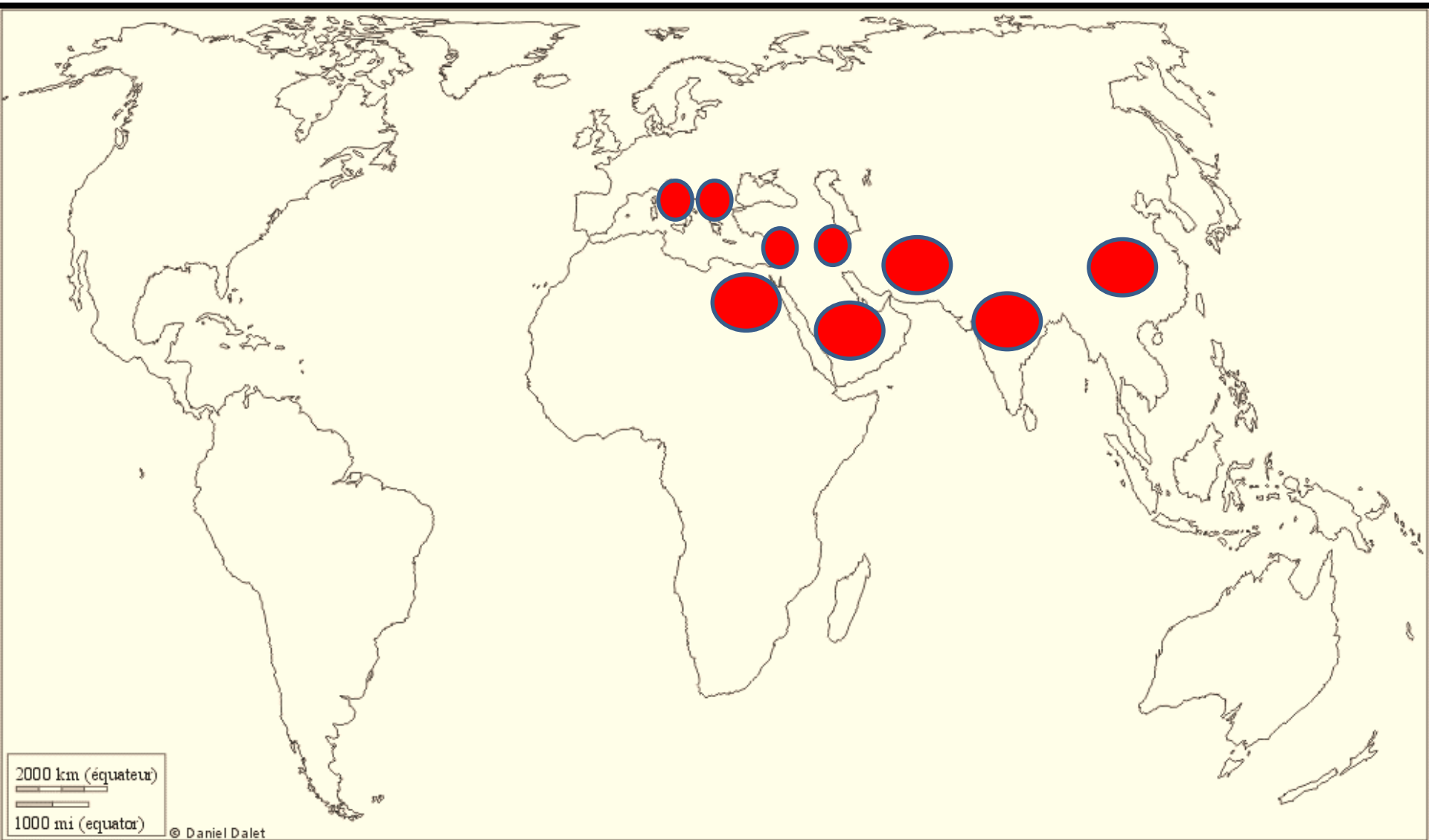

oman-edu.com - موقع عُمان التعليمية

في رأيك أي من هذه الحضارات كان لها الدور الأكبر في تاريخ البشرية ؟ مع التعليل ؟

الحضارة الإسلامية

الحضارة الإسلامية نقلت البشرية إلى مراحل مهمة للغاية

oman-edu.com - موقع عُمان التعليمية

حيث وضعت الأصول الأولى لمعظم العلوم والتقنيات التي نشهدها اليوم ونتج عنها إشعاع حضاري أفاد العالم باسره وأوروبا بصفة خاصة **(عرض مرئى)**

[redacted]

موقع عُمان التعليمية - oman-edu.com

بدأ العالم ينتقل إلى عصر حضاري جديد اتسم بالسرعة المذهلة ليصل من الآلة البسيطة إلى الاتصالات ثم الذرة والكمبيوتر والهندسة الوراثية

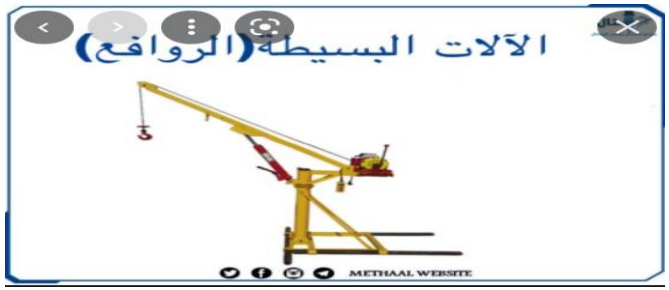

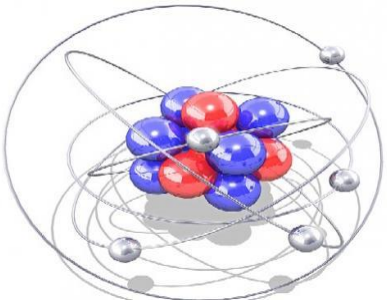

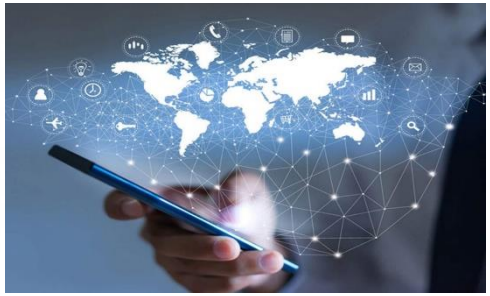

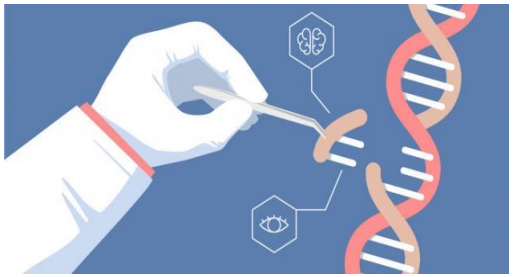

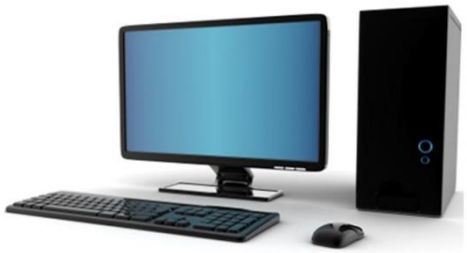

تعلم :

يقصد بالهندسة الوراثية

(Genetic Engineering) :

«تعديل الجينات للكائن الحي من خلال عملية نقل الجينات بين الكائنات المختلفة».

يوسف البحري، التحديات العربية، ص١٧٥.

oman-edu.com - موقع عُمان التعليمية

حللي هذه العبارة : « أصبحنا نعيش مرحلة استثنائية من التاريخ البشري »

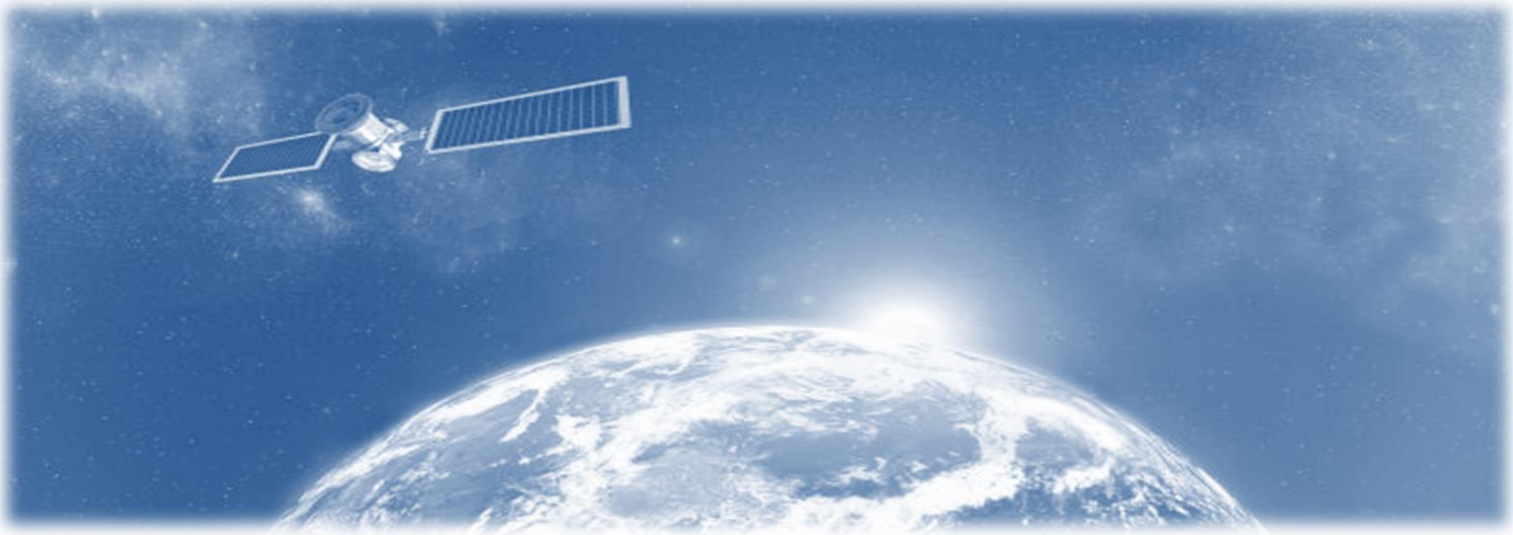

باعتبار هذه المرحلة تتسم بالتسارع بفعل الثورة العلمية والتقنية التي تجتاح العالم في مجالات الفضاء والاستشعار عن بعد والحاسبات الآلية والبث التلفزيوني عبر الفضائيات

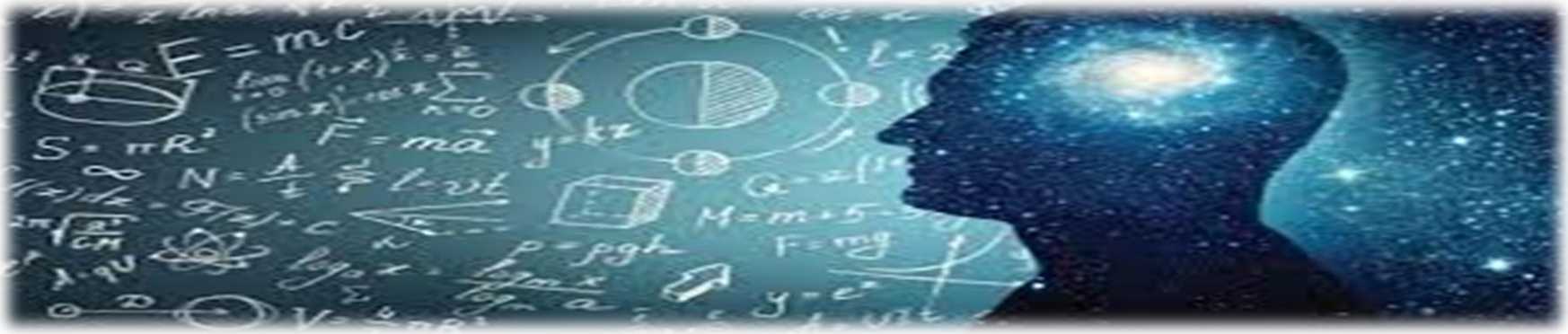

يشهد العصر الراهن نحو الاستثمارات الضخمة في مجال العلم وبحوث التطوير

أعطى أمثلة لذلك ؟

عن طريق الشركات عابرة الحدود والقارات

عن طريق الدول والمجتمعات

التي تولي العلم والتقنية أولوية في خططها التنموية تداركا منها لمسايرة عصر الحضارة التقنية وتطبيقاتها المثيرة التي ستضع بصماتها بشدة على نوعية الحياة في المستقبل

موقع عُمان التعليمية - oman-edu.com

الشركة المتعددة الجنسيات (بالإنجليزية: Multinational Corporation أو MNC أو Multinational Enterprise أو MNE)، هي شركة ملكيتها تخضع لسيطرة جنسيات متعددة كما يتولى إدارتها أشخاص من جنسيات متعددة وتمارس نشاطها في بلدان أجنبية متعددة على الرغم من أن إستراتيجياتها وسياساتها وخطط عملها تصمم في مركزها الرئيسي الذي يوجد في دولة معينة تسمى الدولة الأم Home Country، إلا أن نشاطها يتجاوز الحدود الوطنية والإقليمية لهذه الدولة وتتوسع في نشاطها إلى دول أخرى تسمى الدول المضيفة Host Countries. ولكن في مرحلة لاحقة رأت لجنة العشرين، والتي شكلتها اللجنة الاقتصادية والاجتماعية بالأمم المتحدة في تقريرها الخاص بنشاط هذا النوع من الشركات إن يتم استخدام كلمة Transnational بدلاً من كلمة Multinational وكلمة Corporation بدلاً من كلمة Enterprise، واتضح بأن هذه الشركات تعتمد في أنشطتها على سوق متعدد الدول، كما أن

موقع عُمان التعليمية - oman-edu.com

نماذج أسئلة اختبارات نهائية

١) الجدول الصحيح الذي يمثل مناطق الشرق الأدنى القديم:

مصر
العراق
بلاد الشام
بلاد فارس

الهند
العراق
بلاد فارس
بلاد السند

مصر
اليمن
السودان
بلاد السند

السودان
الهند
بلاد الشام
اليمن

٢) الانجاز الحضاري الذي اعتبر بداية للعصور التاريخية:

- اكتشاف النار.
- ظهور العملات.
- اختراع الكتابة.
- اكتشاف الزراعة.

oman-edu.com - موقع عُمان التعليمية

٢٠) اكتب اسم المصطلح الصحيح أمام كل عبارة من العبارات في الجدول الآتي:

	العبارة	المصطلح
أ	ثمرة كل جهد يقوم به الإنسان لتحسين ظروف حياته المادية والمعنوية سواء بقصد أو دون قصد وتشمل جانبين: مادي ومعنوي.	_____ _____

٢) صاحب نظرية التحدي والاستجابة:

- ☐ أفلاطون.
- ☐ توينبي.
- ☐ أرسطو.
- ☐ آدم سميث.

٢) الدولة التي انطلقت منها الرحلة الفينيقية حول القارة الأفريقية في القرن السادس قبل الميلاد:

- ☐ مصر.
- ☐ عمان.
- ☐ اليمن.
- ☐ العرق.

موقع عُمان التعليمية - oman-edu.com

٢٢) أكمل السلم التاريخي التالي بالعبارات الواردة بين القوسين للتطور الحضاري في المجال السياسي من **الأقدم إلى الأحدث**.

(تحديد السلطة المنظمة / ظهور القوانين / التنظيم وتعيين الزعيم / إقرار العادات والتقاليد).

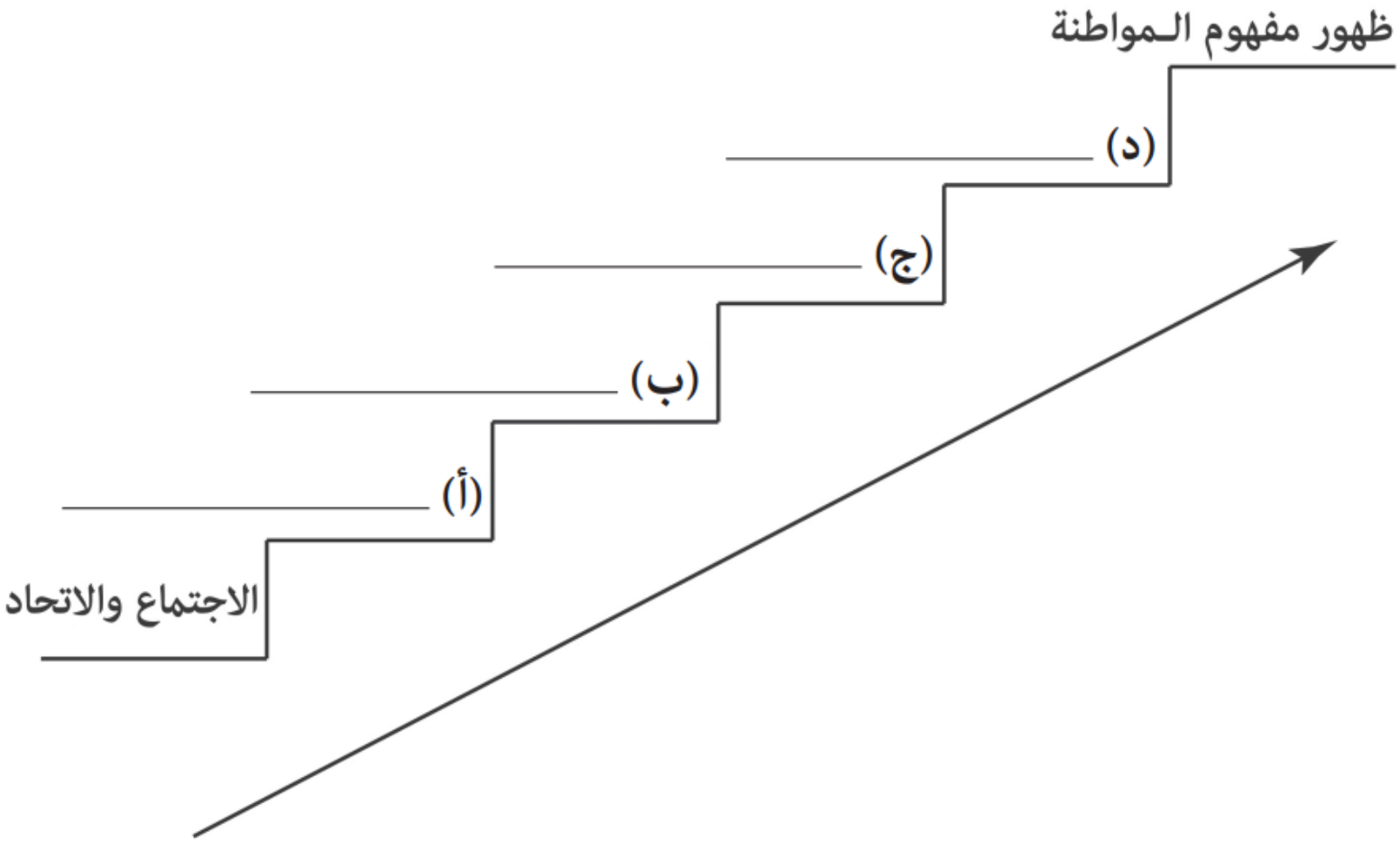

موقع عُمان التعليمية - oman-edu.com

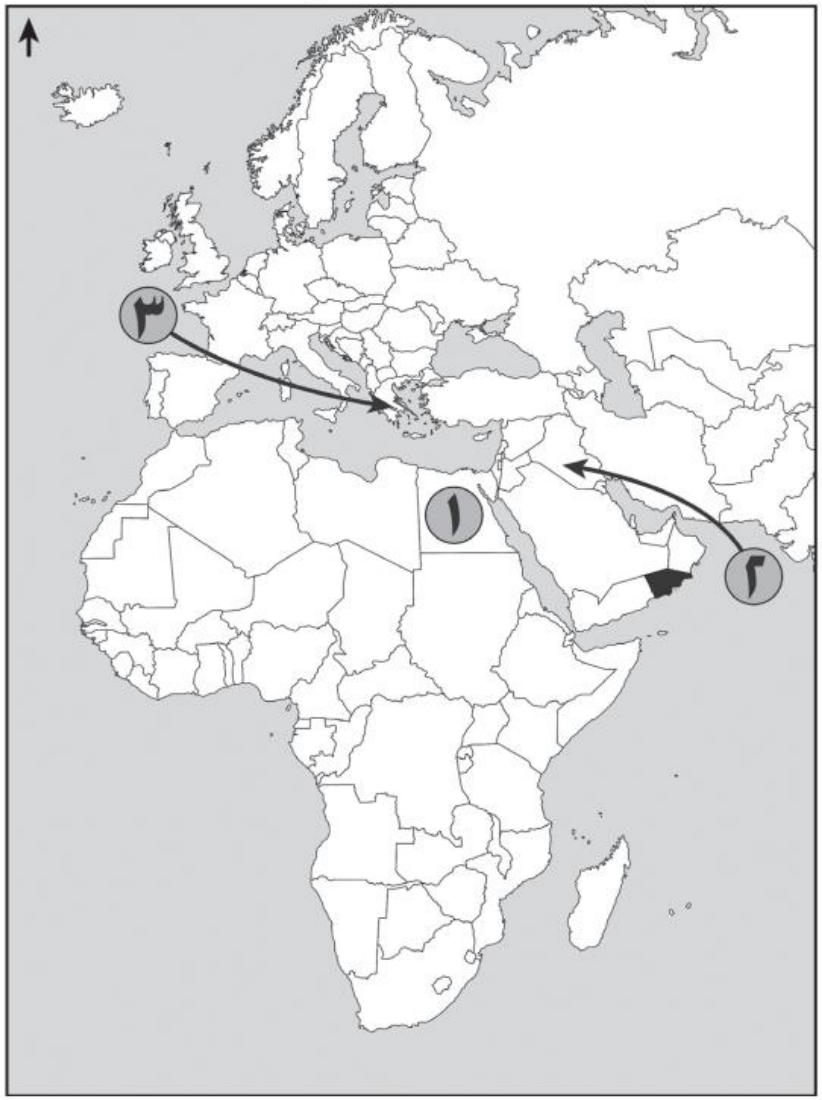

أ. ما الرقم الذي يشير إلى الدولة التي ظهر فيها مفهوم المواطنة أول مرة؟

موقع عُمان التعليمية - oman-edu.com

٢٧)

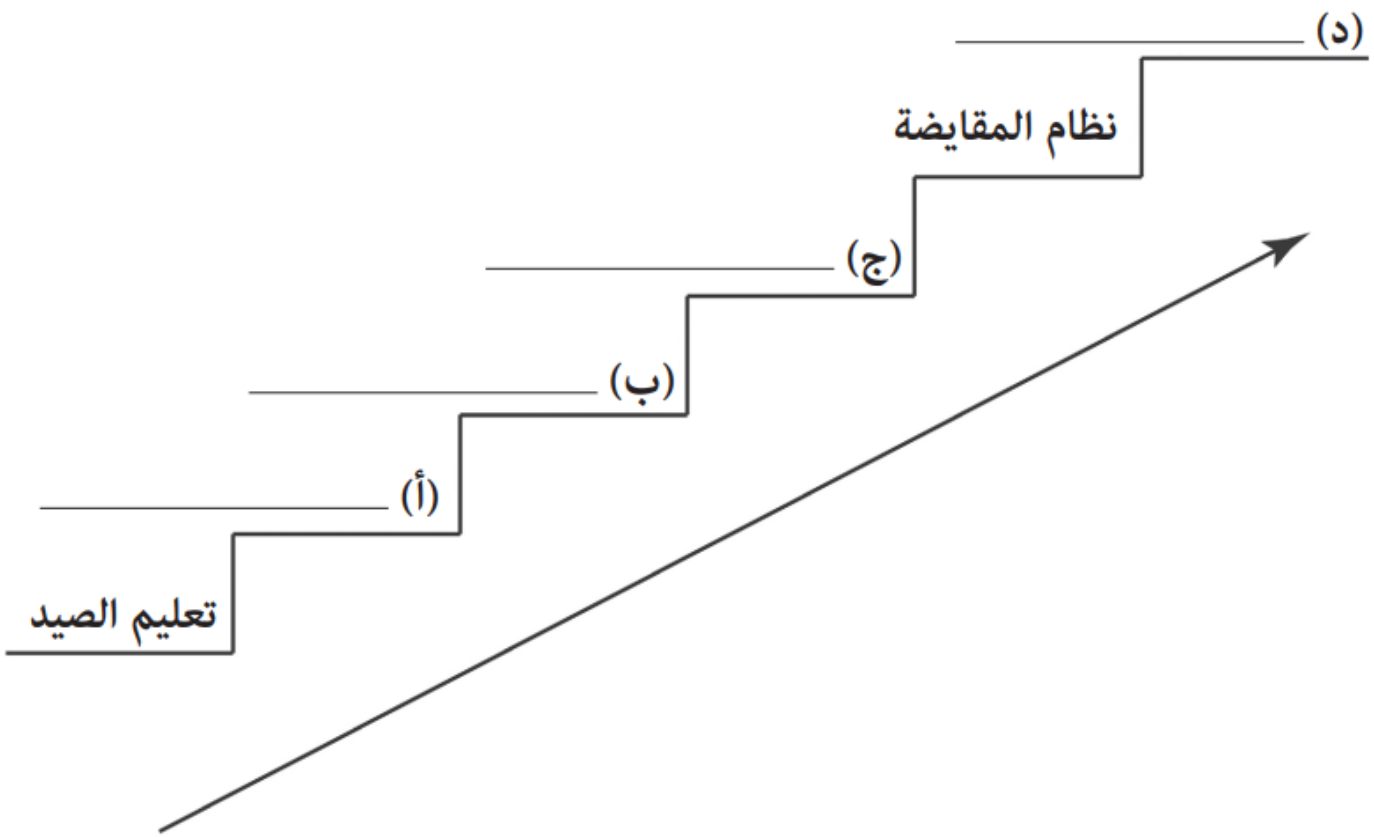

أكمل السلم التاريخي التالي بالجمل الواردة بين القوسين للتطور الحضاري في المجال الاقتصادي **من الأقدم الى الأحدث.**

(أدوات الحياكة / استئناس الحيوانات / اكتشاف الزراعة / ظهور العملات)

٥)

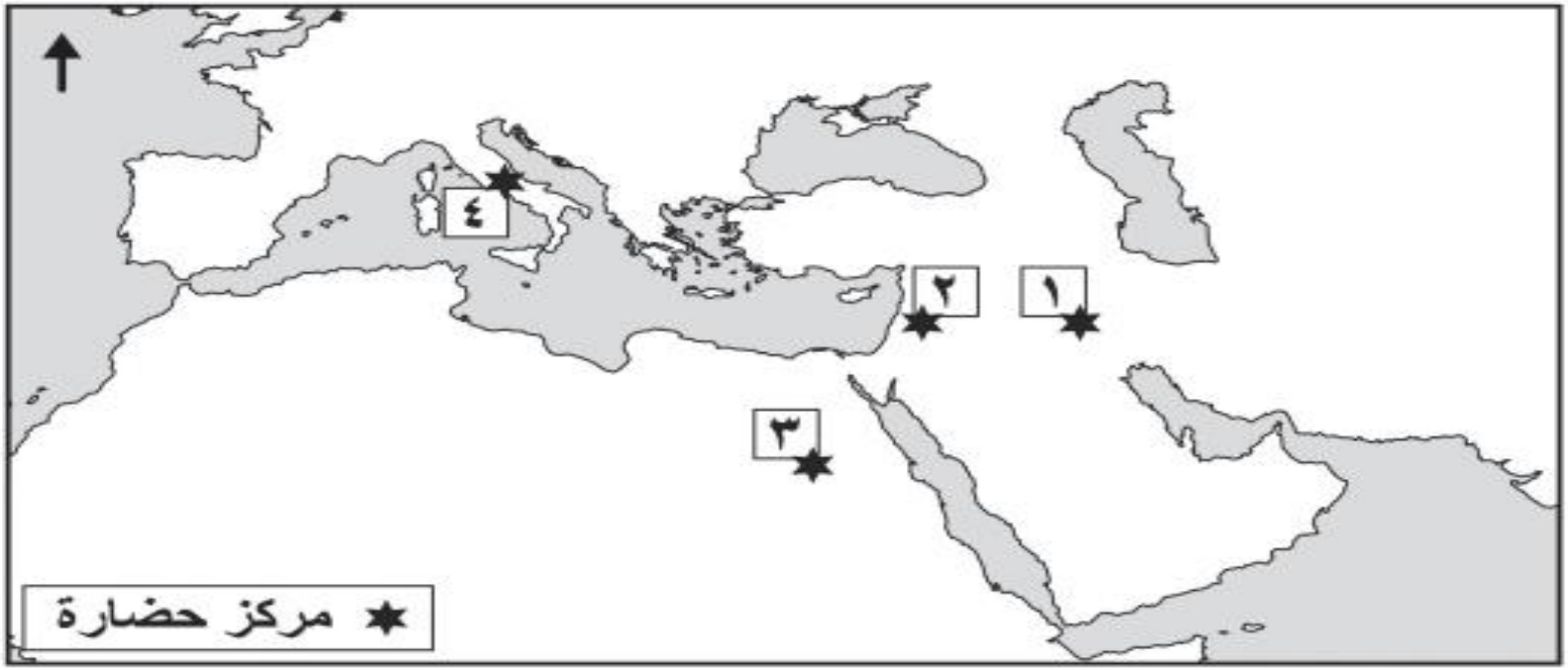

الجدول الصحيح الذي يُشير الإنجازات الفكرية لمراكز الحضارات القديمة حسب الأرقام الظاهرة في الخريطة:

موقع عمان التعليمية - oman-edu.com

مركز الحضارة	الإنجاز الفكري(الكتابة)
١	المسمارية
٢	أول أبجدية
٣	الهيروغليفية
٤	إضافة الأحرف الصوتية للأبجدية

مركز الحضارة	الإنجاز الفكري(الكتابة)
١	الهيروغليفية
٢	أول أبجدية
٣	المسمارية
٤	إضافة الأحرف الصوتية للأبجدية

مركز الحضارة	الإنجاز الفكري(الكتابة)
١	المسمارية
٢	الهيروغليفية
٣	أول أبجدية
٤	إضافة الأحرف الصوتية للأبجدية

مركز الحضارة	الإنجاز الفكري(الكتابة)
١	أول أبجدية
٢	المسمارية
٣	الهيروغليفية
٤	إضافة الأحرف الصوتية للأبجدية

موقع عُمان التعليمية - oman-edu.com

١٧)

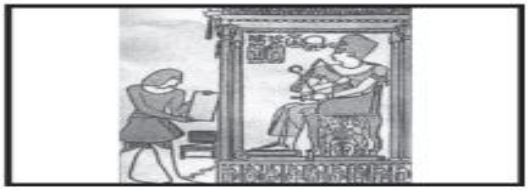

ادرس الأشكال الآتية والتي تمثل [illegible] أجب عن الأسئلة التي تليها:

الوزير

١

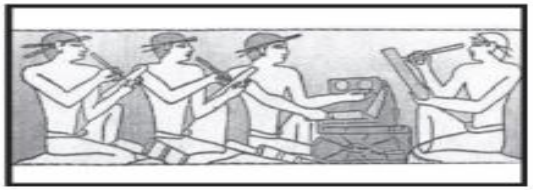

المعلم

٢

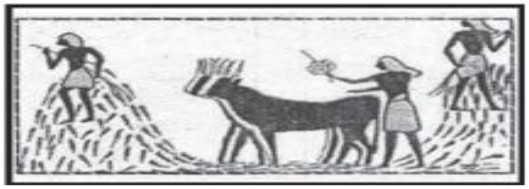

المزارع

٣

أ. (١) استنتج مجالات الإنجاز البشري التي يشير إليها الشكلان:

رقم (١) _____

_____

رقم (٢) _____

_____

(٢) ما أهمية الإنجاز الذي يشير إليه الشكل رقم (٣)؟

(١) _____

_____

(٢) _____

_____

ب. اذكر اثنين مما يأتي:

(١) النتائج التي ترتبت على استقرار الإنسان منذ عصور ما قبل التاريخ في مستوطنات بسيطة.

_____

_____

موقع عُمان التعليمية - oman-edu.com

٢) الحضارة التي لا تنتمي لمنطقة الشرق الأدنى القديم:

- ▭ المصرية.
- ▭ بلاد فارس.
- ▭ الصينية.
- ▭ بلاد الرافدين.

٨) أقدم المناطق التي عرفت الكتابة في الوطن العربي مع منتصف الألف الرابعة ق. م:

- ▭ اليمن.
- ▭ بلاد الرافدين.
- ▭ بلاد الشام.
- ▭ مصر.

١١) العامل الحضاري الأكثر تأثيرا في ابتكار الإنسان العماني لنظام الأفلاج:

- ▭ البيئة.
- ▭ الزمن.
- ▭ فكر الإنسان.
- ▭ التجمعات السكانية.

موقع عُمان التعليمية - oman-edu.com

١٩)

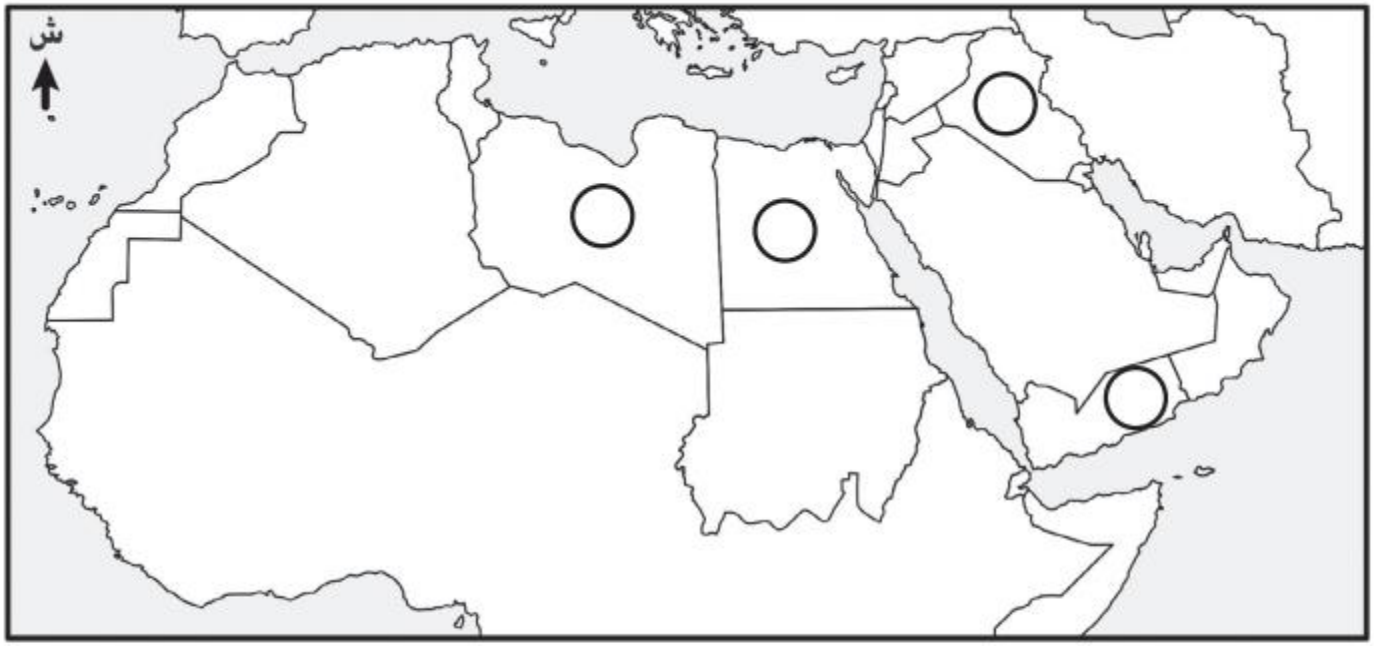

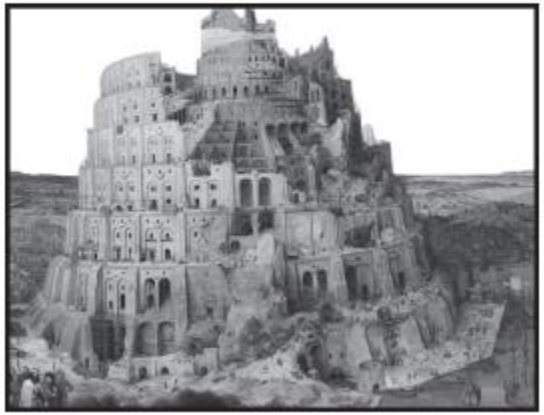

أ. اكتب في ◯ على الخريطة الآتية أرقام ما تشير إليه العبارات التي تليها:

١- حضارة قديمة ينتمي إليها المنجز العمراني الظاهر في الصورة المقابلة حسب تخيل الفنان بروجل.

٢- دولة من مؤسسي منظمة الأوابك.

موقع عُمان التعليمية - oman-edu.com

٢) الجدول الصحيح الذي يربط بين الشخصيات والأفكار التي ارتبطت بهم:

ابن خلدون	صاحب نظرية التحدي والاستجابة
أفلاطون	صاحب نظرية المدينة الفاضلة
توينبي	الإنسان مدني بطبعه

ابن خلدون	صاحب نظرية المدينة الفاضلة
أفلاطون	صاحب نظرية التحدي والاستجابة
توينبي	الإنسان مدني بطبعه

ابن خلدون	صاحب نظرية التحدي والاستجابة
أفلاطون	الإنسان مدني بطبعه
توينبي	صاحب نظرية المدينة الفاضلة

ابن خلدون	الإنسان مدني بطبعه
أفلاطون	صاحب نظرية المدينة الفاضلة
توينبي	صاحب نظرية التحدي والاستجابة

٣) المسطرة الزمنية الصحيحة لمراحل تطور الكتابة عبر العصور التاريخية المختلفة:

موقع عُمان التعليمية - omanedu.com

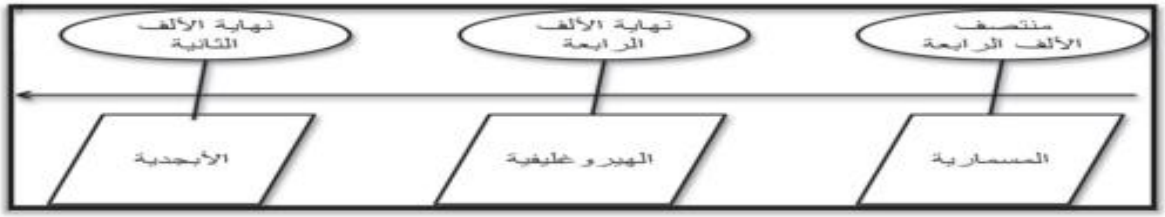

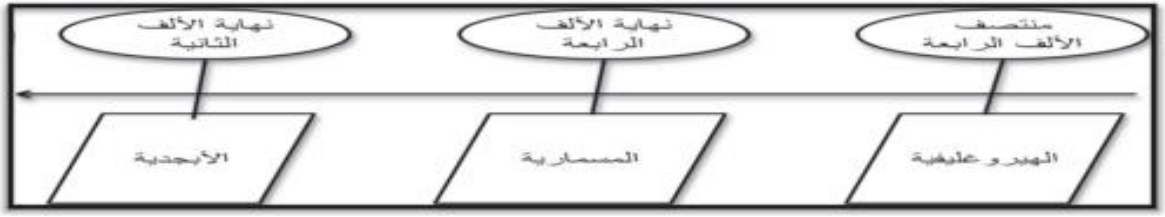

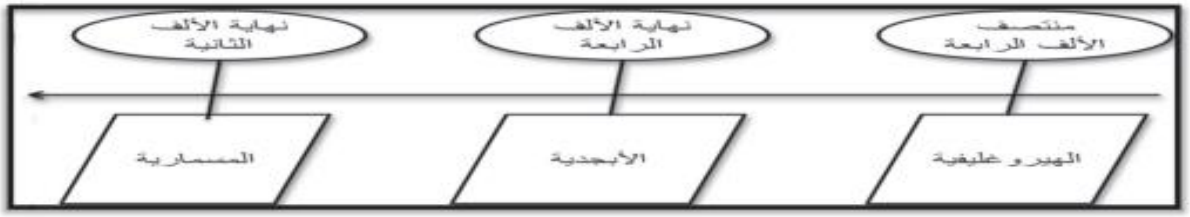

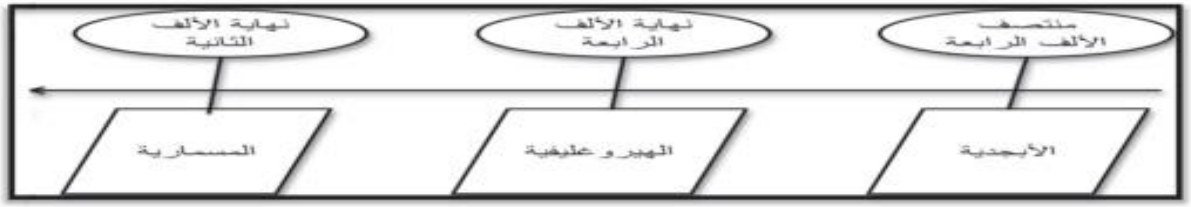

موقع عُمان التعليمية - oman-edu.com

ب. اذكر اثنين مما يأتي:

(١) الإنجازات الحضارية للإنسان في المجال الاقتصادي قديمًا.

---

١)

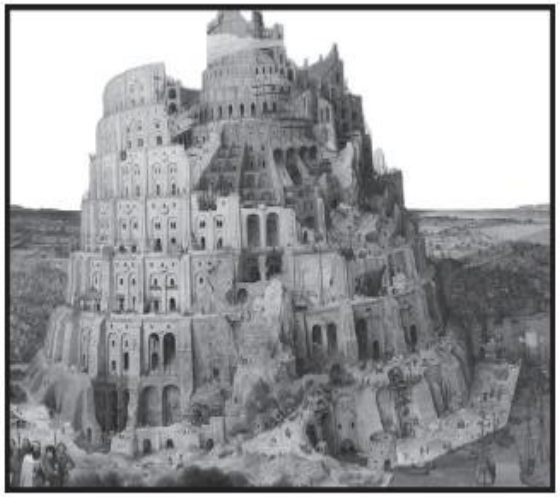

الحضارة التي ينسب إليها المعلم الواضح في الصورة المقابلة:

- ☐ بلاد الشام.
- ☐ بلاد فارس.
- ☐ بلاد الرافدين.
- ☐ مصر الفرعونية.

oman-edu.com - موقع عُمان التعليمية

٢١)

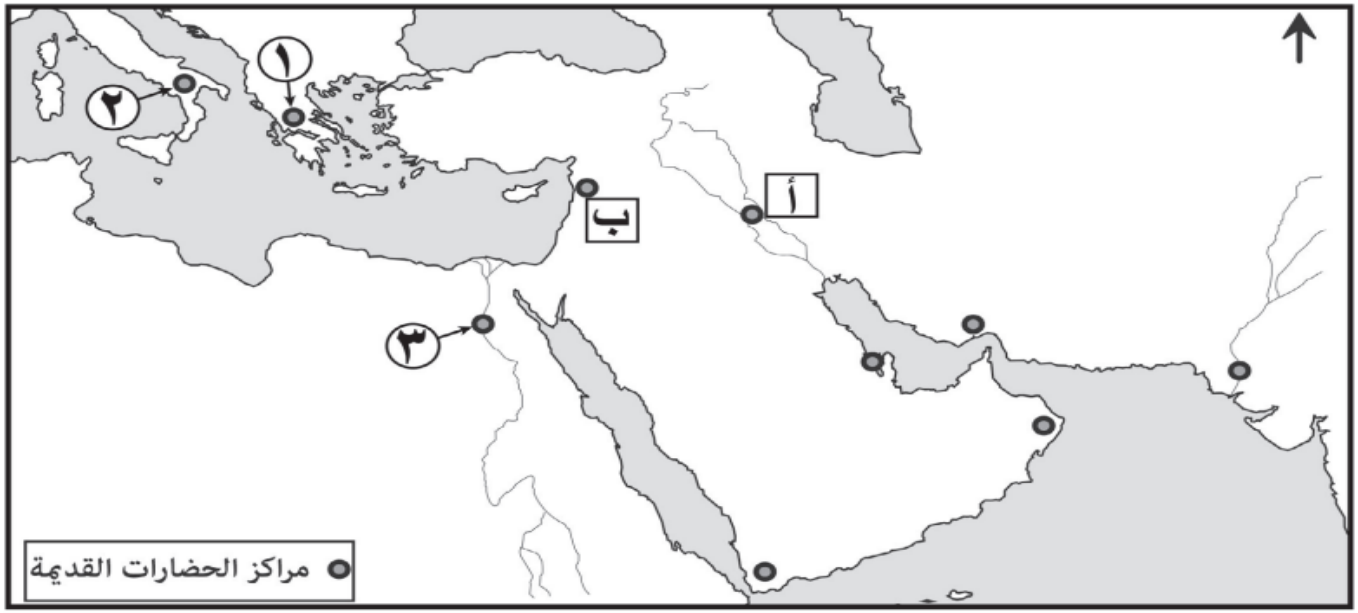

أ. ادرس خريطة مراكز الحضارات القديمة، ثم أجب عن الأسئلة التي تليها:

(١) الرمز الذي يشير إلى مواقع التمدن الآتية:

رأس شمرا: ▭ (أ) ▭ (ب) (ظلل الإجابة الصحيحة)

تل الحريري: ▭ (أ) ▭ (ب) (ظلل الإجابة الصحيحة)

(٢) ما الرقم الذي يشير إلى مركز الحضارة الرومانية القديمة؟ (_____)

موقع عُمان التعليمية - oman-edu.com

٤)

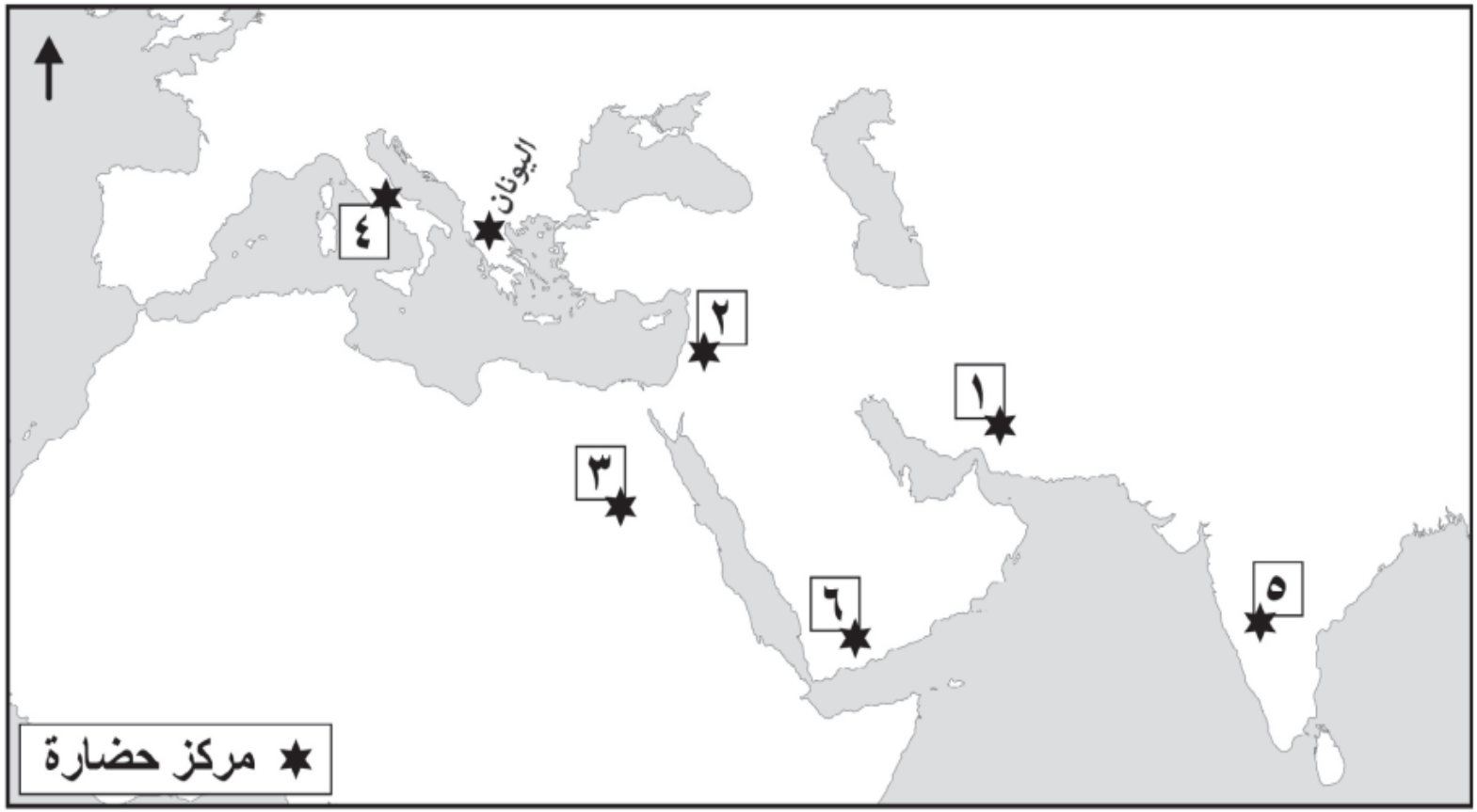

الأرقام الصحيحة التي تمثّل الحضارات التي شملتها إمبراطورية الإسكندر المقدوني حسب الأرقام الظاهرة في الخريطة:

- ١، ٢، ٣، ٥
- ١، ٢، ٣، ٤
- ١، ٤، ٥، ٦
- ٢، ٣، ٤، ٥

oman-edu.com - موقع عُمان التعليمية

٢١)

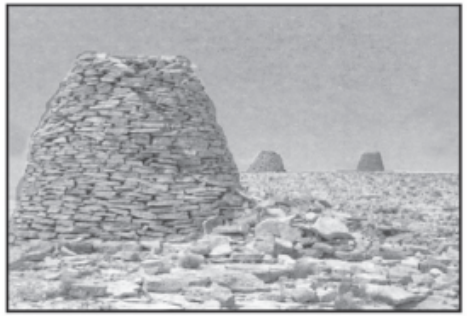

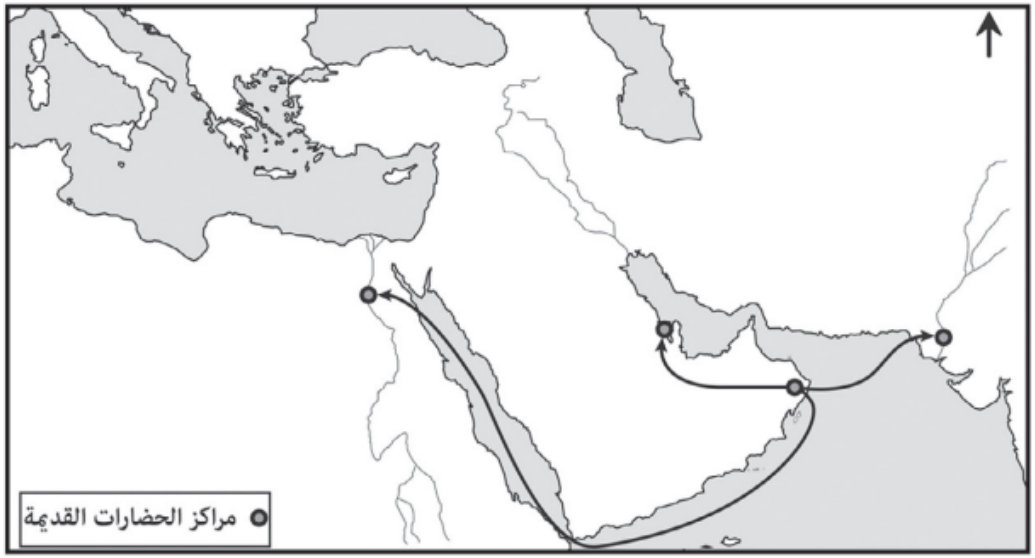

ادرس الخريطة والصورة التي أمامك، ثم أجب عن الأسئلة التي تليهما:

أ. استنتج الدلالات التاريخية التي تشير إليها الصورة:

ب. ما نوع العلاقات التي ارتبطت بها عمان مع الأقاليم التي تشير إليها الأسهم في الخريطة؟

موقع عُمان التعليمية - oman-edu.com

٨) الشكل الصحيح لمسار الرحلة الفينيقية حول القارة الأفريقية في القرن ٦ ق.م.:

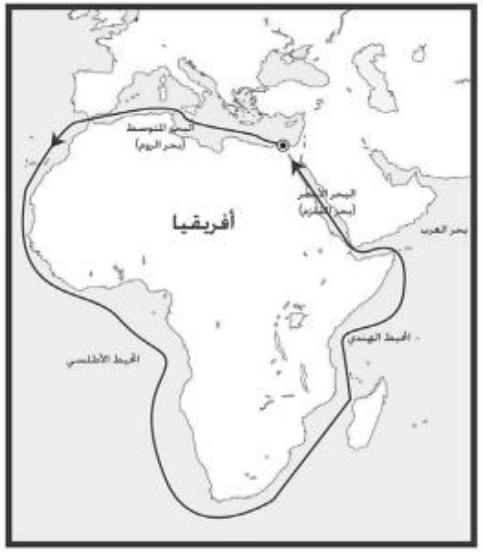

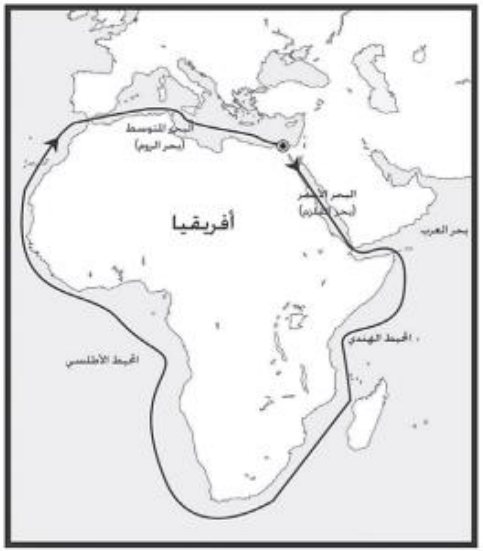

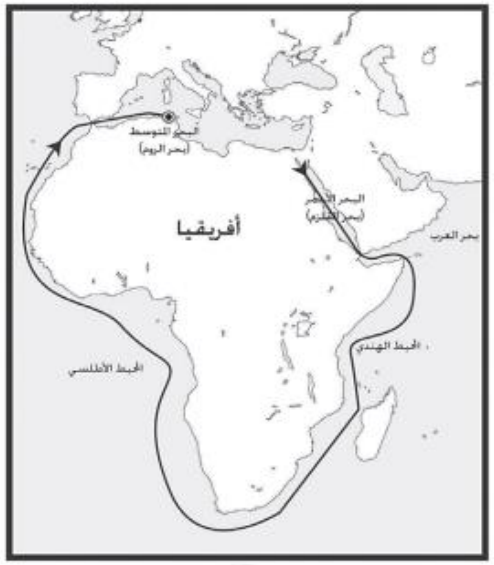

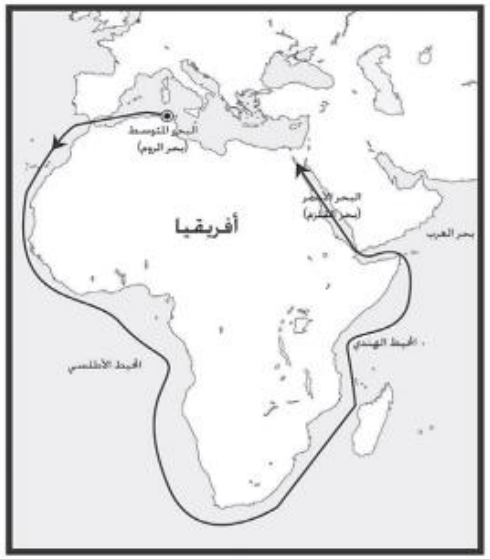

موقع عُمان التعليمية - oman-edu.com

١٨) صنف جميع المنجزات الحضارية الآتية: (المقايضة، الرحلات الكبرى، الفنون، نظام الحكم) إلى المجال الذي تنتمي إليه:

المجال	المنجزات الحضارية التي تنتمي إليه
السياسي	
الاقتصادي	
الفكري	

أ. ما الحلول التي أوجدها الإنسان للتغلب على المشكلات الآتية؟

م	المشكلة	الحل
١	صعوبة نظام المقايضة في عملية التبادل التجاري في العصور الحجرية	
٢	ضعف الإنتاج الزراعي بسبب اتباع الأساليب التقليدية في الزراعة	

موقع عُمان التعليمية - oman-edu.com

١) الصورة التي تشير إلى الإنجاز الحضاري الذي يعد بداية للعصور التاريخية:

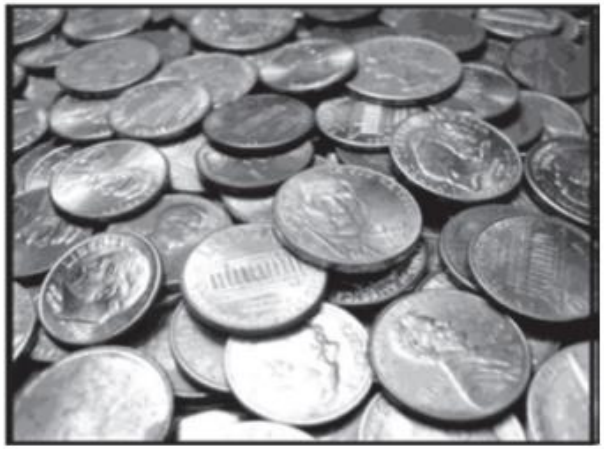

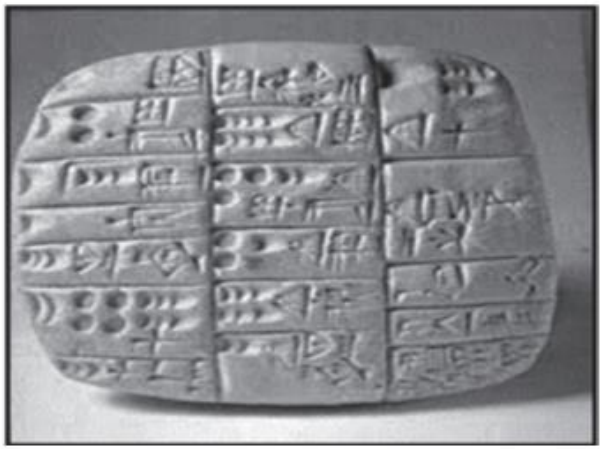

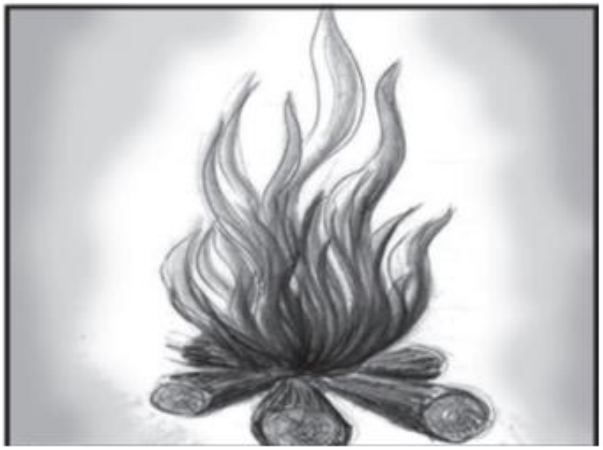

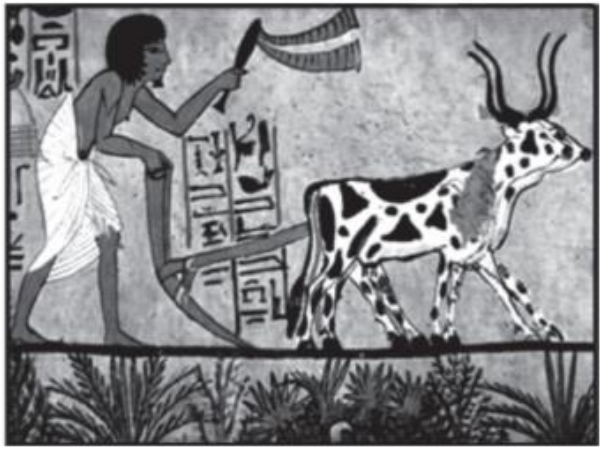

موقع عُمان التعليمية - oman-edu.com

٦) الخريطة التي توضح مسار الرحلة الفينيقية البحرية في القرن السادس قبل الميلاد:

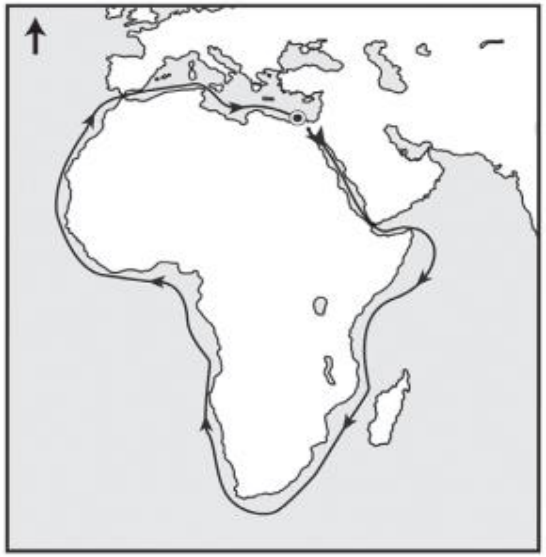

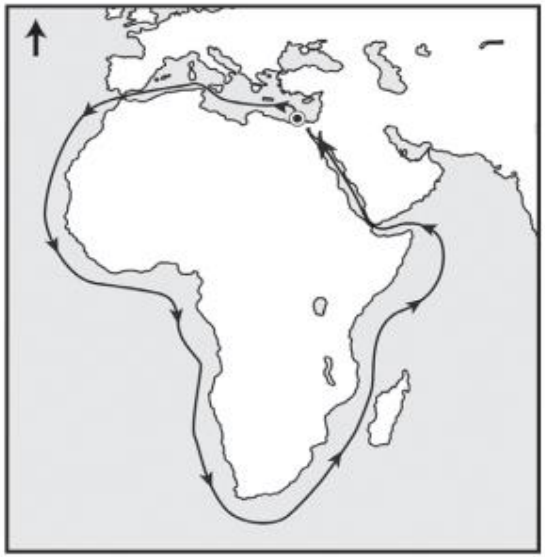

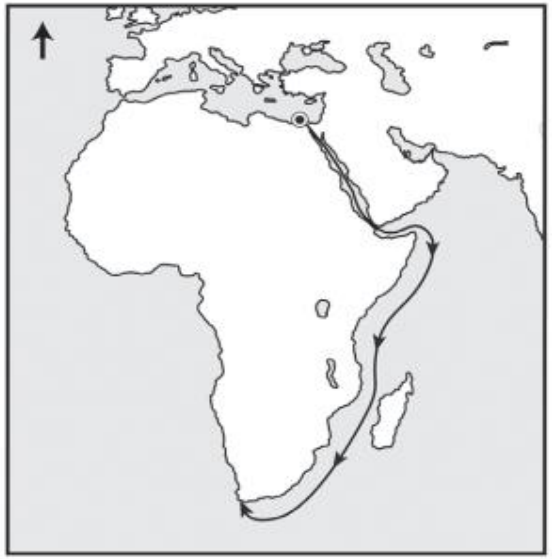

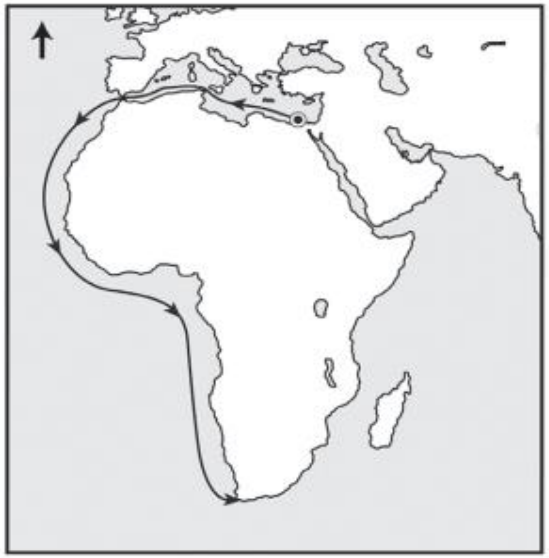

موقع عُمان التعليمية - oman-edu.com

٥) الشكل الصحيح الذي يمثل المناطق التي يشملها الشرق الأدنى القديم:

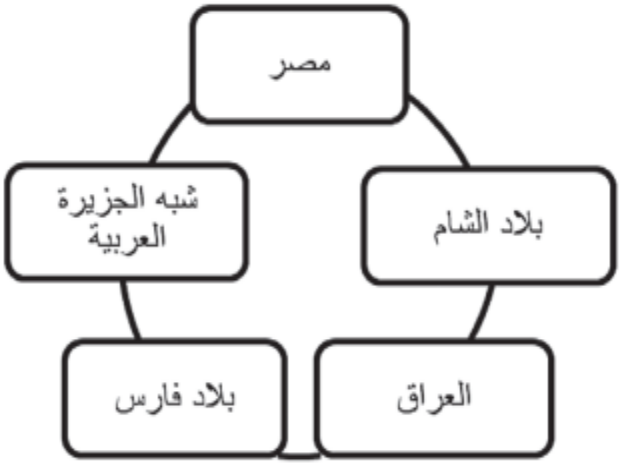

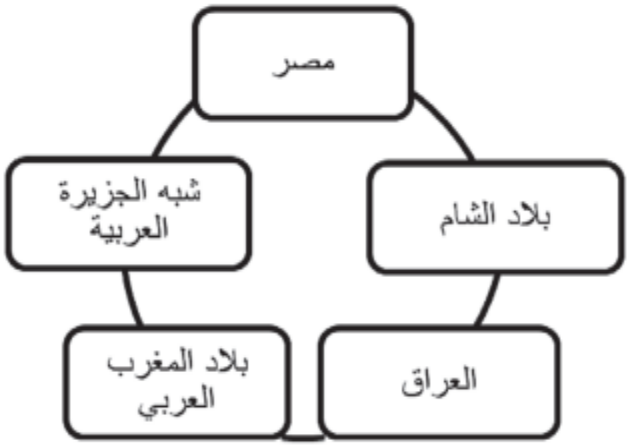

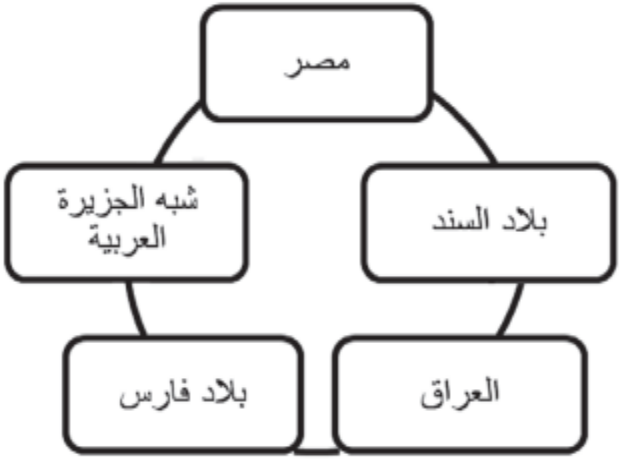

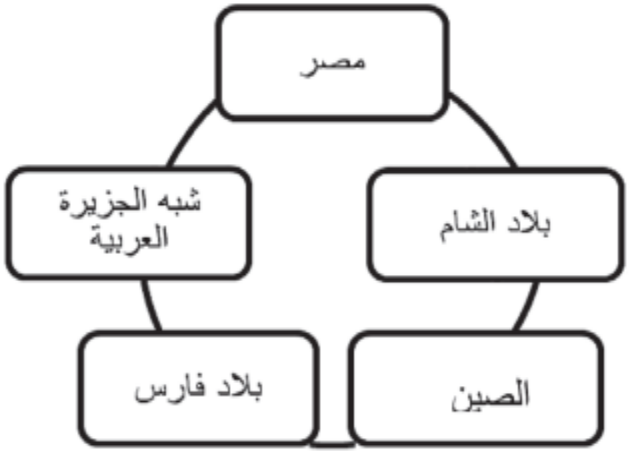

موقع عُمان التعليمية - oman-edu.com

١٣) الدولة التي أنطلقت من أحد موانئها الرحلة الفينيقية البحرية في القرن السادس قبل الميلاد:

- ☐ عُمان.
- ☐ مصر.
- ☐ اليمن.
- ☐ العراق.

أ. صنّف المنجزات الحضارية البشرية الواردة بين القوسين حسب المجال الذي تنتمي إليه في الجدول التالي:

(أنظمة الحكم - العملات - المواطنة - المقايضة)

السياسي	الاقتصادي
_____	_____
_____	_____

موقع عُمان التعليمية - oman-edu.com

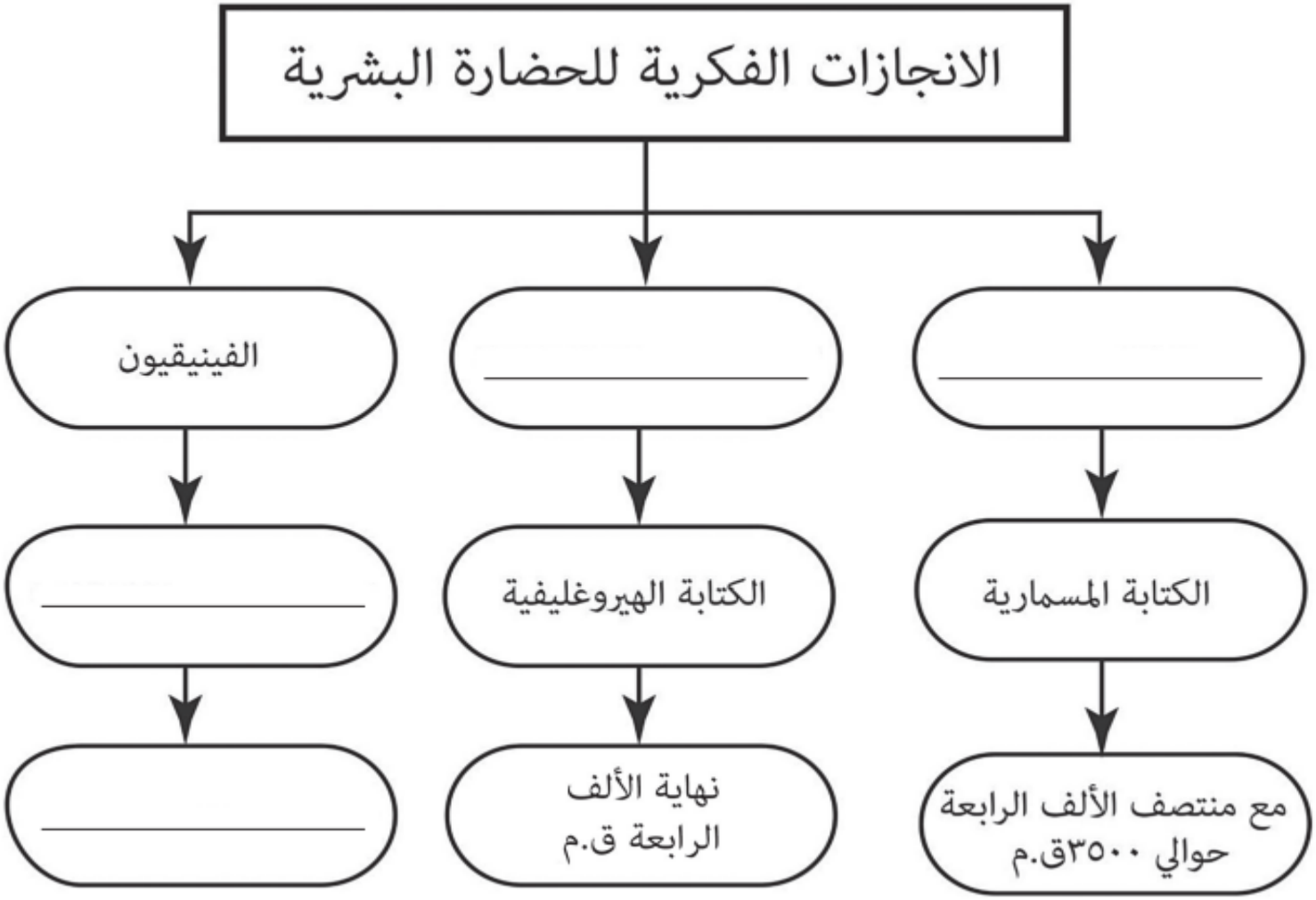

ب. أكمل خريطة المفاهيم الآتية:

موقع عُمان التعليمية - oman-edu.com

١) الحضارة التي ابتكرت أول أبجدية مكونة من ٢٢ حرفًا:

- ☐ الرومانية.
- ☐ الفينيقية.
- ☐ اليونانية.
- ☐ المصرية.

٢) الفترة التاريخية (ق. م) لبداية تحوّل المناطق الساحلية في الشرق الأدنى القديم إلى منطقة تمدن وعمران:

- ☐ (الألف الثانية - الألف الأولى).
- ☐ (الألف الثالثة - الألف الثانية).
- ☐ (الألف الرابعة - الألف الثالثة).
- ☐ (الألف الخامسة - الألف الرابعة).

٤) المدينة التي ظهر فيها مفهوم المواطنة من خلال الحوار داخل المنتديات في القرن الخامس قبل الميلاد:

- ☐ أثينا.
- ☐ روما.
- ☐ الإسكندرية.
- ☐ بابل.

موقع عُمان التعليمية - oman-edu.com

٦) الخريطة الصحيحة الموضحة لبلدان الشرق الأدنى القديم:

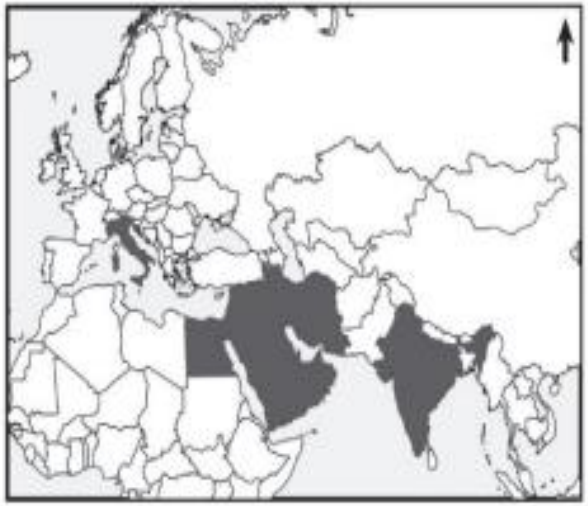

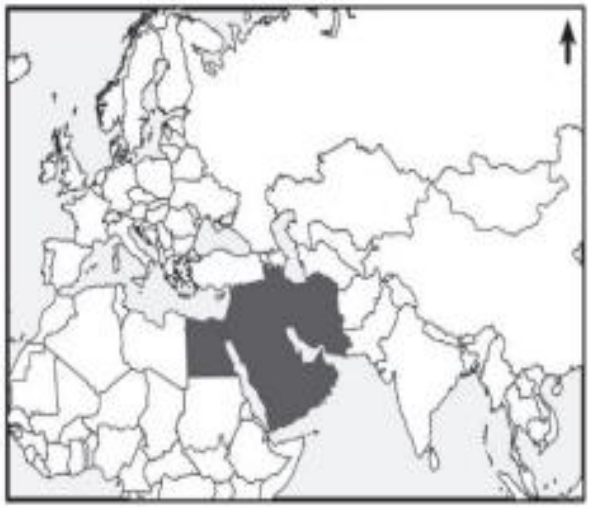

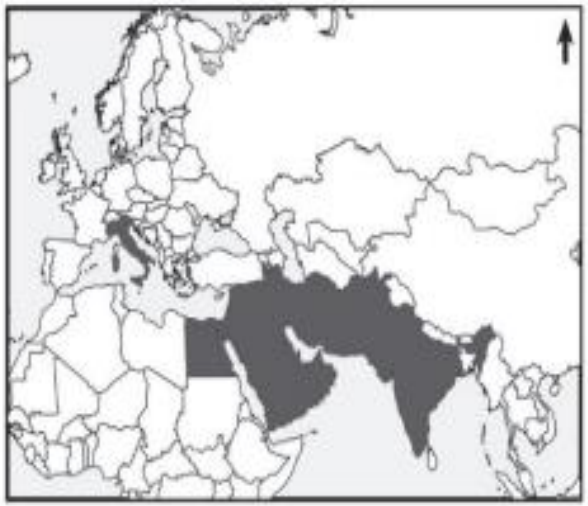

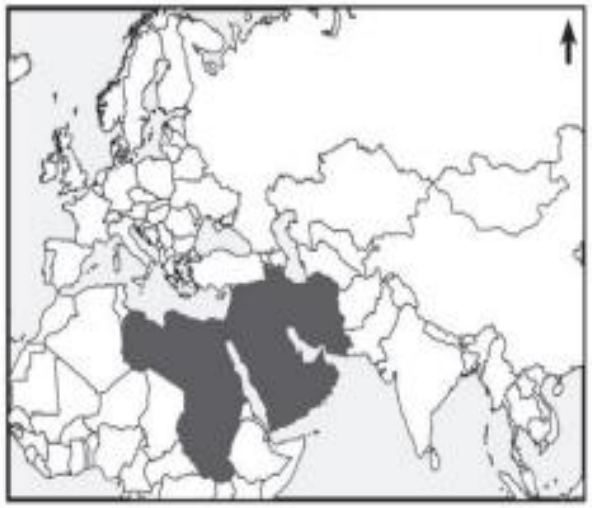

موقع عُمان التعليمية - oman-edu.com

أ. (١) وضّح تأثير الزمن على تطور النظام السياسي الروماني حتى مطلع القرن الخامس قبل الميلاد.

(٢) اعط نتيجة لانتقال البشر من حياة الترحال إلى حياة الاستقرار.

oman-edu.com - موقع عُمان التعليمية

ب. اقرأ النص الآتي ثم أجب عن الأسئلة التي تليه:

"يرى توينبي في نظريته أن قدرة المجتمع على مجابهة التحديات التي تواجهه والرد الإيجابي عليها يمثلان المحرك الأساسي في نشوء الحضارة وتطورها".

(١) ما اسم هذه النظرية ؟

(٢) أعط مثالًا على الصعوبات التي واجهها العمانيون قديمًا لظروف بيئتهم وكيفية استجابتهم لها الأمر الذي ساهم في تطور حضارتهم.

oman-edu.com موقع عُمان التعليمية -

٢١)

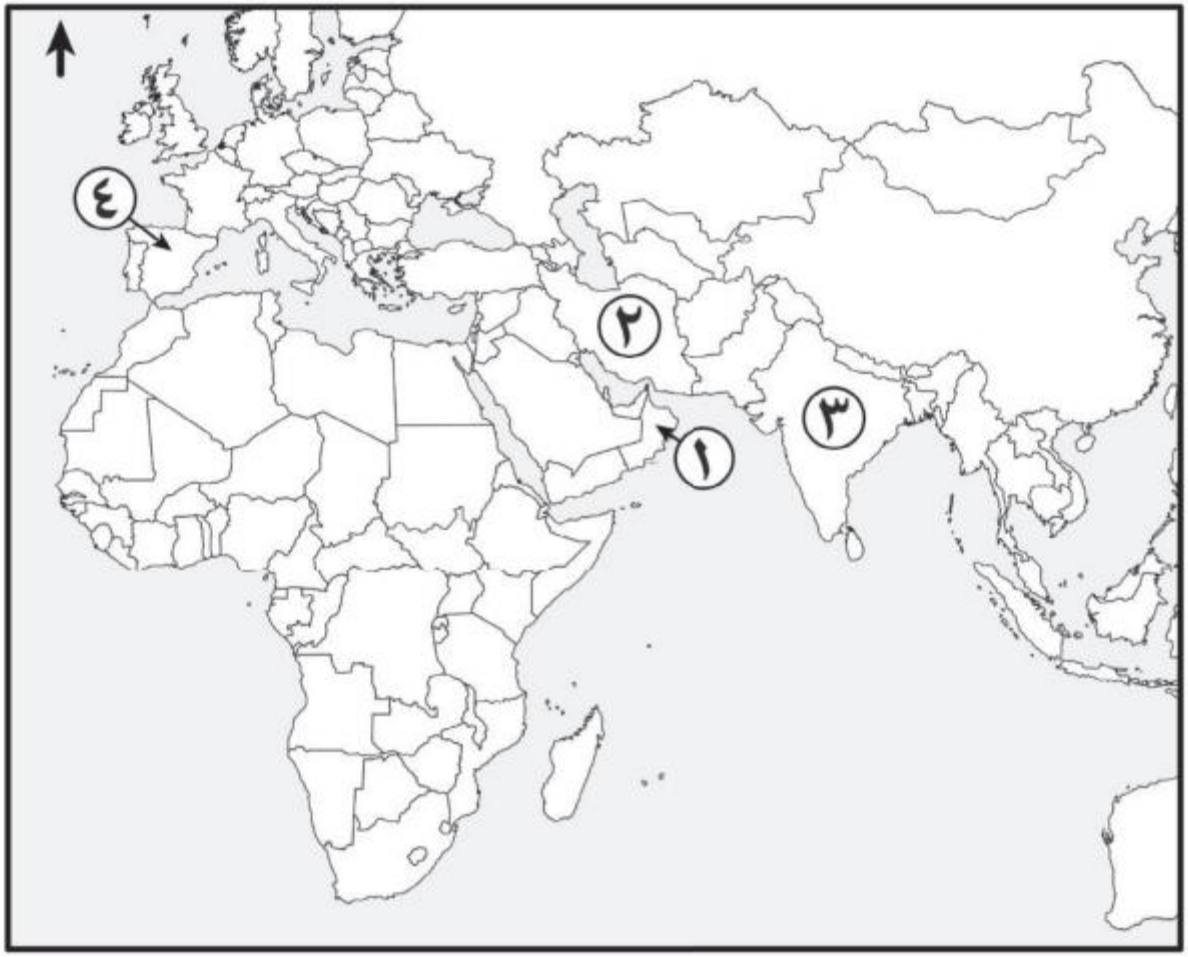

أ. ادرس الخريطة التي أمامك ثم أجب عن الأسئلة التي تليها:

(١) ارسم مسار الرحلة البحرية التي قام بها الفينيقيون في القرن ٦ ق.م موضحًا نقطة الانطلاق والنهاية.

(٢) الرقم الذي يشير إلى حضارة مجان (_____)

موقع عُمان التعليمية - oman-edu.com

ب. قال ابن خلدون "الإنسان مدني بطبعه" حلّل العبارة في ضوء ما درسته عن تطور الحضارة.

_____

_____

_____

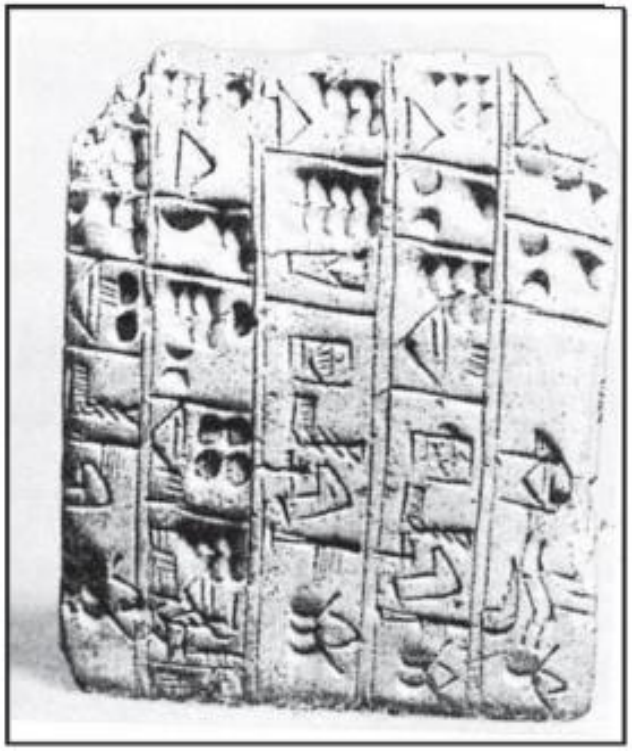

ب. انظر إلى الصورة المقابلة، ثم أجب عن الأسئلة الآتية:

(١) سمِّ الكتابة الظاهرة في الصورة.

_____

_____

(٢) اذكر اسم الحضارة التي ابتكرت هذه الكتابة.

_____

_____

موقع عُمان التعليمية - oman-edu.com

٢)

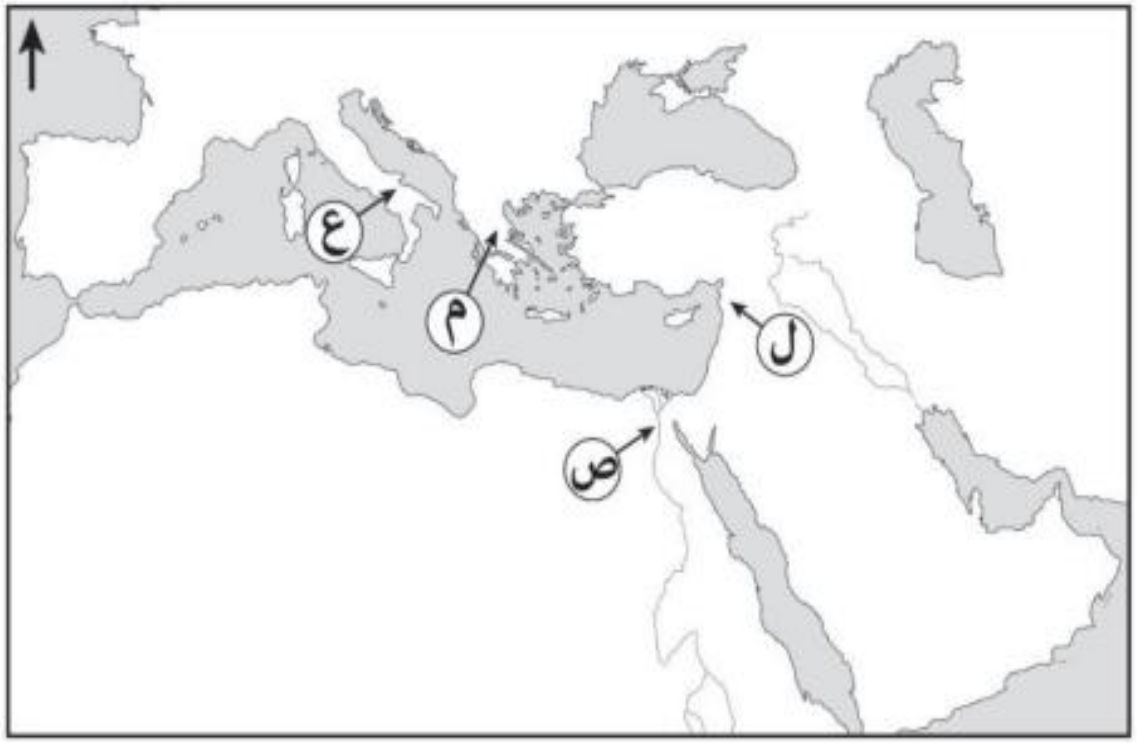

الرمز الذي يشير إلى المدينة التي شهدت بدايات ظهور مفهوم المواطنة:

- ص
- ل
- م
- ع